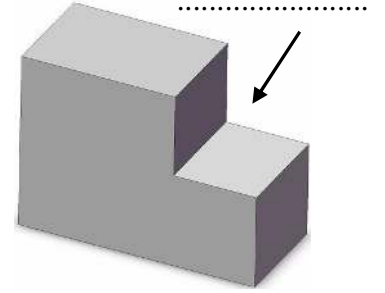
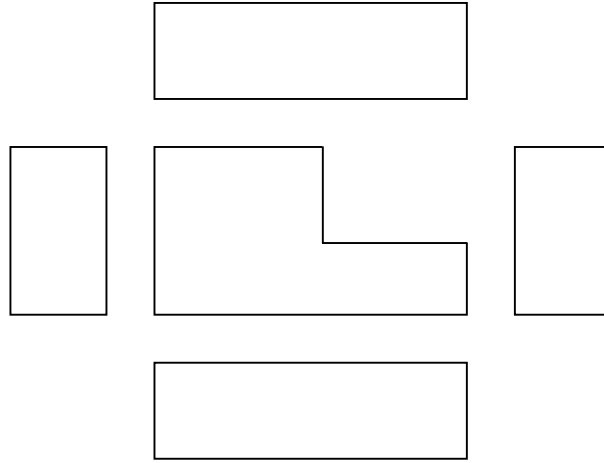
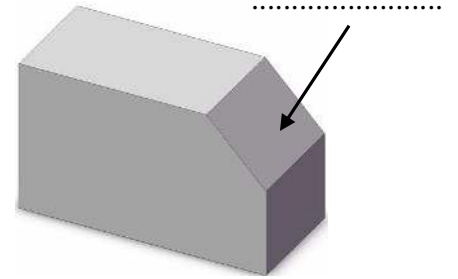
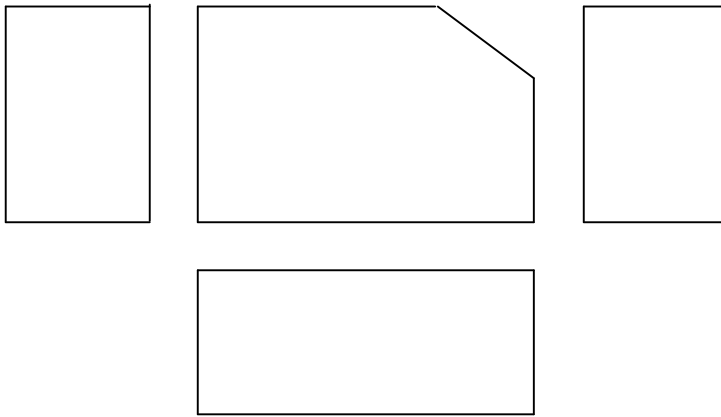


النشاط 1 :

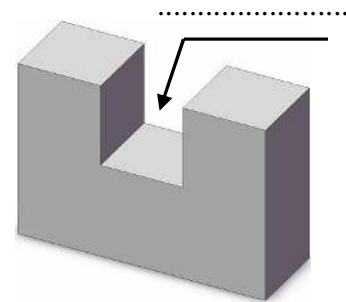
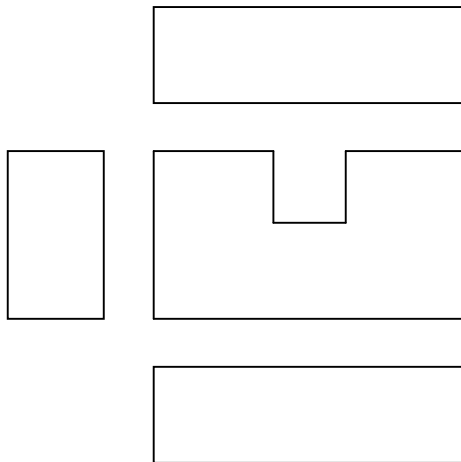
أكمل رسم المسقط اليميني و اليساري والسفلي و العلوي .

**النشاط 2 :**

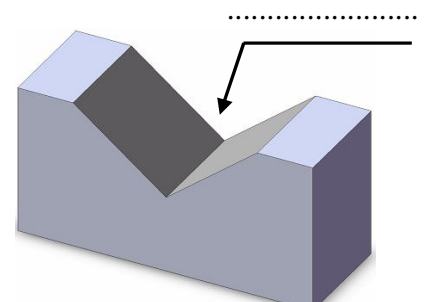
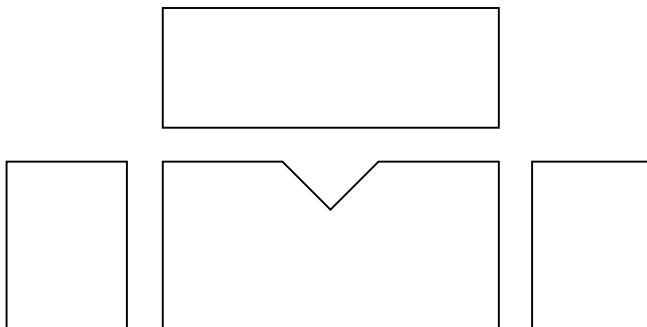
أكمل رسم المسقط اليميني و اليساري و العلوي .

**النشاط 3 :**

أكمل رسم المسقط اليميني والسفلي و العلوي.


**النشاط 4 :**

أكمل رسم المسقط اليميني و اليساري والسفلي و العلوي.



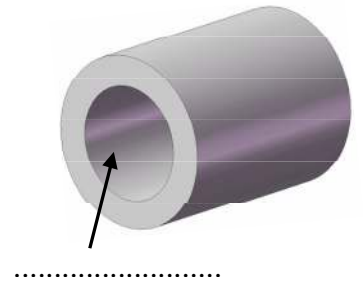

النشاط 5 :

أكمل رسم المسقط الأمامي و اليميني و العلوي.



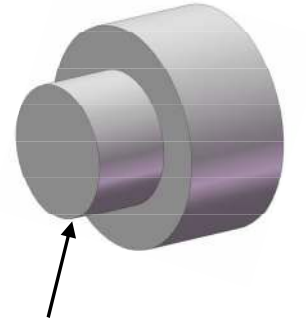
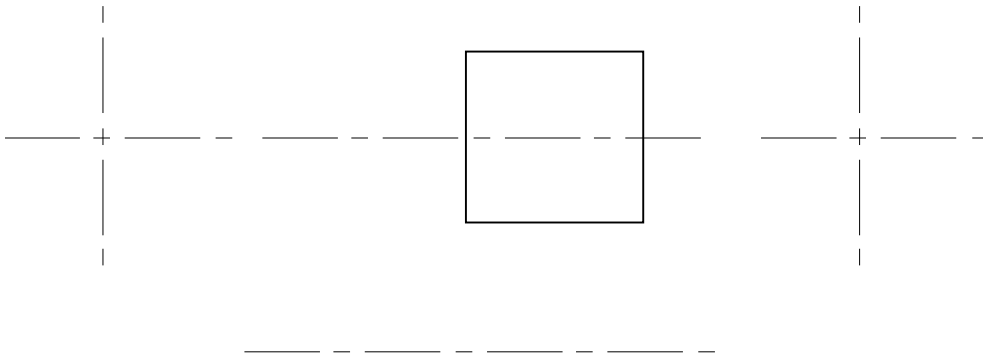
النشاط 6 :

أكمل رسم المسقط الأمامي و اليميني و العلوي.



النشاط 7 :

أكمل رسم المسقط الأمامي و اليميني و اليساري و العلوي.



النشاط 8 :

أكمل رسم المسقط الأمامي و اليميني و العلوي.

