الأعداد من 1 إلى 5

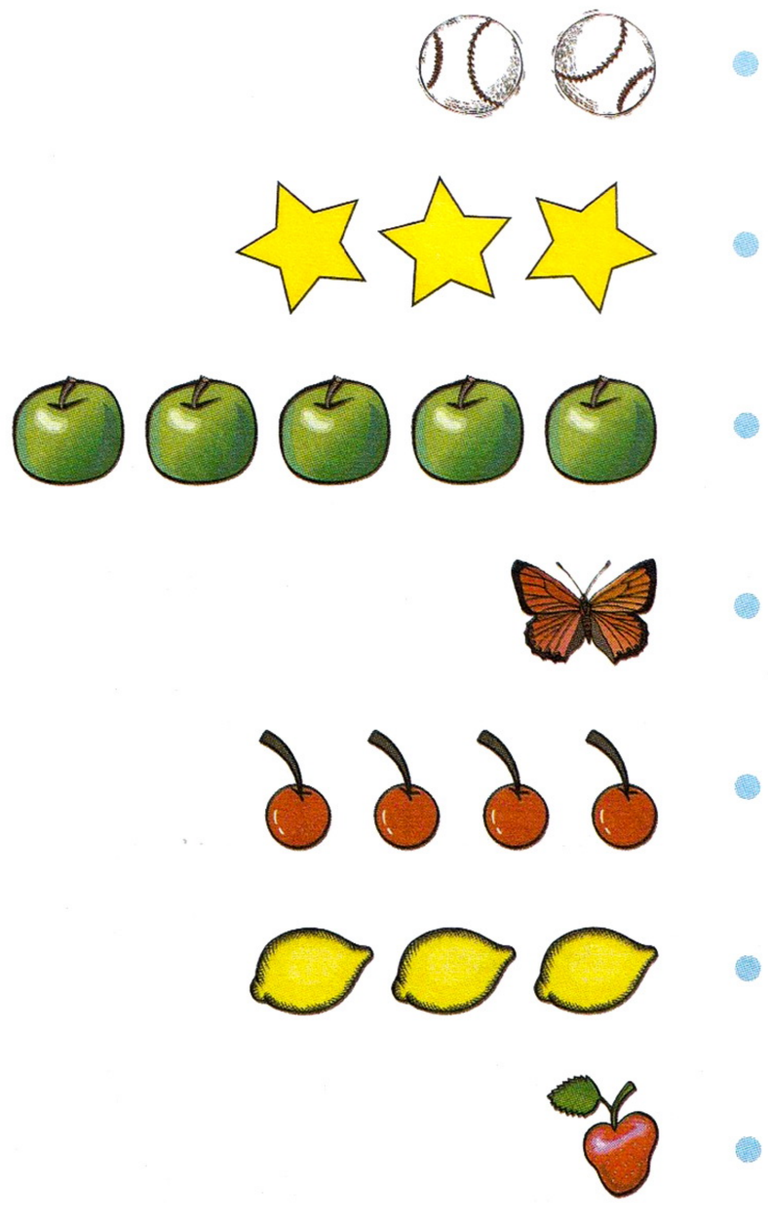

1/ صِلْ كُلَّ رَقْمٍ بِما يُناسِبُهُ مِنْ رَسْمٍ:

1

2

3

4

5

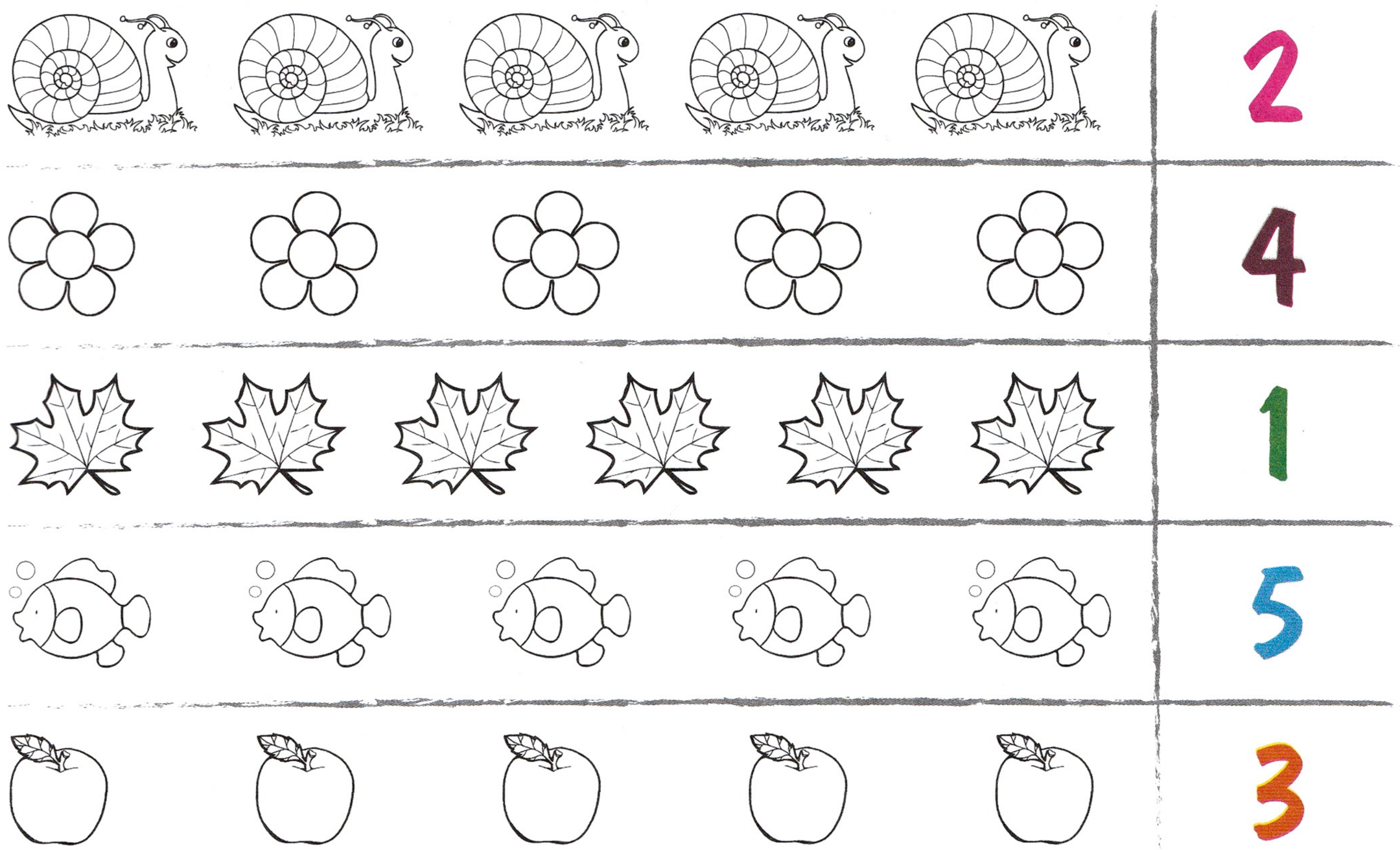

2/ لَوِّنْ بِقَدْرِ الرَّقْمِ الْمَكْتوب:

3/ لَوِّن الْقُرَيْصاتِ أسْفَلَ كُلِّ قُـبَّعَة بِقَدْرِ الْأَهِلَّةِ الْـمَرْسومَةِ:

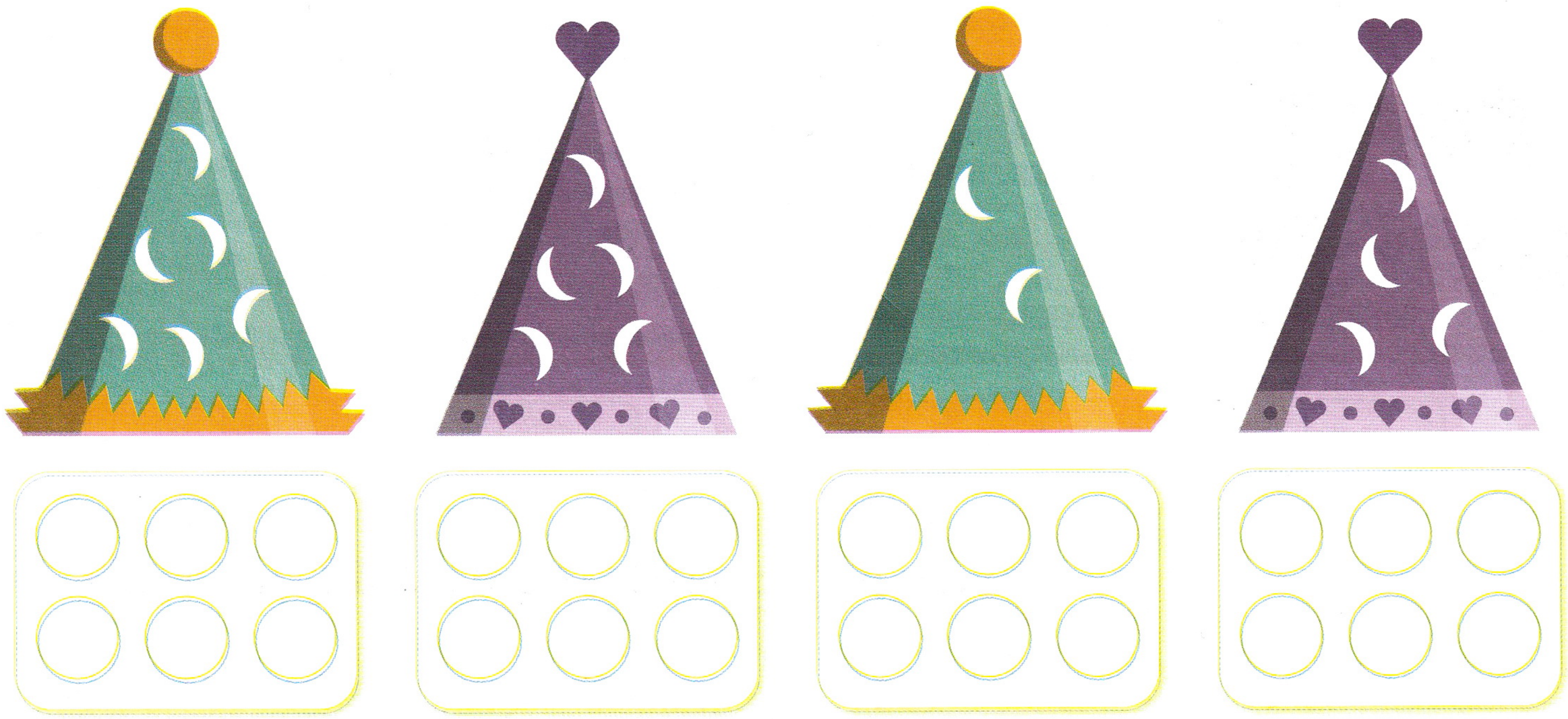

4/ لاَحِظْ ثُمَّ ارْسُمْ قُرَيْصاتٍ بِقَدْرِ الْأَصابِعِ واكْتُب الرَّقْمَ:

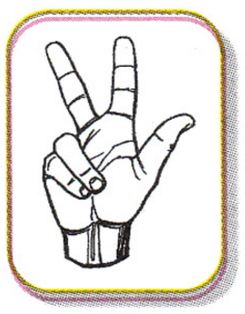

ثلاثة

3

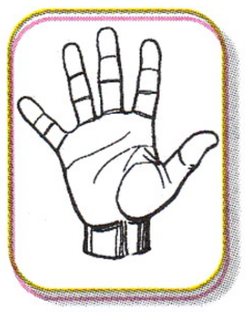

خمسة

5

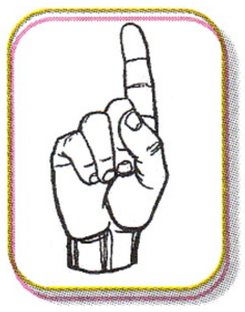

واحد

1

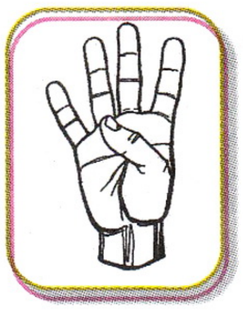

أربعة

4

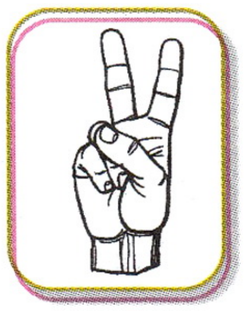

اثنان

2

5/ أُكْتُبْ عَدَدَ الشُّموعِ تَـحْتَ كُلِّ كَعْكَةٍ:

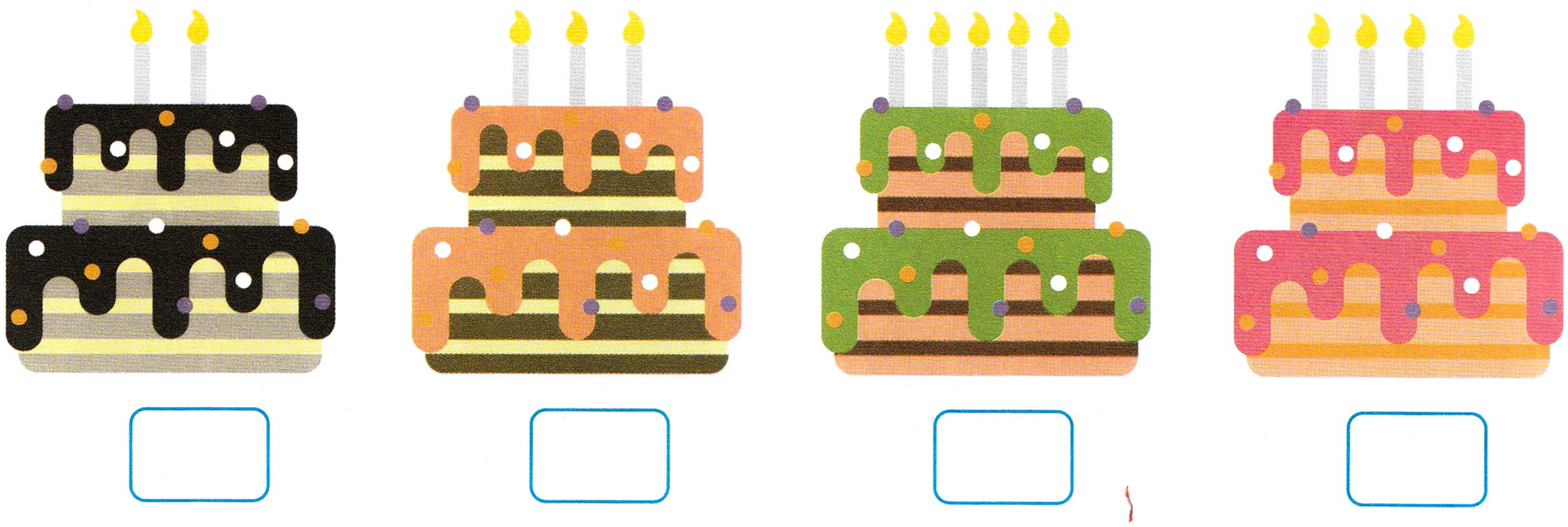

6/ أكْمِلِ الرَّسْمَ وَلَوِّنْهُ ثُمَّ اكْتُب عَدَدَ التُّفّاحاتِ في كُلِّ شَجَرَةٍ:

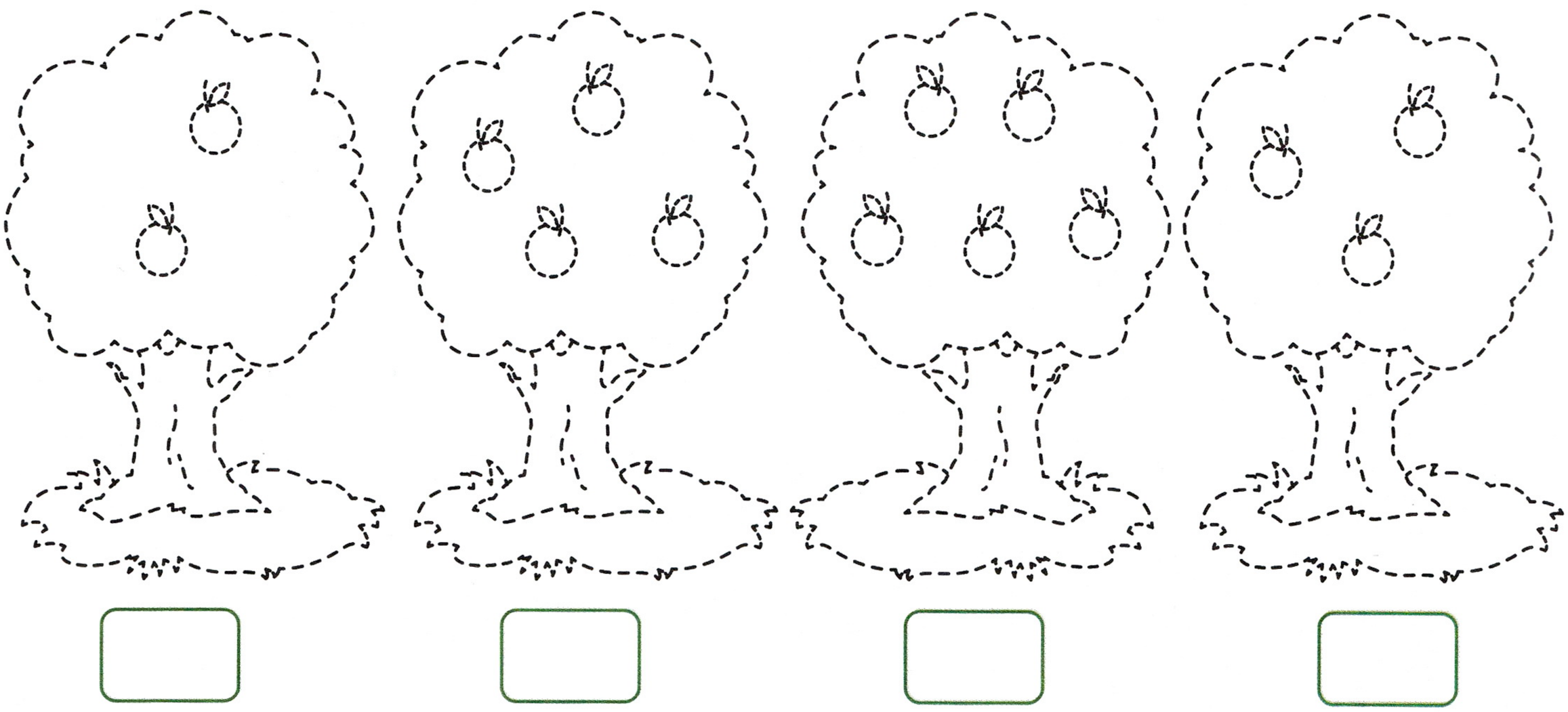

7/ لوِّن سُلَحْفاة واحِدَة و ثَلاثَ سَمَكاتٍ و خَمْسَ حَلَزوناتٍ:

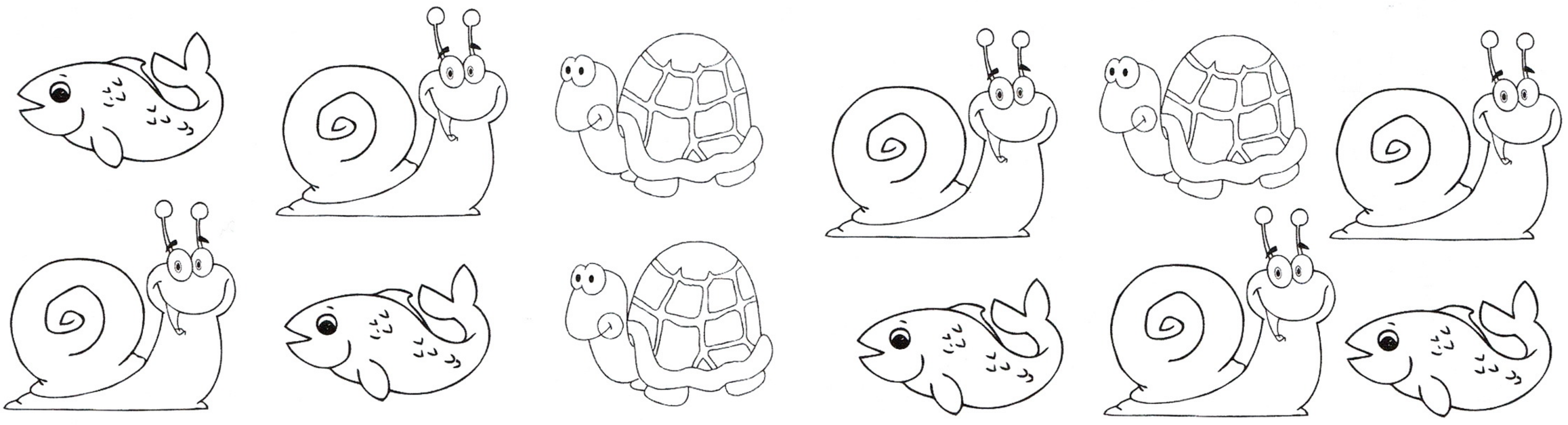

الأعداد من 1 إلى 9

1/ اِرْبِط كُلَّ مَجْمُوعَةٍ بِالْعَدَدِ الْمُناسِبِ:

5 7 9 3 8

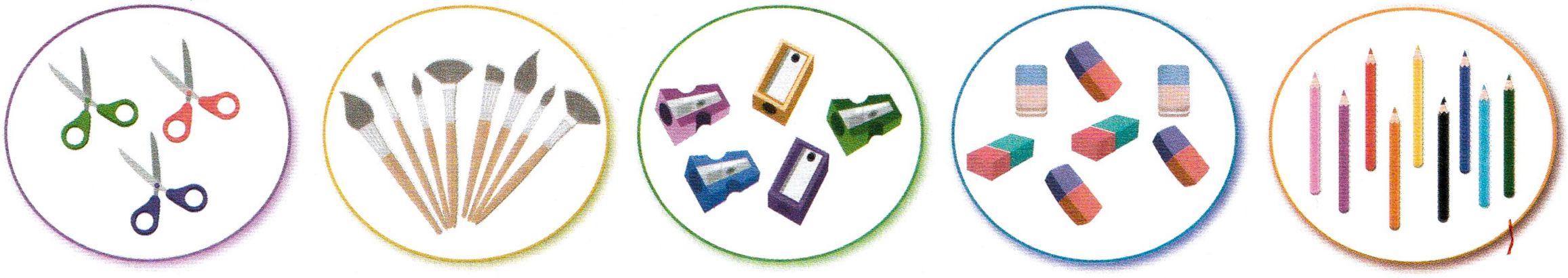

2/ لَوِّن الأَشْكالَ بِقَدْرِ الْعَدَدِ الْـمَكْتوبِ:

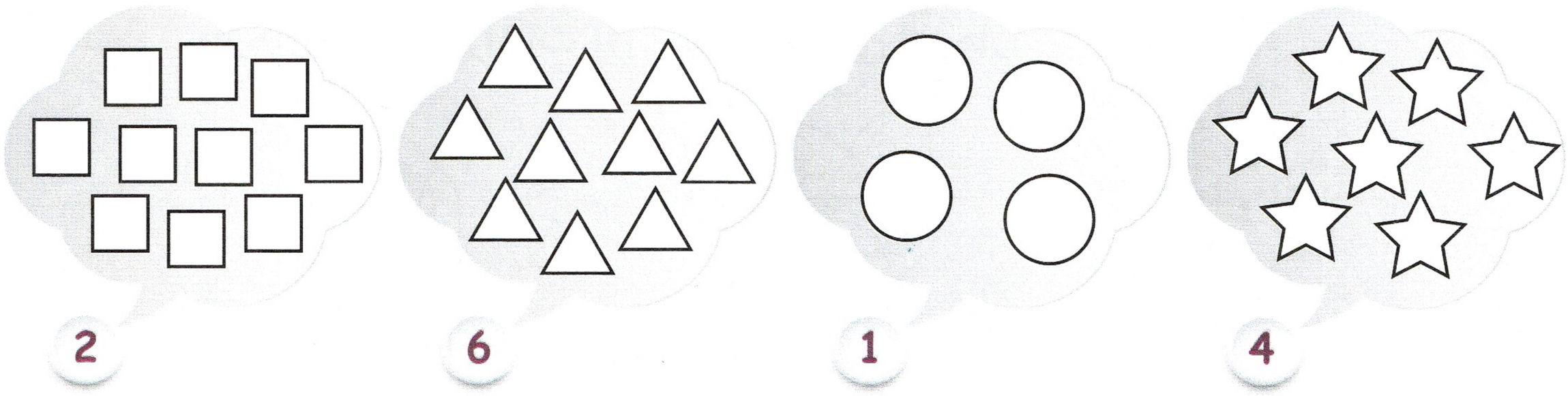

3/ أُشْطُبِ الْفَواكِهَ الزّائِدَة في كُلِّ مجْمُوعَةٍ:

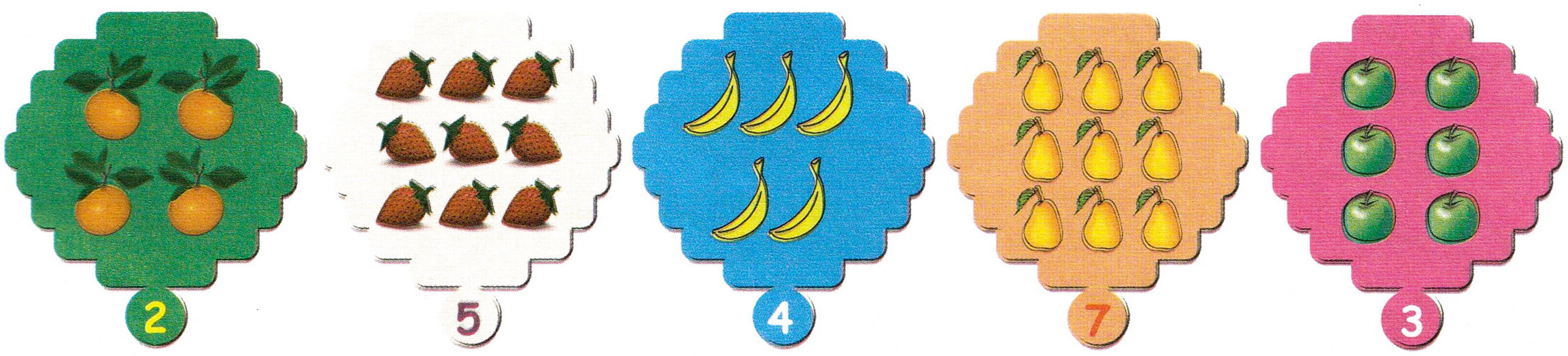

4/ أُشْطُبِ الزّائِدَ أو ارْسُمِ النّاقِصَ:

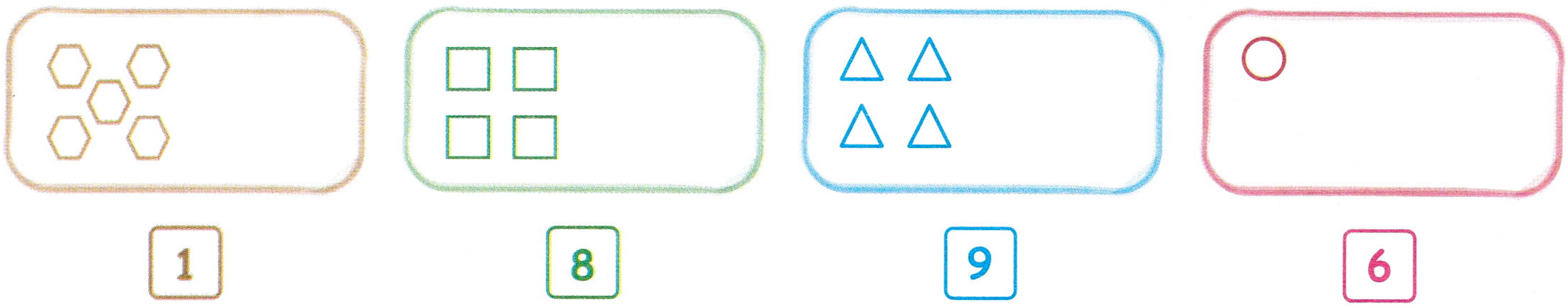

5/ أُرْسُمِ الْقُرَيْصاتِ النّاقِصَة في كُلِّ مَجْمُوعَةٍ:

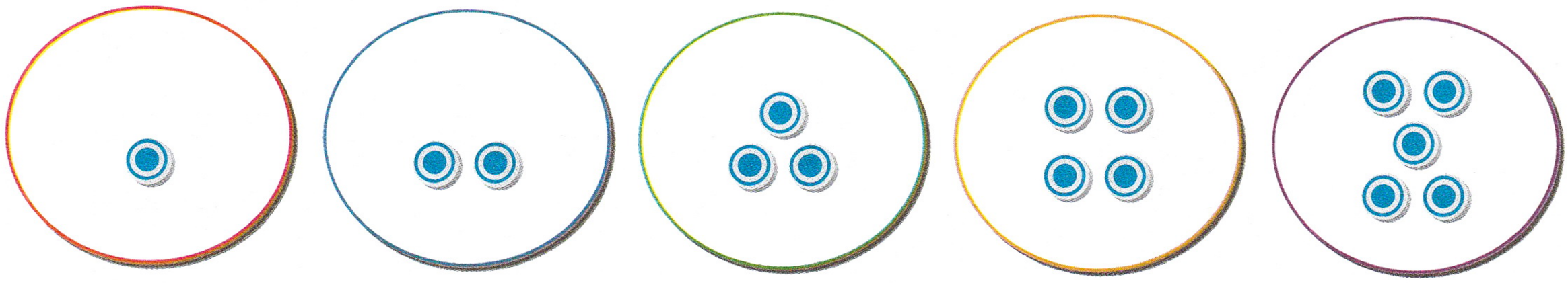

2 | 3 | 7 | 5 | 9

6/ أَحِطْ حَيَواناتٍ بِقَدْرِ الْعَدَدِ الْمَكْتوبِ:

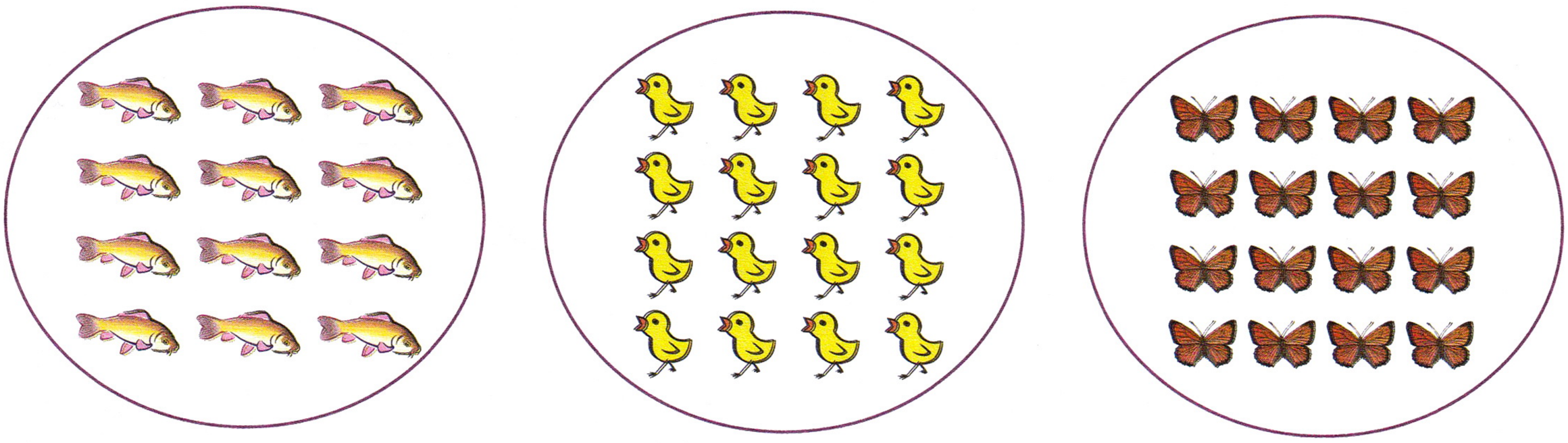

8 | 9 | 6

7/ أُكْتُبْ عَدَدَ الْأَشْياءِ أَسْفَلَ كُلِّ مَجْموعَةٍ:

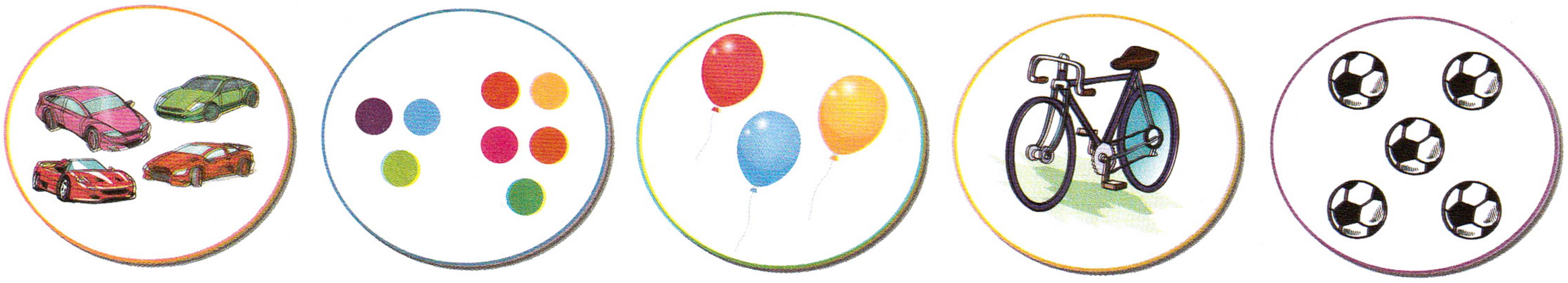

. . . . .

8/ أَكْمِلْ كِتابَةَ الْأَرْقامِ على عَرَباتِ الْقِطارِ:

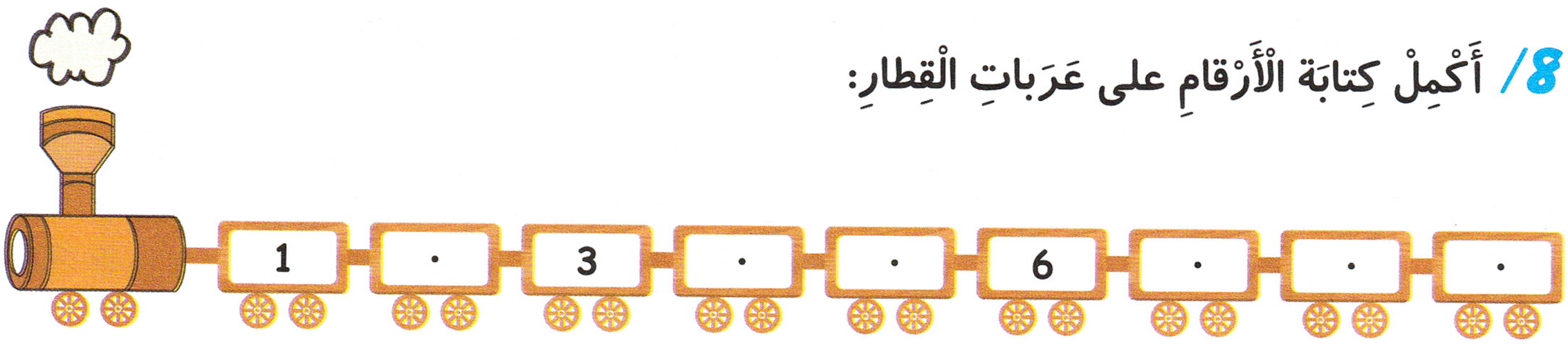

العدد 0

1/ أُشْطُبْ 5 أَشْياءٍ في كُلِّ مَجْموعَةٍ، ثُمَّ اكْتُبْ عَدَدَ الْأَشْياءِ الْباقِيَةِ في كُلِّ بِطاقَةٍ:

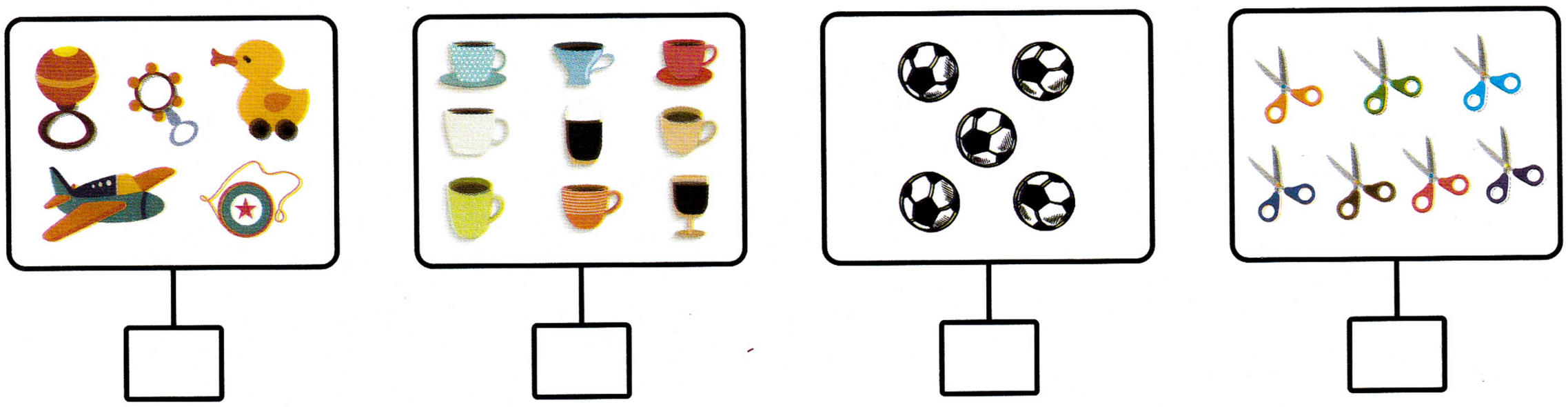

2/ أُرْسُمْ قُرَيْصاتٍ بِقَدْرِ الْعَدَدِ الْمَكْتوبِ في الْبِطاقاتِ:

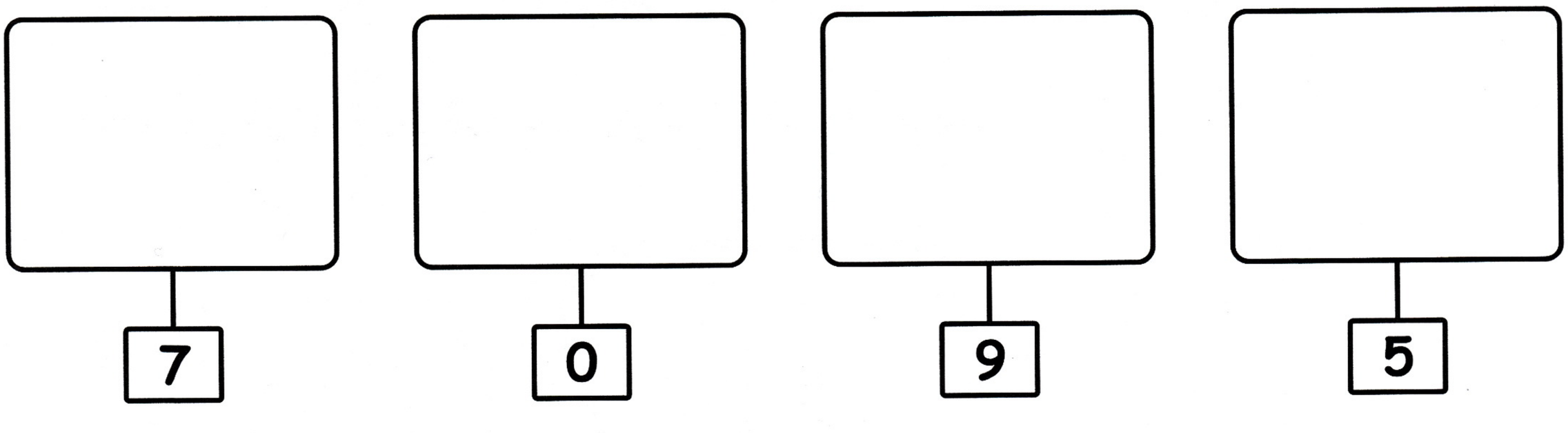

3/ أُحْسُبْ عَدَدَ الْأَلْعابِ ثُمّ اكْتُبْهُ في الْجَدْوَلِ:

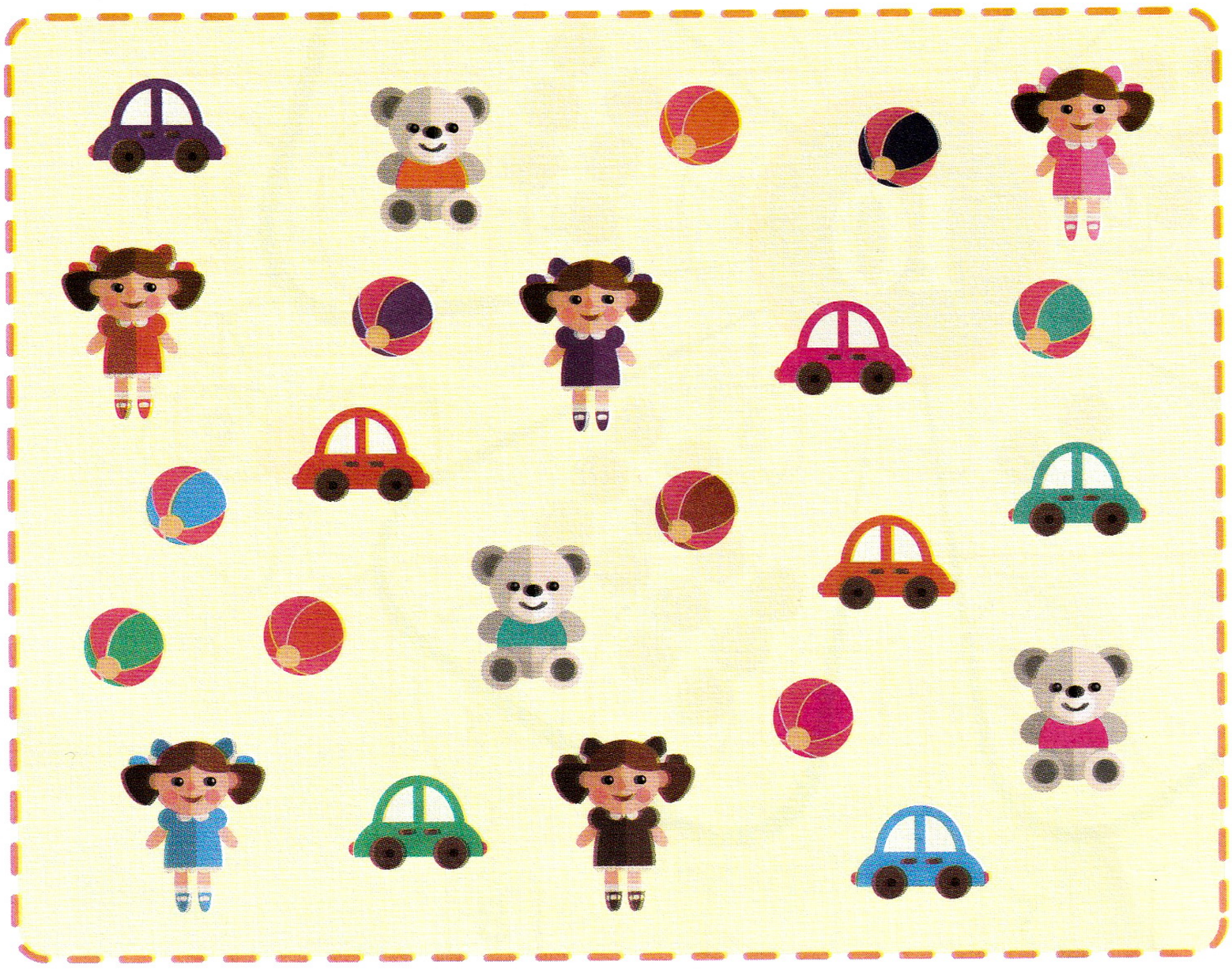

الْعَدَدُ	الْأَلْعَابُ
	دُمى
	دِبَبَةٌ
	سَيَّاراتٌ
	كُراتٌ
	طائِراتٌ

العدد 10

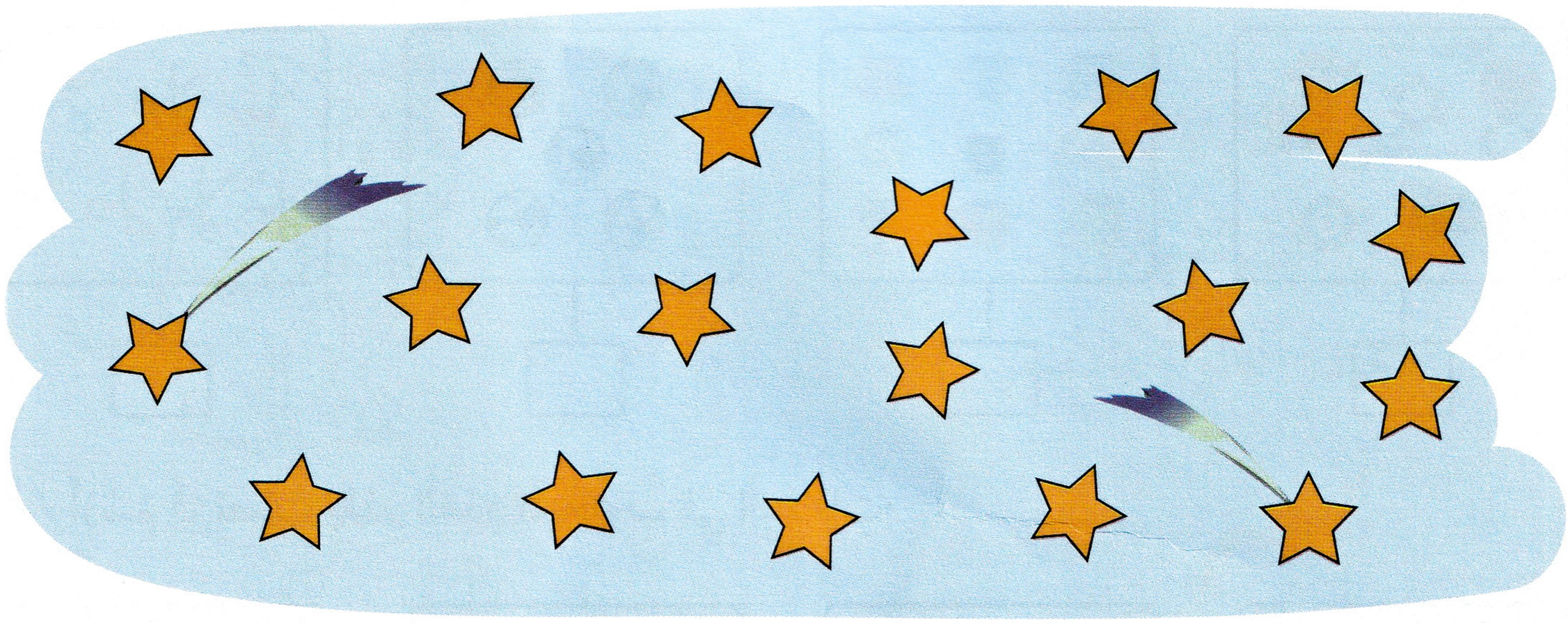

1/ أَحِطْ 10 نُجومٍ:

2/ اِجْعَلْ في كُلِّ بِتِلَّةٍ 10 قُرَيْصاتٍ (اُرْسُمِ النّاقِصَ أَو اشْطُبِ الزّائِدَ):

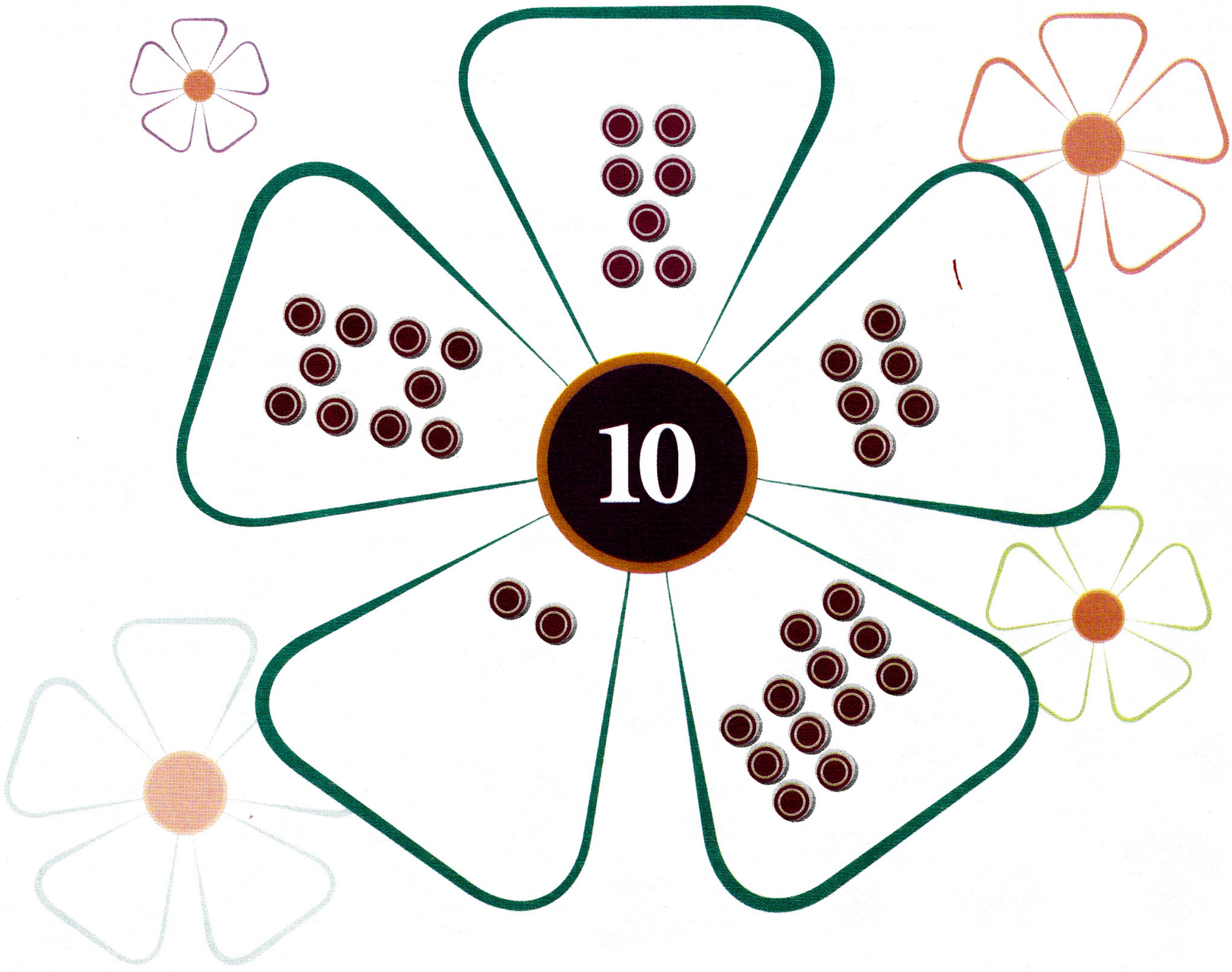

3/ عَبِّرْ عَنْ عَدَدِ الْأَشْياءِ في كُلِّ بِطاقَةٍ بِكِتابَةٍ جَمْعِيَّةٍ:

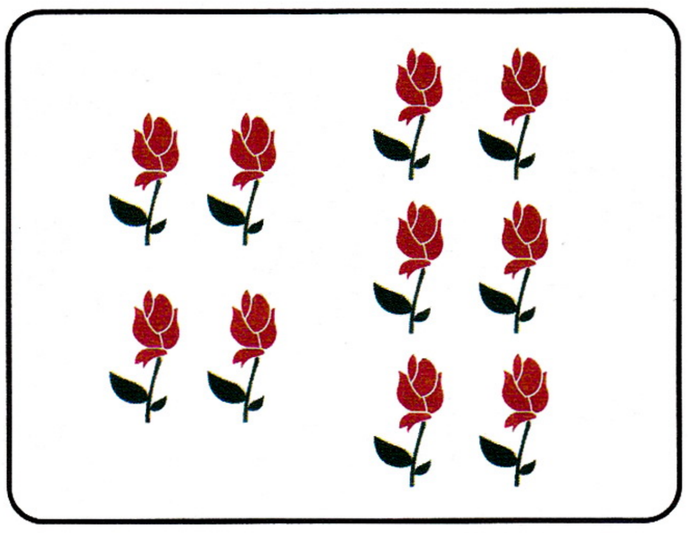

. + . = 10

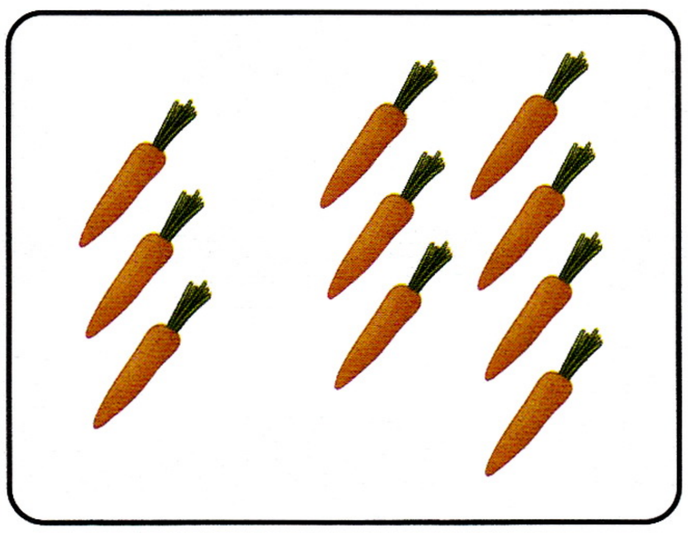

. + . = 10

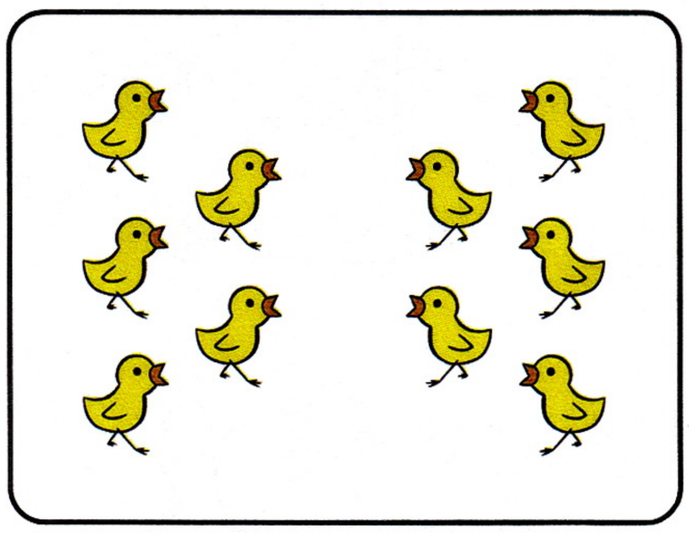

. + . = 10

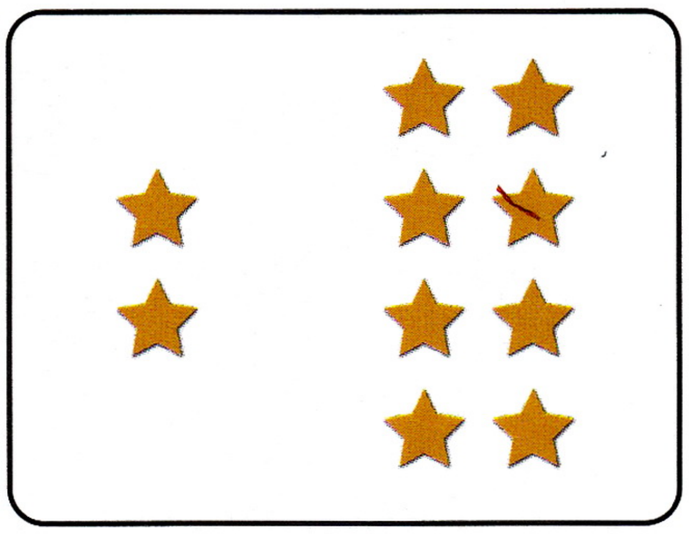

. + . = .

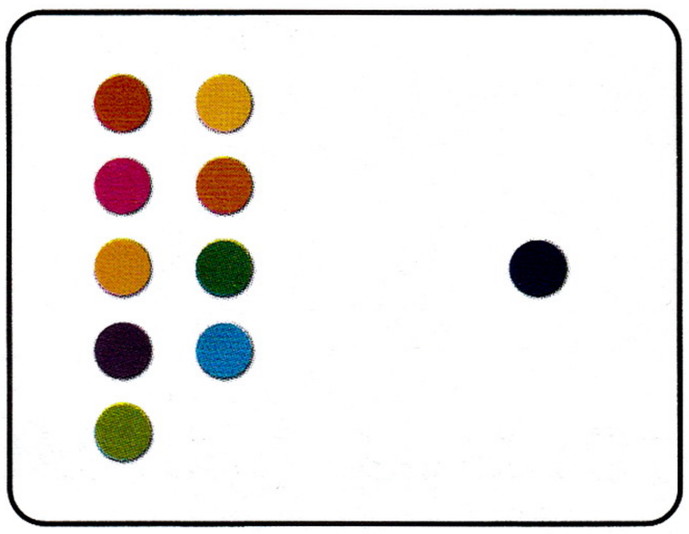

. + . = .

4/ أَكْمِلِ النّاقِصَ حتّى يَصيرَ في كُلِّ بِطاقَةٍ الْعَدَدُ 10:

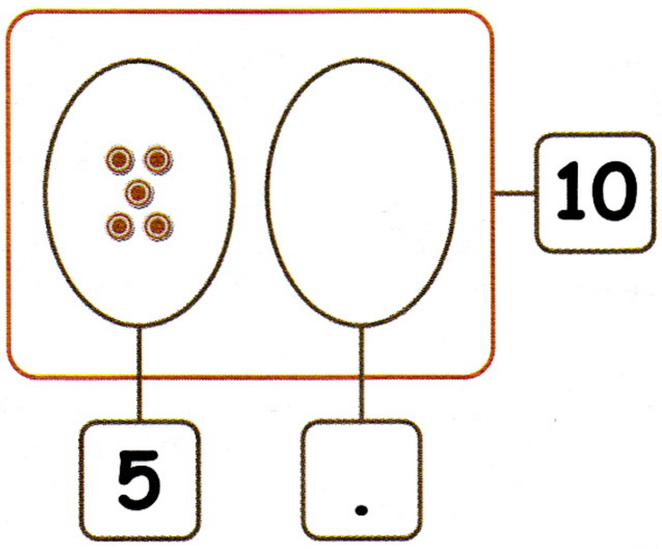

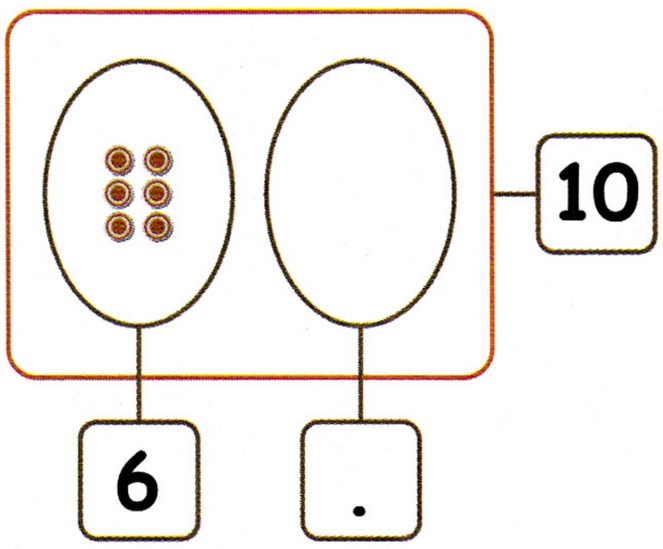

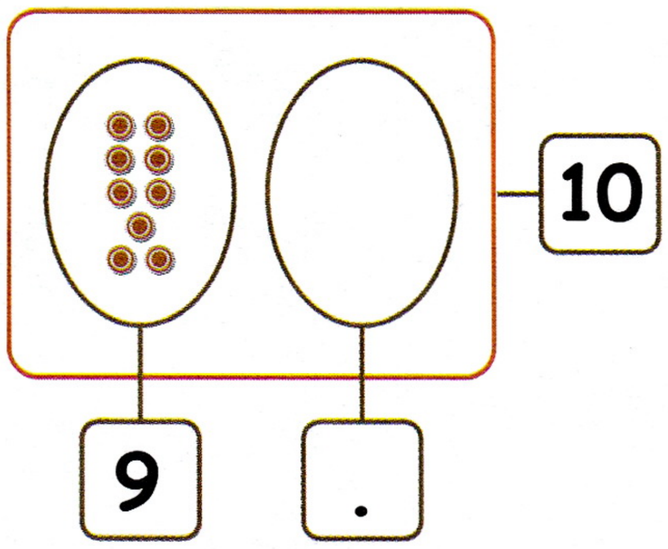

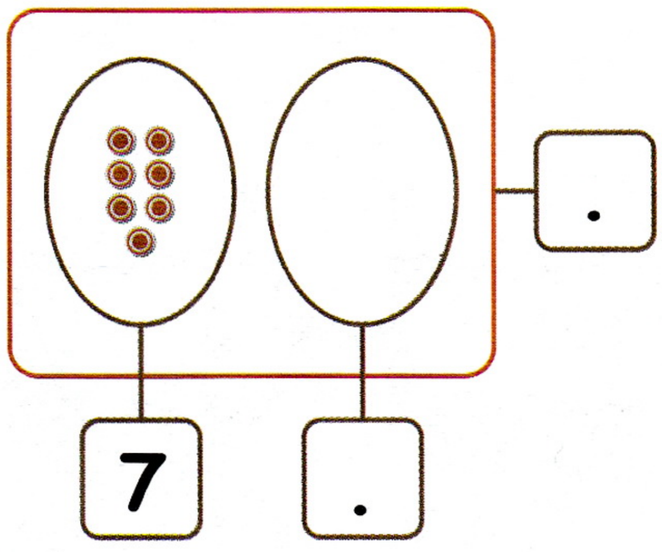

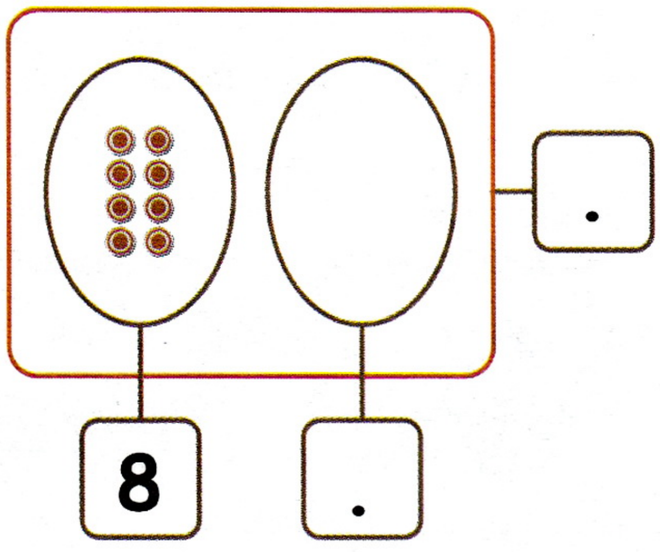

5/ لَوِّنِ الْمَجْموعَ 10:

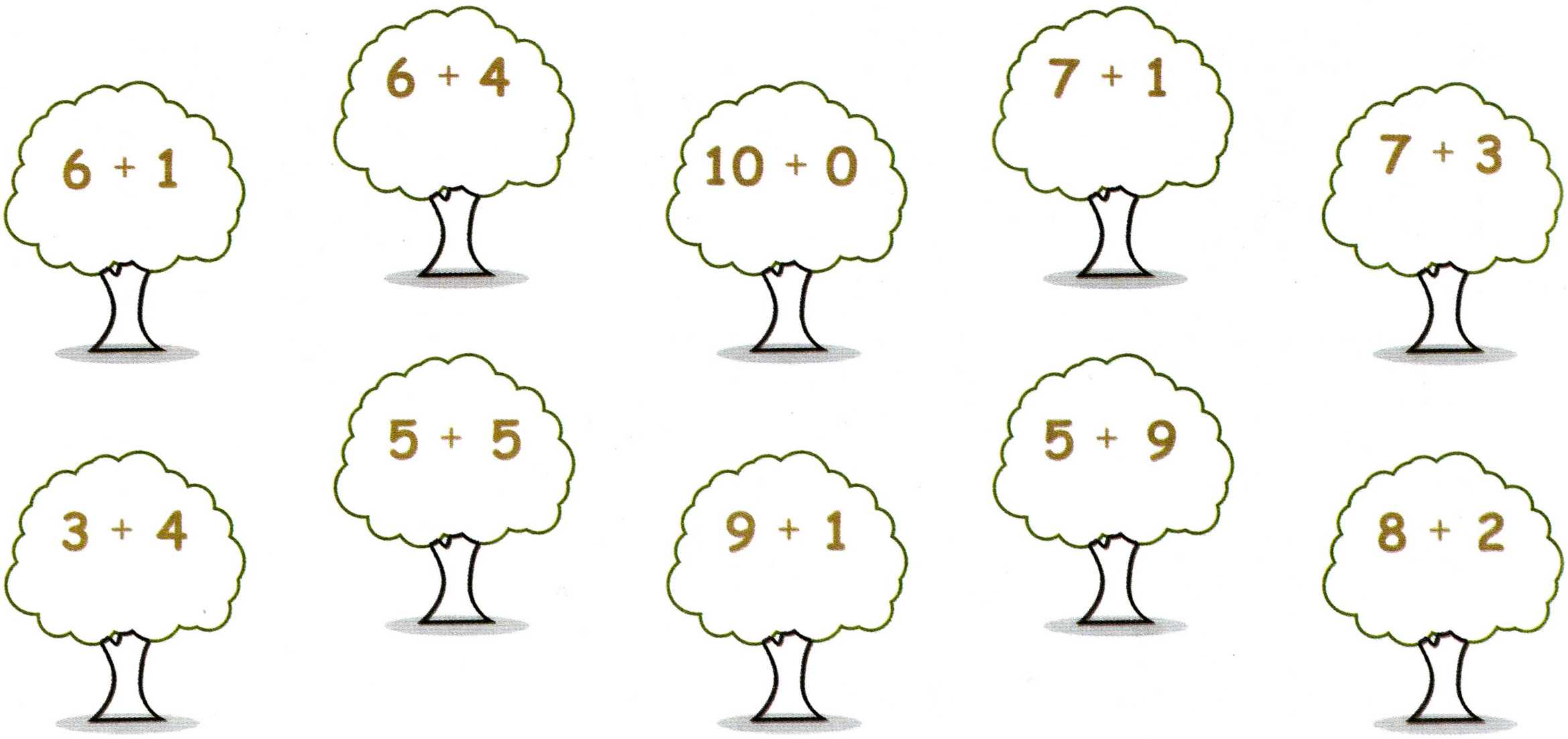

6/ اِرْبِطْ كُلَّ بِطاقَتَيْنِ يَكُونُ مَجْموعُهُمَا 10:

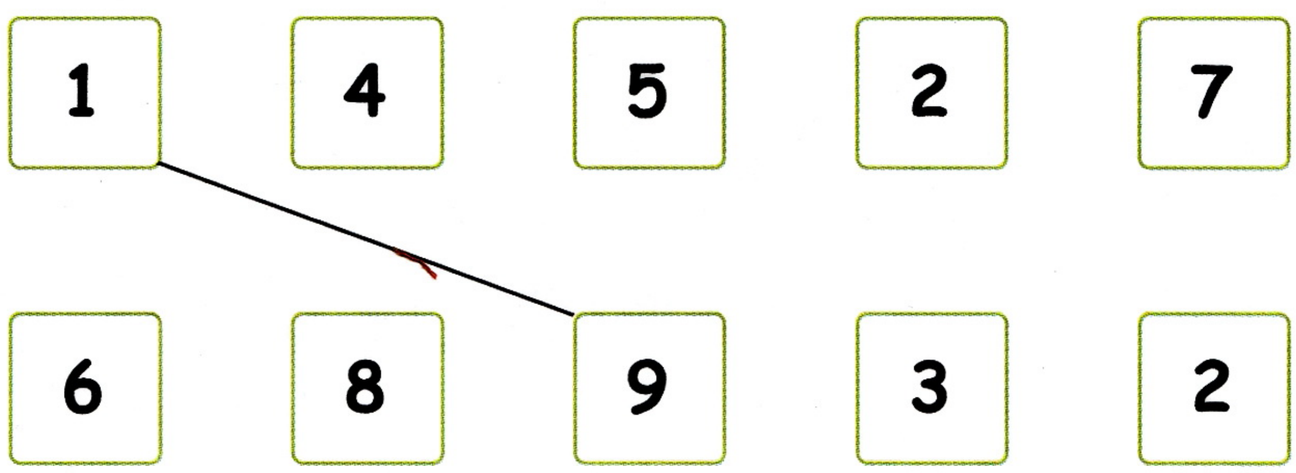

1 + 9 = 10

9 + ___ = ___

7/ أَكْمِلْ لِلْحُصولِ على الْمَجْموعِ 10:

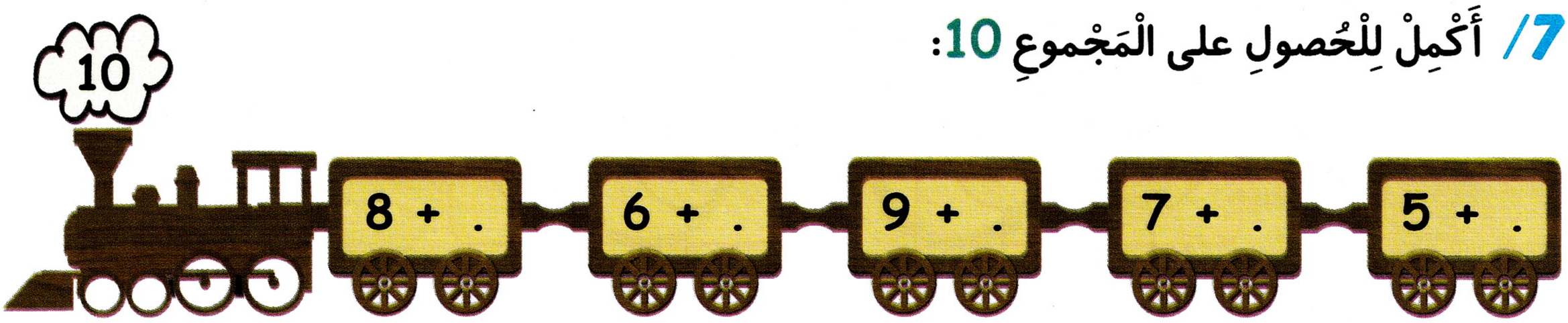

8/ ضَعْ كُلَّ 10 أشْياءٍ في مَجْموعَةٍ:

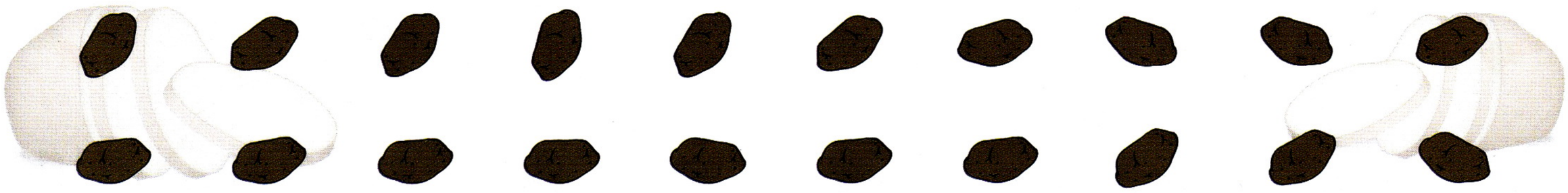

أَكْمِلْ: شَكَّلْتُ ..... مَجْموعاتٍ مِنْ 10 حبّات بطاطِس، إذًا يُوجَدُ 20 حَبَّةَ بَطاطِس.

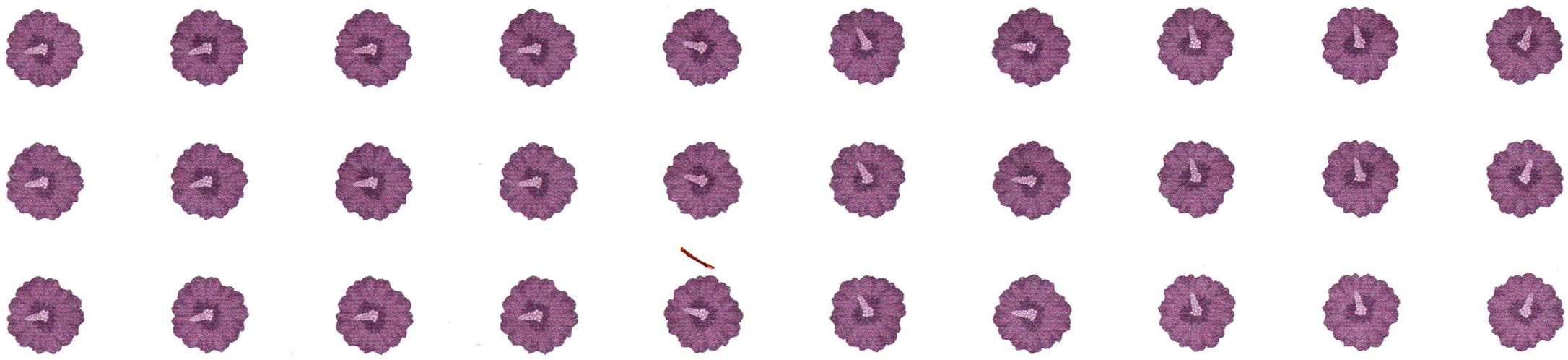

أَكْمِلْ: شَكَّلْتُ ..... مَجْمُوعاتٍ مِنْ 10 زهْراتٍ، إذًا يوجدُ ..... زَهْرَةً.

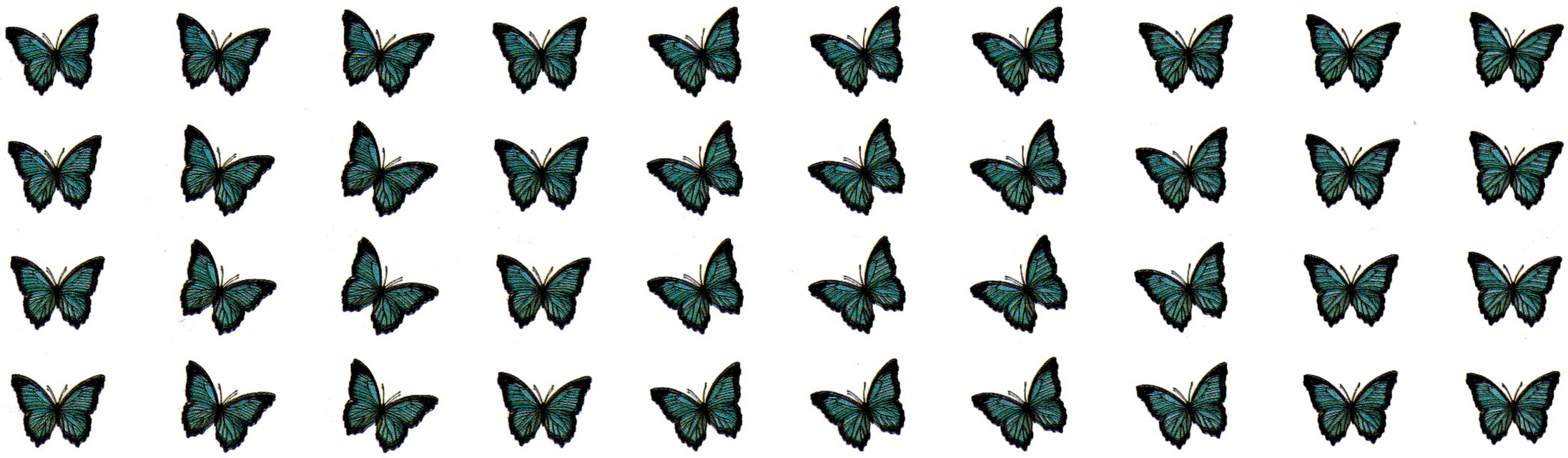

أَكْمِلْ: شَكَّلْتُ ..... مَجْموعاتٍ مِنْ 10 فراشاتٍ، إذًا يُوجَدُ ..... فَراشَةً.

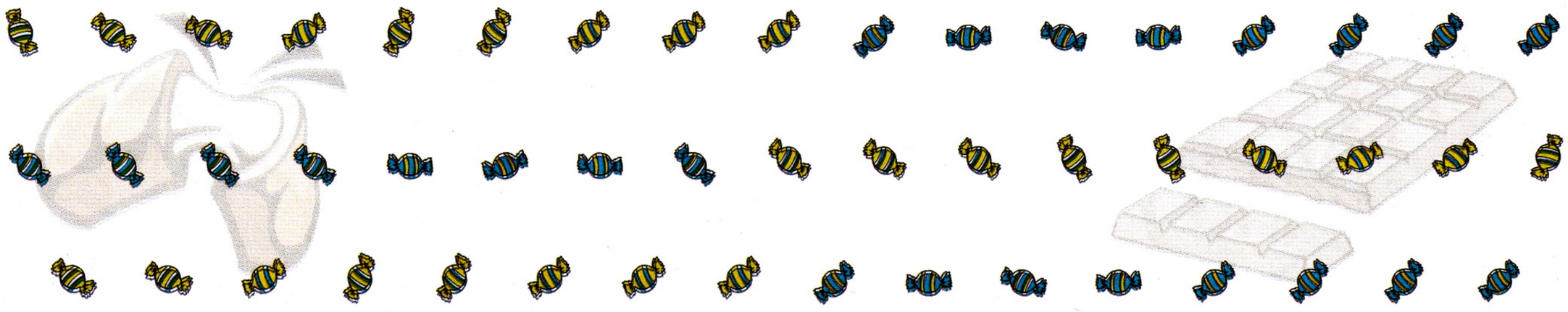

أَكْمِلْ: شَكَّلْتُ ..... مَجْموعاتٍ مِنْ 10 حَبّاتِ حَلْوى، إذًا يُوجَدُ ..... حَبَّةَ حَلْوى.

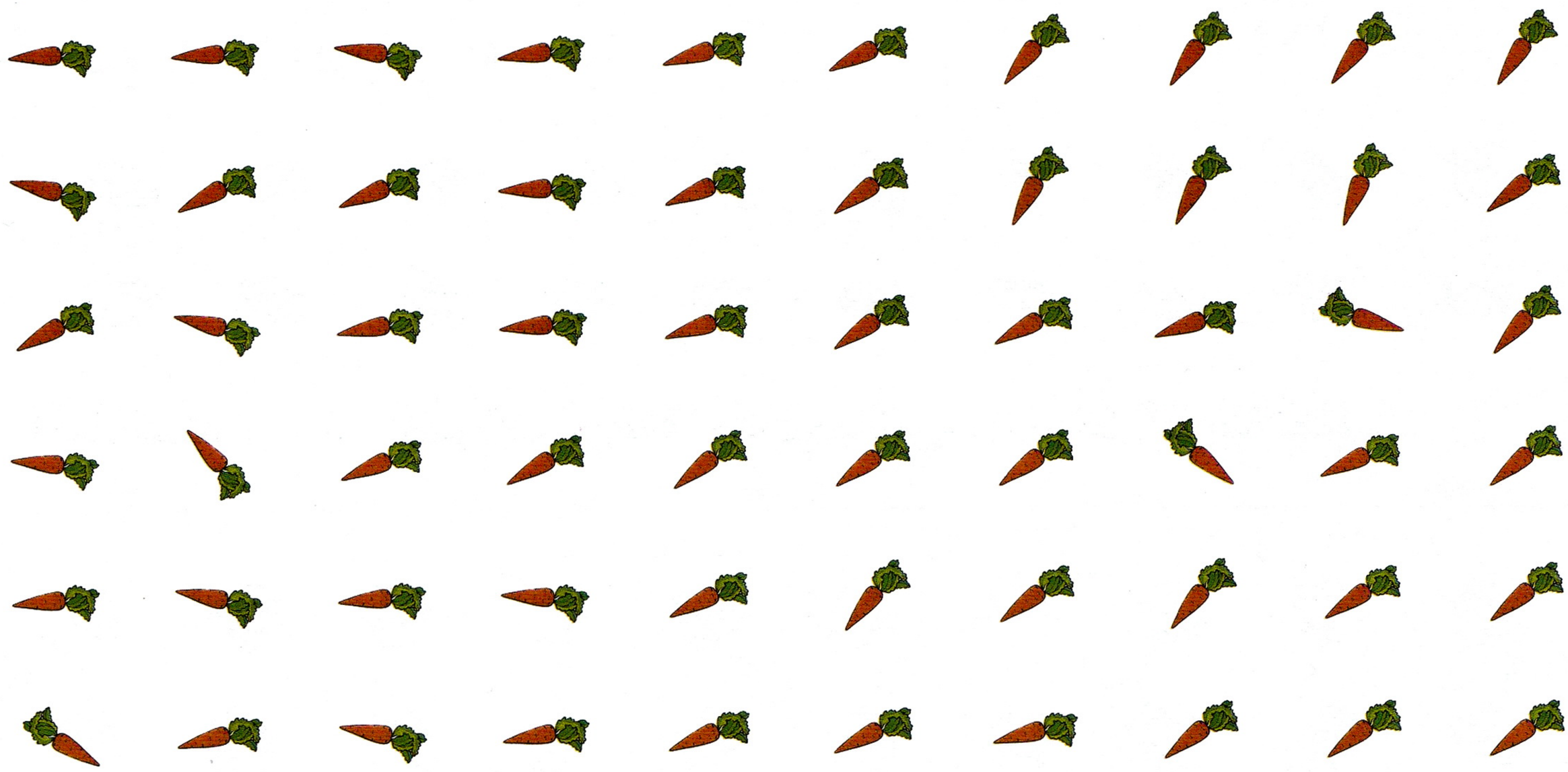

أَكْمِلْ: شَكَّلْتُ ..... مَجْموعاتٍ مِنْ **10** جَزَراتٍ، إذًا يُوجَدُ ..... حَبَّةَ جَزَر.

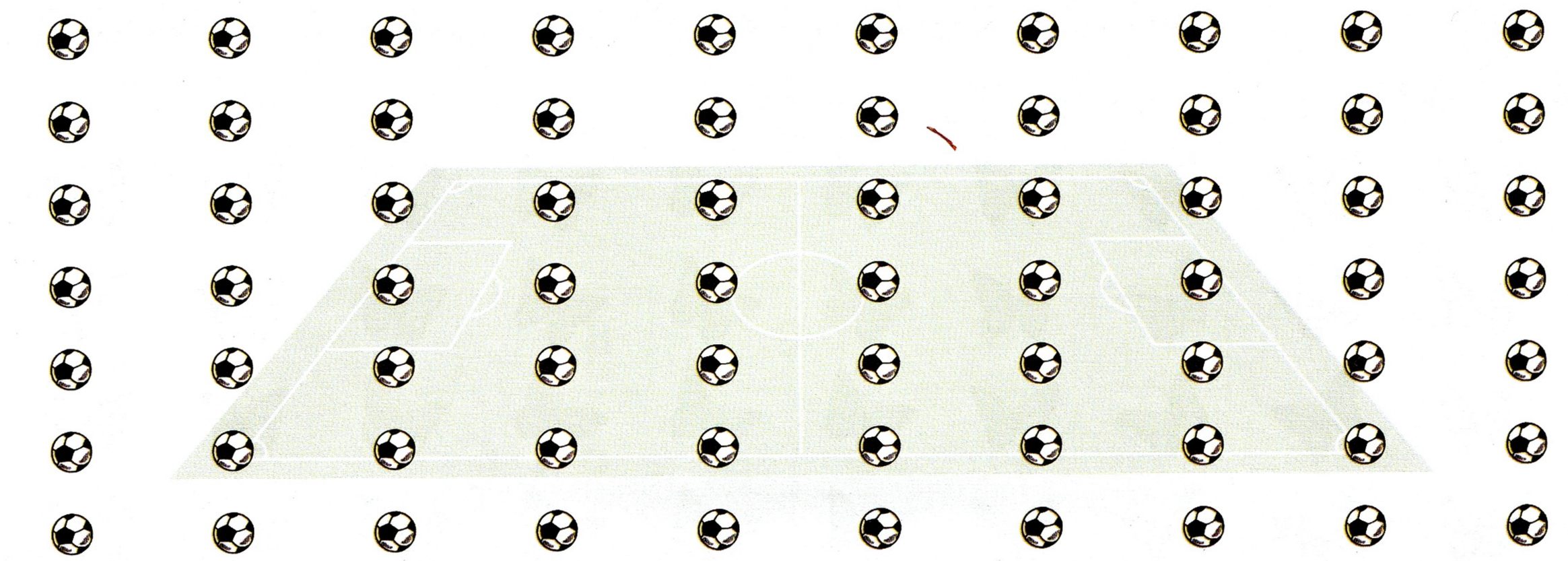

أَكْمِلْ: شَكَّلْتُ ..... مَجْموعاتٍ مِنْ **10** كُراتٍ، إذًا يُوجَدُ ..... كُرَةً.

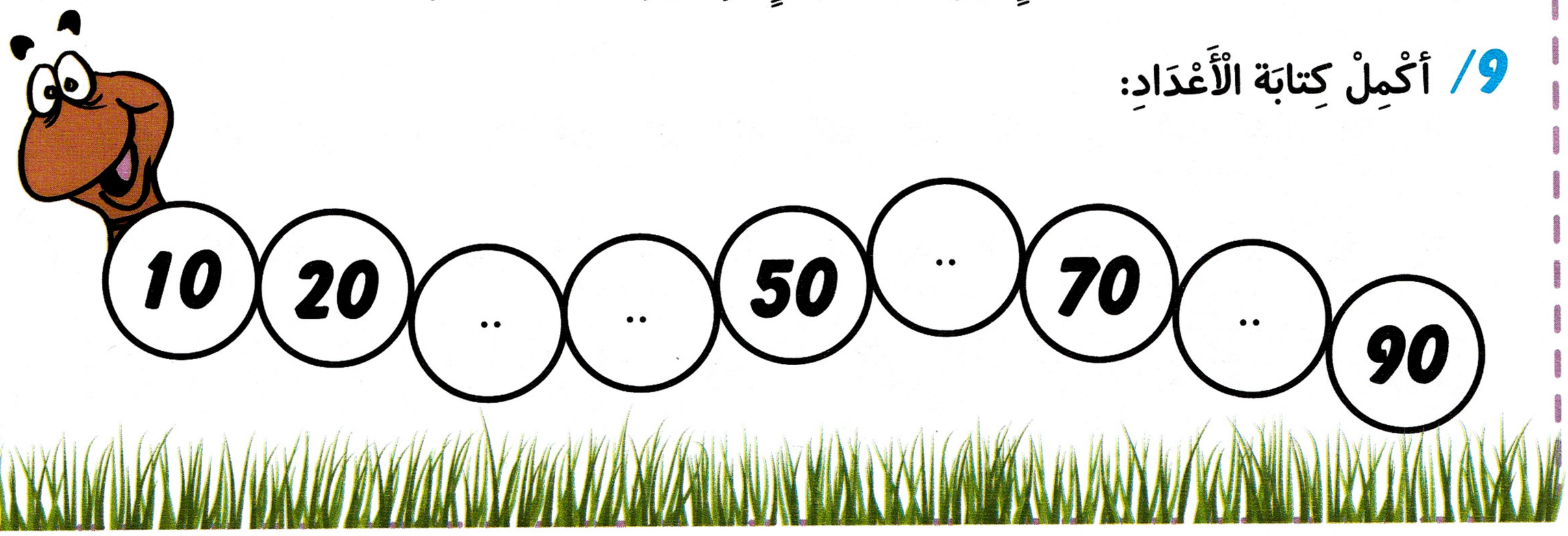

9/ أكْمِلْ كِتابَةَ الْأَعْدَادِ:

أصغر - أكبر

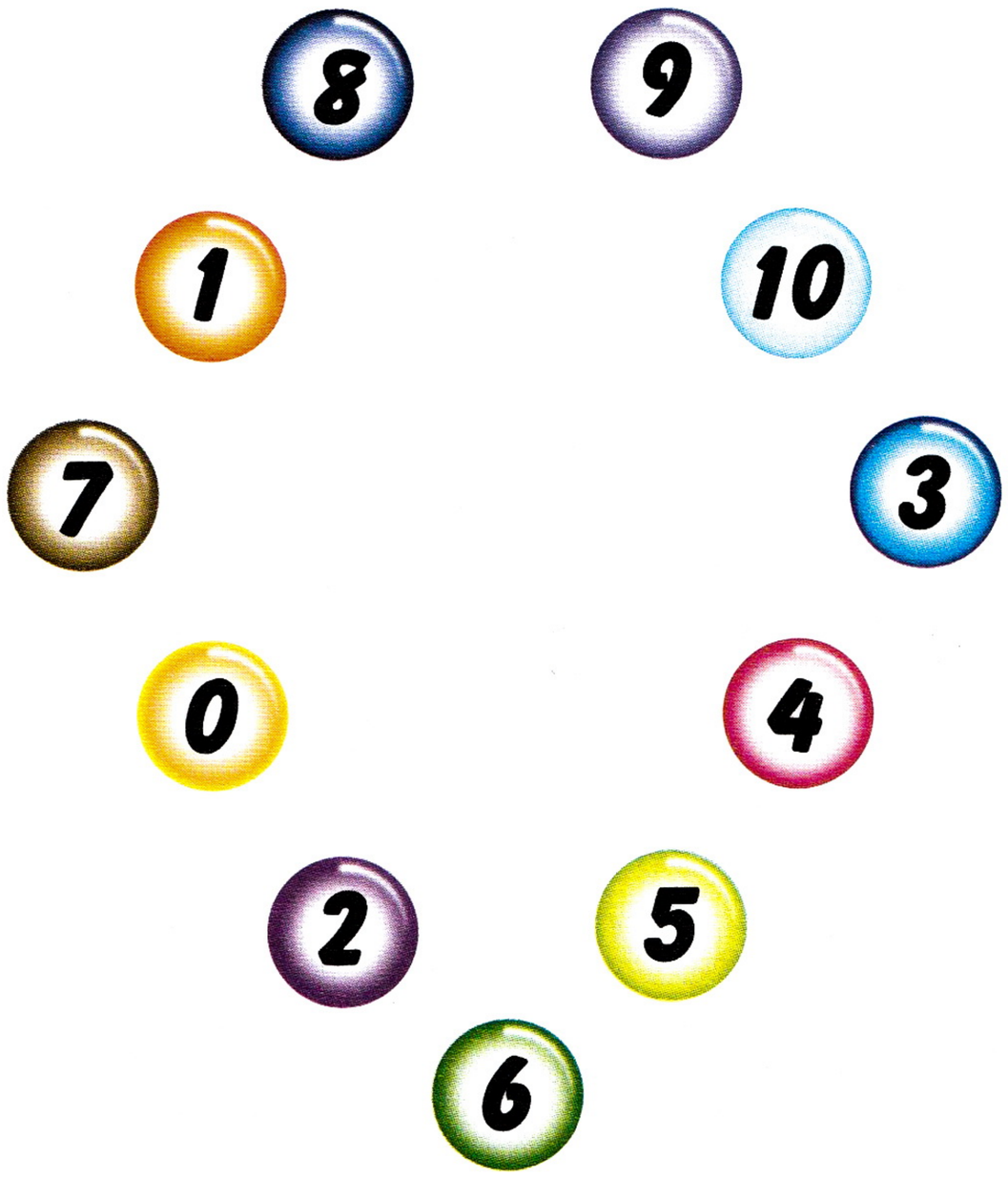

1/ اِرْبِطْ كُلَّ عَدَدٍ بِكِتابَتِهِ:

ثَلاثَةٌ

واحِدٌ

خَمْسَةٌ

صِفْرٌ

اِثْنانِ

سَبْعَةٌ

سِتَّةٌ

عَشَرَةٌ

أرْبَعَةٌ

ثَمانِيَةٌ

تِسْعَةٌ

2/ لاَحِظْ ثُمَّ أَكْمِلِ النَّاقِصَ:

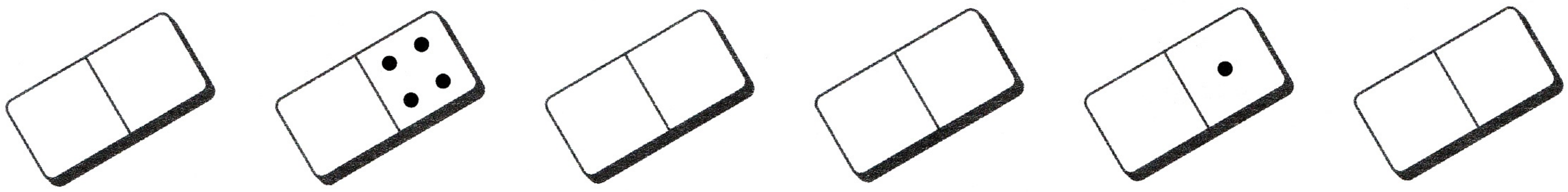

.... اثْنان ثَلاثَةٌ ..... خَمْسَةٌ

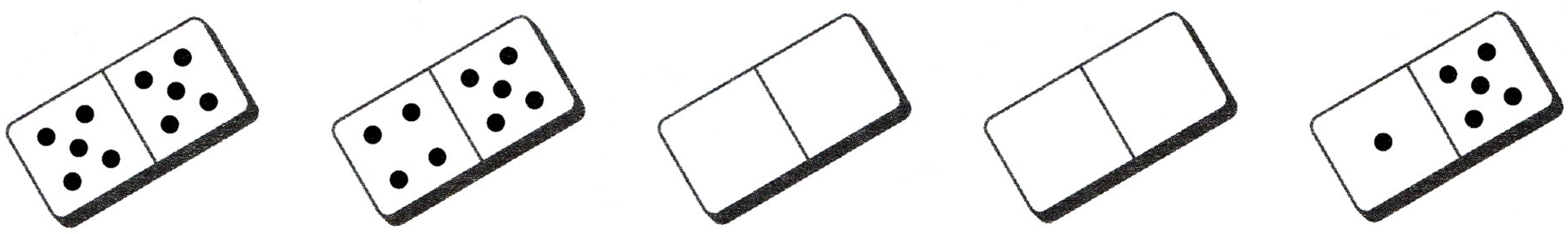

..... سَبْعَةٌ ثَمانِيَةٌ ....

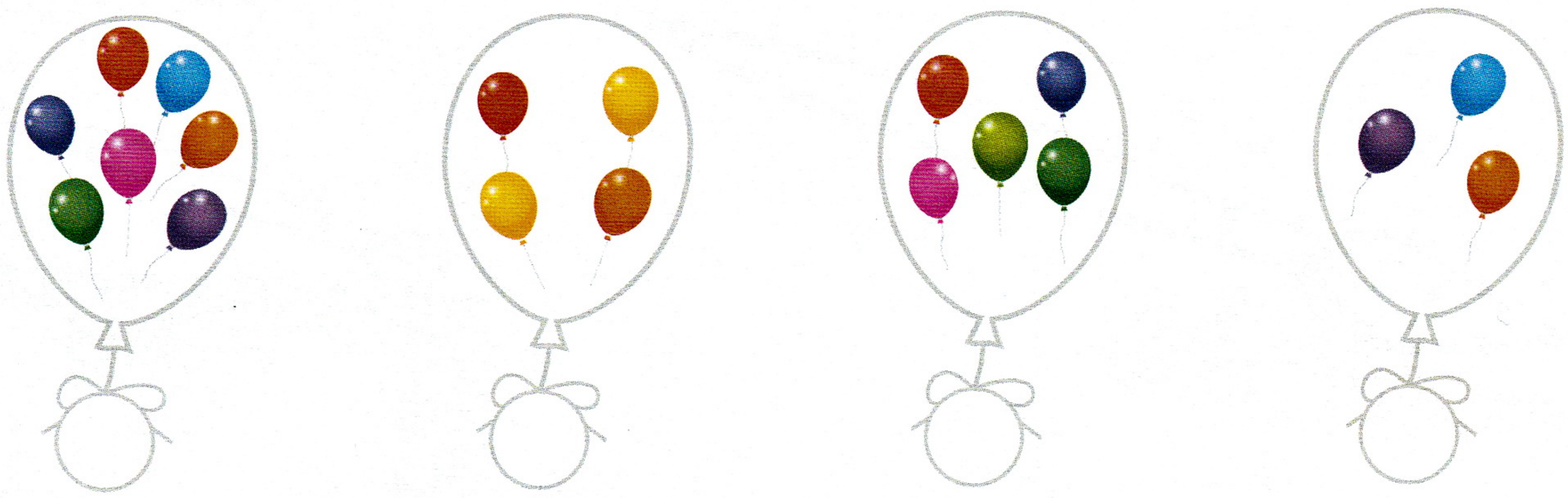

3/ ضَعِ الْعَلامَةَ ☒ تَحْتَ الْمَجْموعَةِ الَّتي بِهَا أَكْبَرُ عَدَدٍ مِنَ الْبالُوناتِ:

4/ لَوِّنْ أَصْغَرَ عَدَدٍ في كُلِّ مَجْمُوعَةٍ:

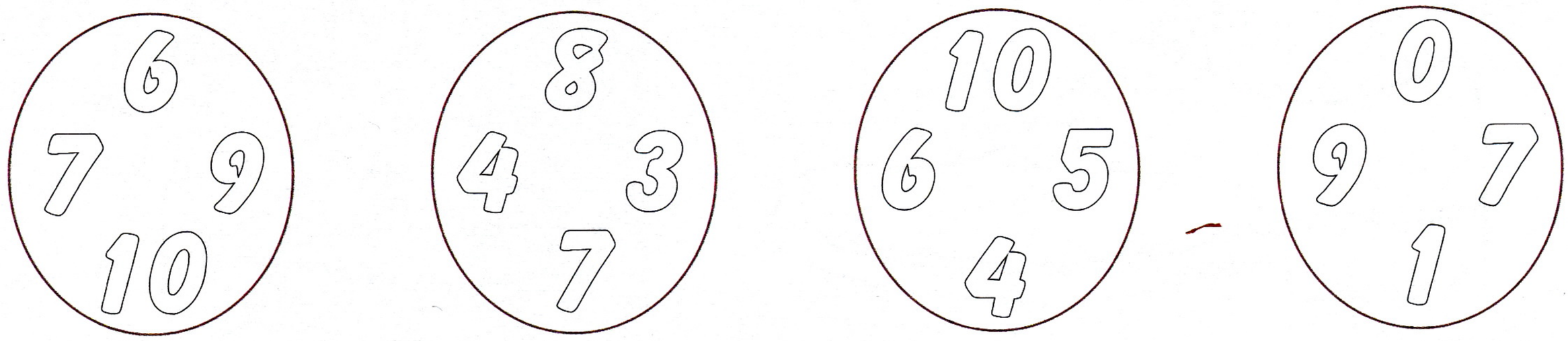

5/ أُكْتُبْ عَدَدَ الْأَشْكالِ ثُمَّ لَوِّنِ الْبِطاقاتِ الصَّحيحَةَ:

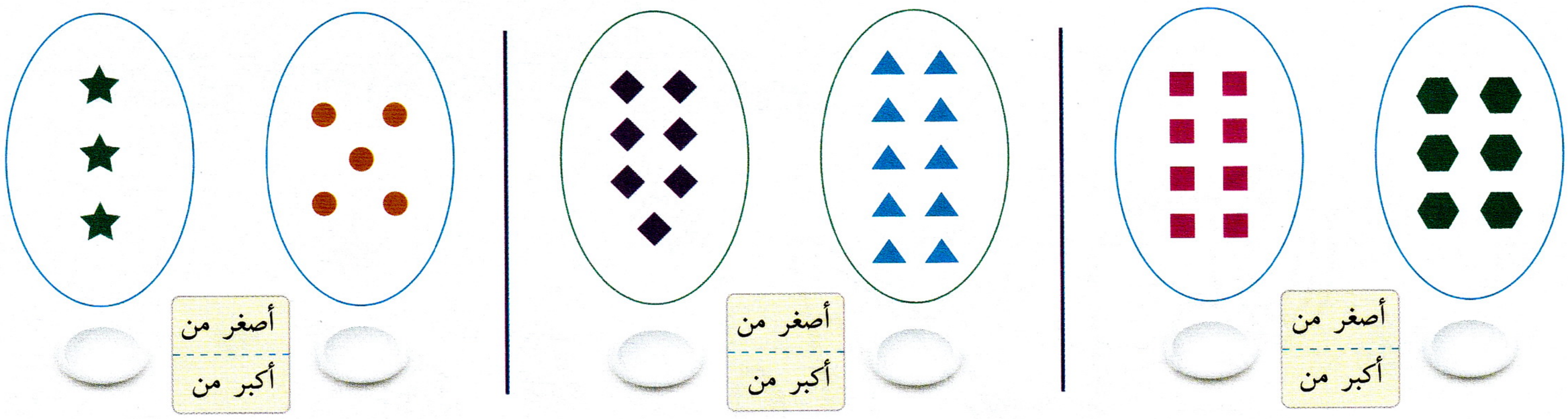

رَتِّبِ الْأَرْقامَ الَّتي وَجَدْتَهَا على هذا الشَّرِيطِ مِنَ الْأَكْبَرِ إلى الْأَصْغَرِ:

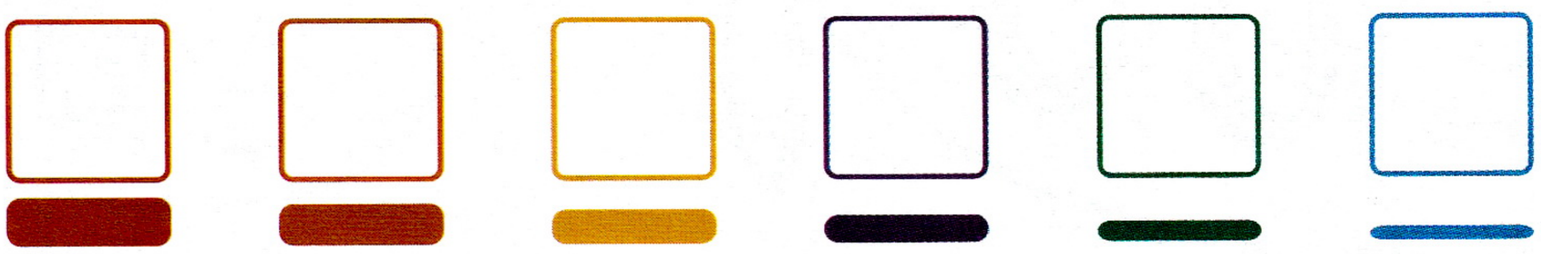

وضعيات جمع أو طرح

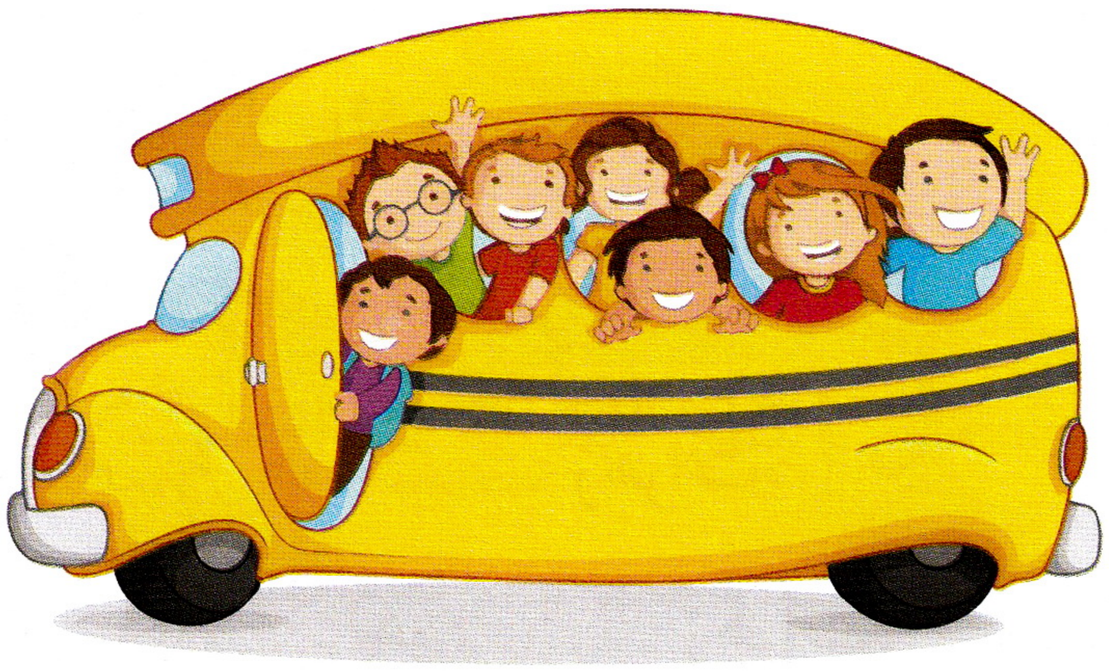

1/ ذَهَبَ التَّلامِيذُ في رِحْلَةٍ مَدْرَسِيَّةٍ:

- كَمْ عَدَدُ الْأَوْلادِ؟

عَدَدُ الْأَوْلادِ هوَ ..... أَوْلادٍ.

- كَمْ عَدَدُ الْبَناتِ؟

- عَدَدُ الْبَناتِ هوَ: ..... بِنْت.

- كَمْ عَدَدُ كُلِّ التَّلاميذِ؟

- عَدَدُ كُلِّ التَّلاميذِ هو: ..... تَلاميذٍ

2/ أُكْتُبْ عَدَدَ كُلِّ نَوْعٍ مِنَ السَّمَكِ:

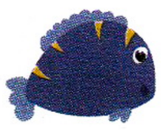

.....

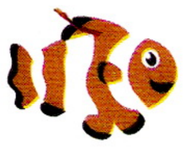

.....

أُحْسُبْ عَدَدَ الْأَسْماكِ في الْحَوْضِ

عَدَدُ الْأَسْماكِ في الْحَوْضِ هو: ..... سَمَكاتٍ.

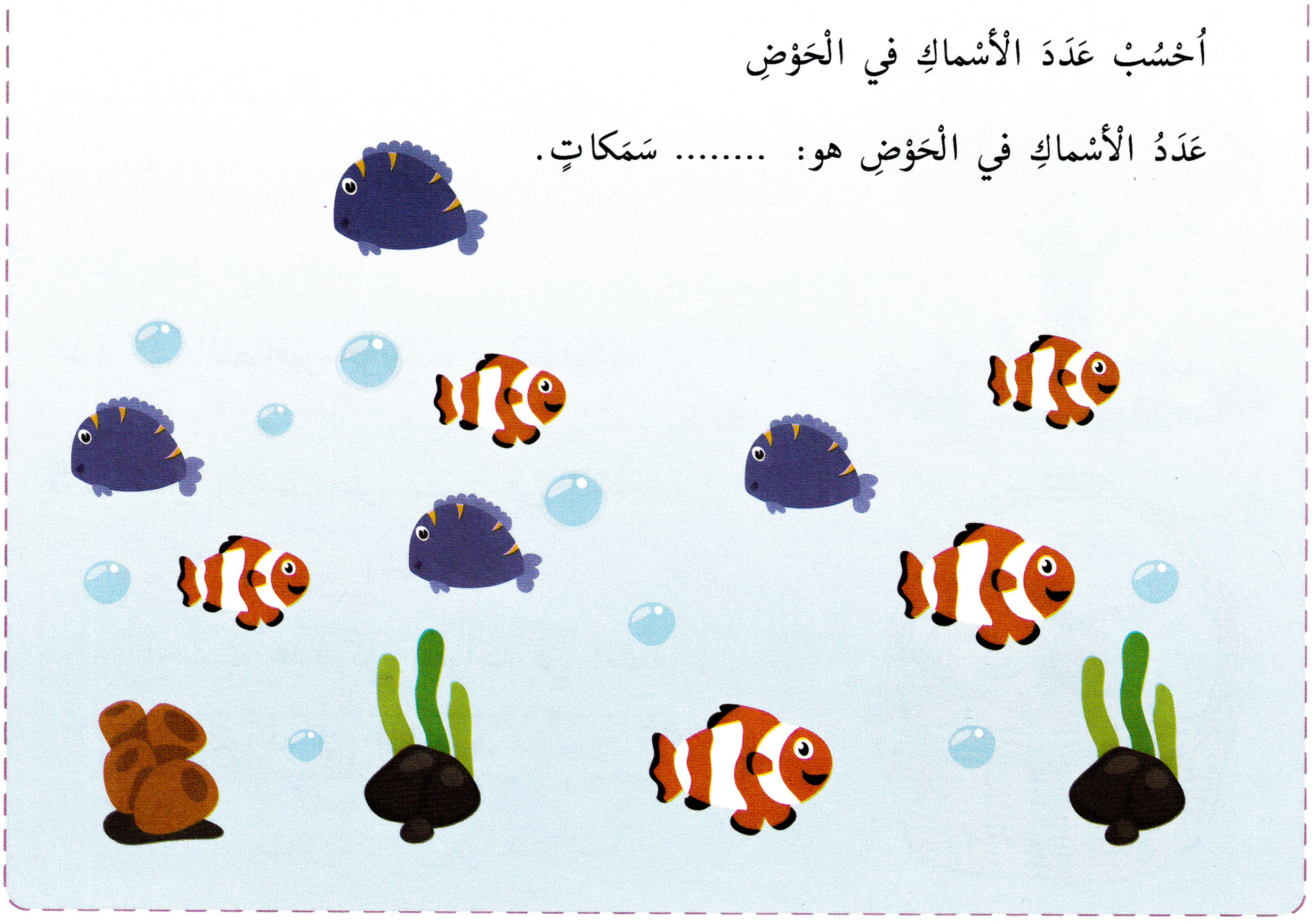

/3

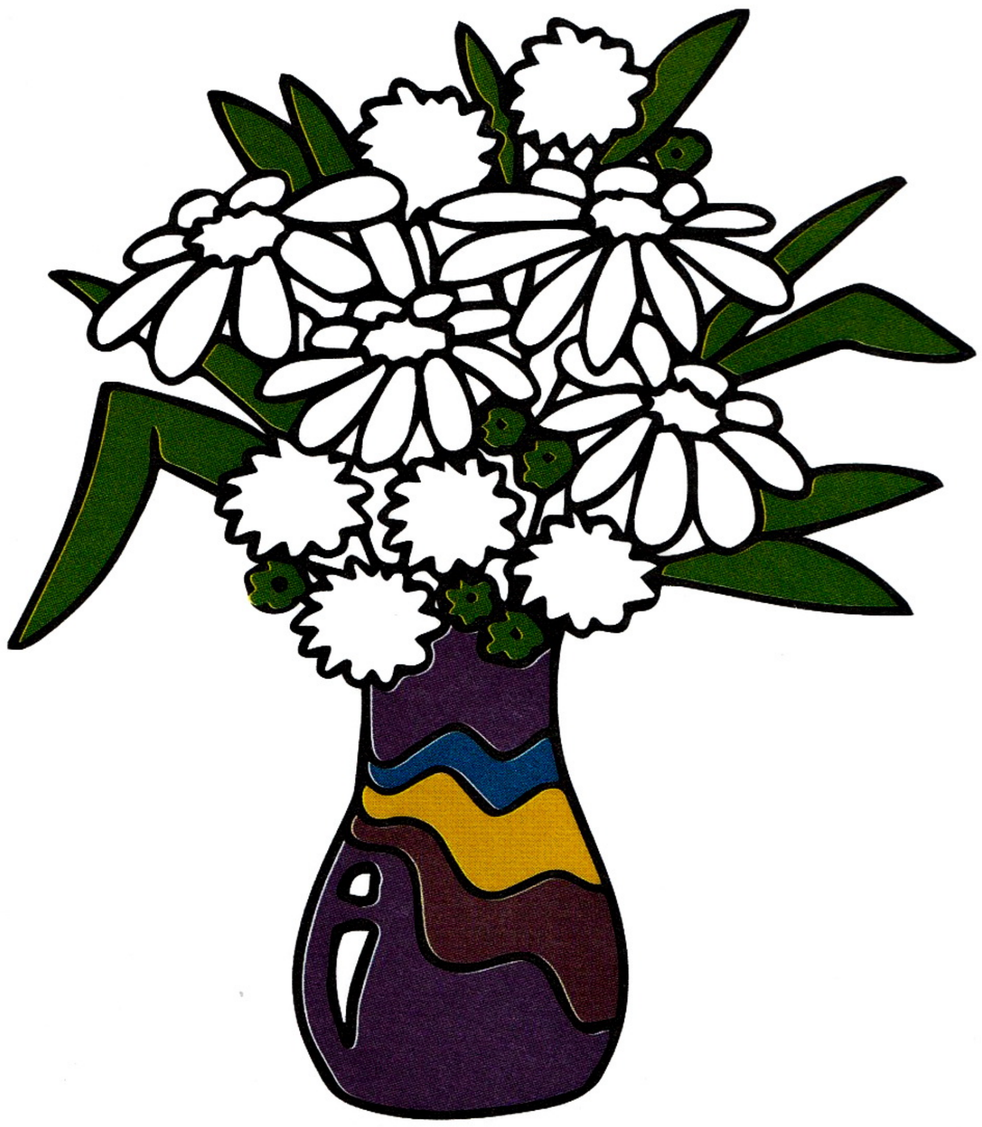

- لوِّنْ بالْأحْمَرِ
- لوِّنْ بالْأصْفَرِ

عَدَدُ هو: ..... زَهْرات.

عَدَدُ هو: ..... زَهْراتٍ.

- أُحْسُبْ عَدَدَ كُلِّ الْأزْهارِ:

عَدَدُ كُلِّ الْأزْهارِ هو: ..... زَهْراتٍ.

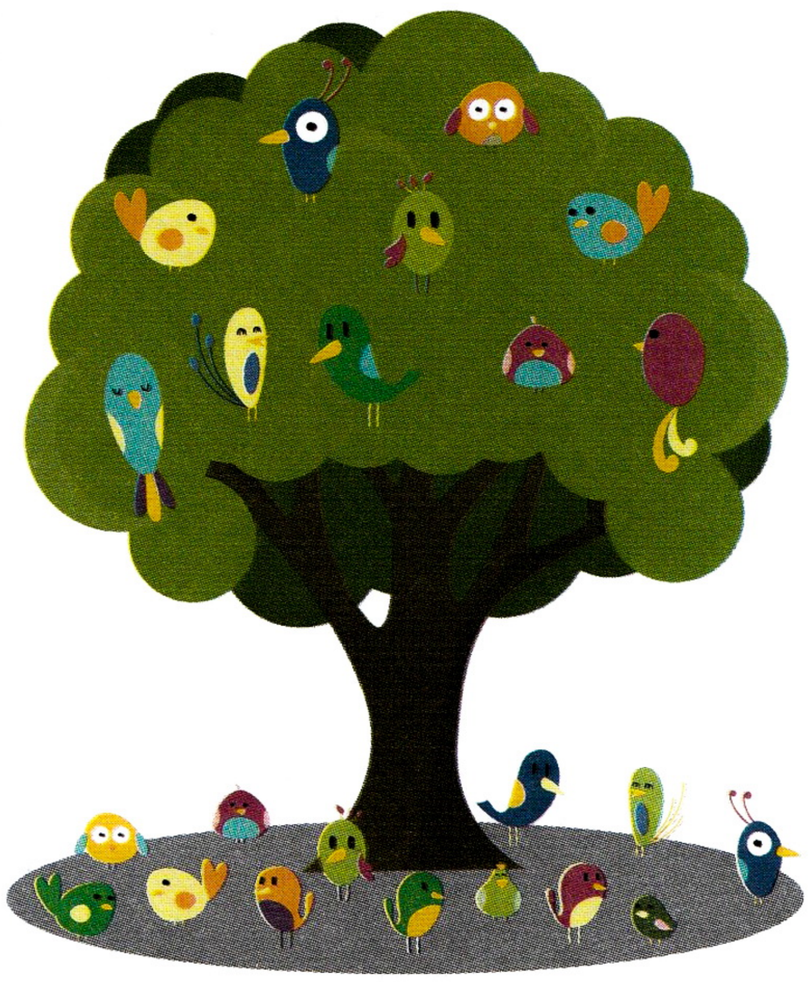

/4 كَمْ عَدَدُ الْعَصافيرِ فَوْقَ الشَّجَرَةِ؟

عَدَدُ الْعَصافيرِ فَوْقَ الشَّجَرَةِ هو: ..... عَصافيرَ.

• كَمْ عَدَدُ الْعَصافيرِ تَحْتَ الشَّجَرَةِ؟

عَدَدُ الْعَصافيرِ تَحْتَ الشَّجَرَةِ هو: ..... عُصْفورًا.

• كَمْ عَدَدُ كُلِّ الْعصافِيرِ؟

عَدَدُ كُلِّ الْعَصافيرِ هو: ..... عُصْفورًا.

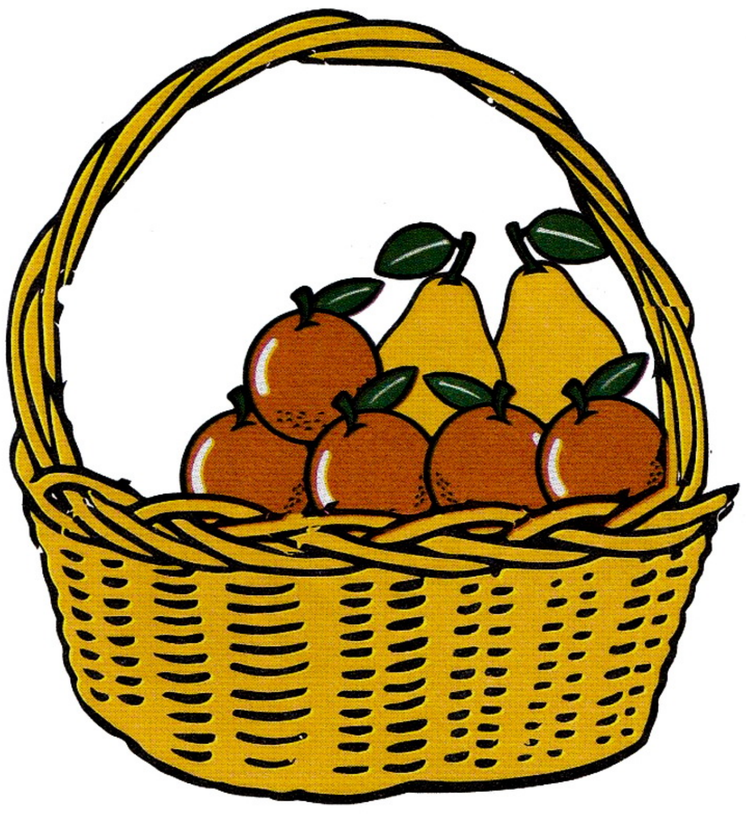

/5 أكْمِلِ الرَّسْمَ حَتّى يَصيرَ في السَّلَّةِ

6 بُرْتُقالاتٍ و 5 إجَّاصَاتٍ.

- أُحْسُبْ عَدَدَ كُلِّ الْفَواكِهِ في السَّلَّةِ:

عَدَدُ الْفَواكِهِ في السَّلَّةِ هو: ..... فاكِهَةً.

6/ أَعْطى الْأَبُ لِأَحْمَدَ 5 قِطَعٍ نَقْدِيَّةٍ
وأَعْطَتْهُ أُمُّهُ 3 قِطَعٍ نَقْدِيَّةٍ.
كَمْ قِطْعَةً نَقْدِيَّةً صارَتْ عِنْدَ أَحْمَدَ؟

الْأَبُ الْأُمُّ

- مَثِّلِ الْقِطَعَ النَّقْدِيَّةَ ثُمَّ احْسُبْ.
- صارَ عِنْدَ أَحْمَدَ ..... قِطَعٍ نَقْدِيَّةٍ.

7/ عِنْدَ خَديجَةَ 10 حَبّاتِ حَلْوى
أَكَلَتْ 3 حَبّاتٍ.
كَمْ حَبَّةَ حَلْوى بَقِيَتْ عِنْدَ خَديجَةَ؟

- مَثِّلْ حَبّاتِ الْحَلْوى ثُمَّ اشْطُبِ الَّتي أَكَلَتْها
- بَقِيَ عِنْدَ خَديجَةَ ..... حَبّاتِ حَلْوى.

8/ عِنْدَ سَميرٍ 6 كُرَيّاتٍ
لَعِبَ فَرَبِحَ 4 كُرَيّاتٍ.
كَمْ كُرَيَّةً صارَتْ عِنْدَ سَميرٍ؟

عِنْدَهُ رَبِحَ

- مَثِّلِ الْكُرَيّاتِ ثُمَّ احْسُبْ.
- صارَ عِنْدَ سَميرٍ..... كُرَيّاتٍ.

9/ عِنْدَ رامي 12 كُرَيَّةً
لَعِبَ فَخَسِرَ 5 كُرَيّاتٍ.
كَمْ كُرَيَّةً صارَتْ عِنْدَ رامي؟

- مَثِّلِ الْكُرَيّاتِ ثُمَّ اشْطُبِ الَّتي خَسِرَها.
- صارَ عِنْدَ رامي..... كُرَيّاتٍ.

الأعداد إلى 19

1/ أَكْمِلْ حَسْبَ الْمِثالِ:

1	0		10 + 0 = 10
1	1		10 + 1 = ____
1	2		10 + 2 = ____
1	3		10 + 3 = ____
			10 + 4 = ____
		____	10 + 5 = ____
		____	10 + 6 = ____
		____	10 + 7 = ____
		____	10 + 8 = ____
		____	10 + 9 = ____
		____	10 + 10 = ____

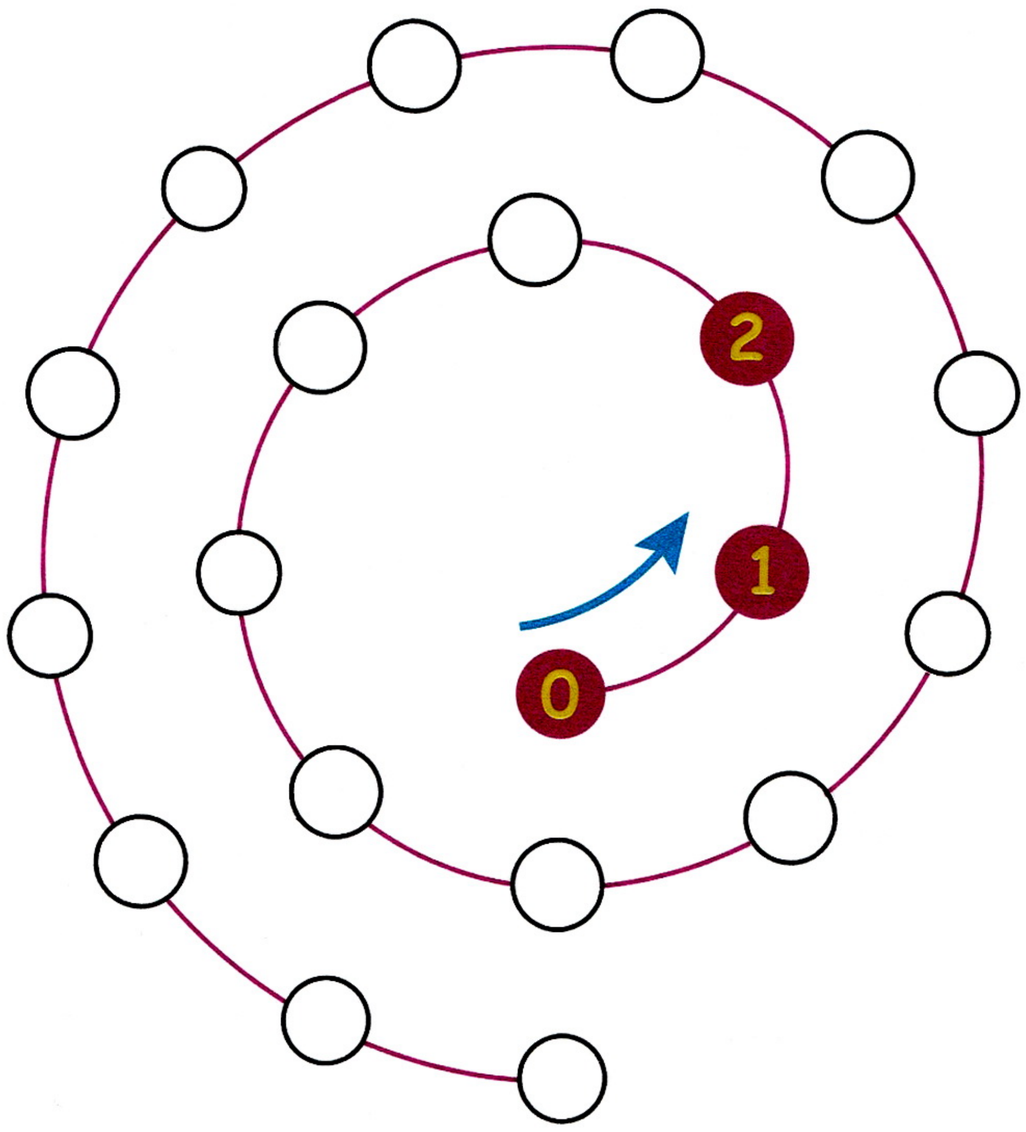

2/ أَكْمِلْ كِتابَةَ الْأَعْدادِ مِنْ 0 إلى 19:

3/ أكْمِلْ هَذِهِ الْأَشْرِطَةَ الْعَدَدِيَّةَ بِأعْدادٍ مُتَتالِيَةٍ:

12		14		16	

		11	12	13	

			17	18	19

4/ ضَعْ هَذِهِ الْأَرْقامَ في مَكانِها: 9 - 11 - 3 - 18 - 0 - 6 - 13 - 15

	1	2							10								19

5/ أَكْمِلِ الْجَدْوَلَ:

.	.	13	14	15	.	17	18	19
أحد عشر	اثنا عشر	.	.	.	ستة عشر	.	.	.
10 + 1	10 + .	. + .	. + .	. + .	. + .	. + .	. + .	. + .

6/ اِرْبِطْ كُلَّ كِتابَةٍ جَمْعِيَّةٍ بِنَتيجَتِها:

10 + 4 | 10 + 6 | 10 + 5

14 | 15 | 16 | 17 | 18 | 19

10 + 7 | 10 + 9 | 10 + 8

مقارنة و ترتيب الأعداد من 0 إلى 19

1/ لَوِّنِ الْبِطاقَةَ الصَّحيحَةَ:

8	أَكْثَرُ مِنْ أَقَلُّ مِنْ بِقَدْرِ	15

17	أَكْثَرُ مِنْ أَقَلُّ مِنْ بِقَدْرِ	11

19	أَكْثَرُ مِنْ أَقَلُّ مِنْ بِقَدْرِ	7

13	أَكْثَرُ مِنْ أَقَلُّ مِنْ بِقَدْرِ	13

2/ أَكْمِلْ كِتابَةَ الْأَعْدادِ التّالِيَةِ مُرَتَّبَةً مِنَ الْأَصْغَرِ إلى الْأَكْبَرِ:

10	19	13	7	11	14	12	15
							7

3/ أَكْمِلْ كِتابَةَ الْأَعْدادِ التّالِيَةِ مُرَتَّبَةً مِنَ الْأَكْبَرِ إلى الْأَصْغَرِ:

16	3	18	8	19	13	17	10
							19

استراحة و تسلية

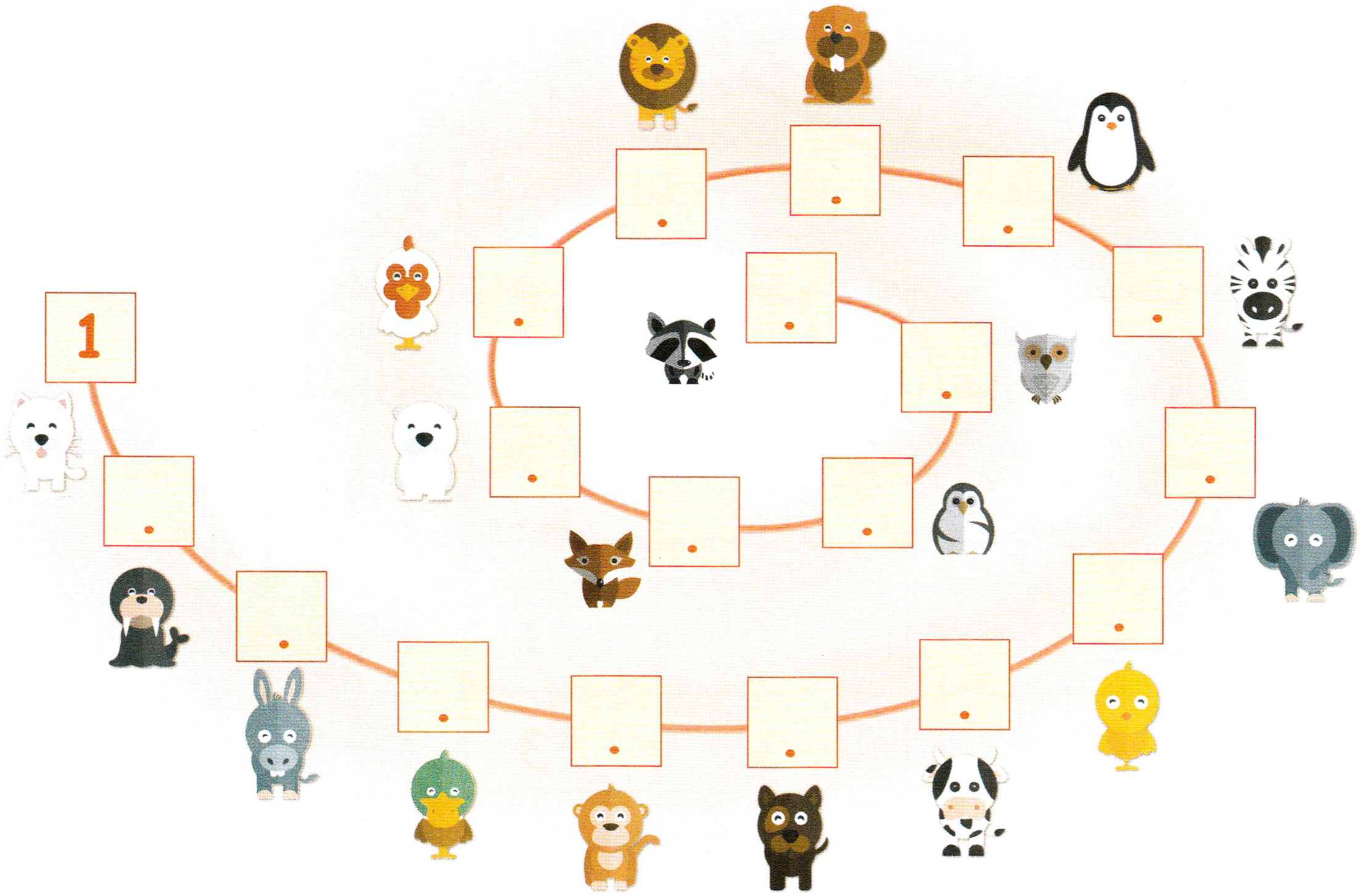

1/ أَكْمِلْ كِتابَةَ سِلْسِلَةِ الْأَعْدادِ:

2/ اِرْبِطْ بَيْنَ الْأَعْدادِ بِالتَّرْتيبِ لِتُكْمِلَ الرَّسْمَ ثُمَّ لَوِّنْهُ:

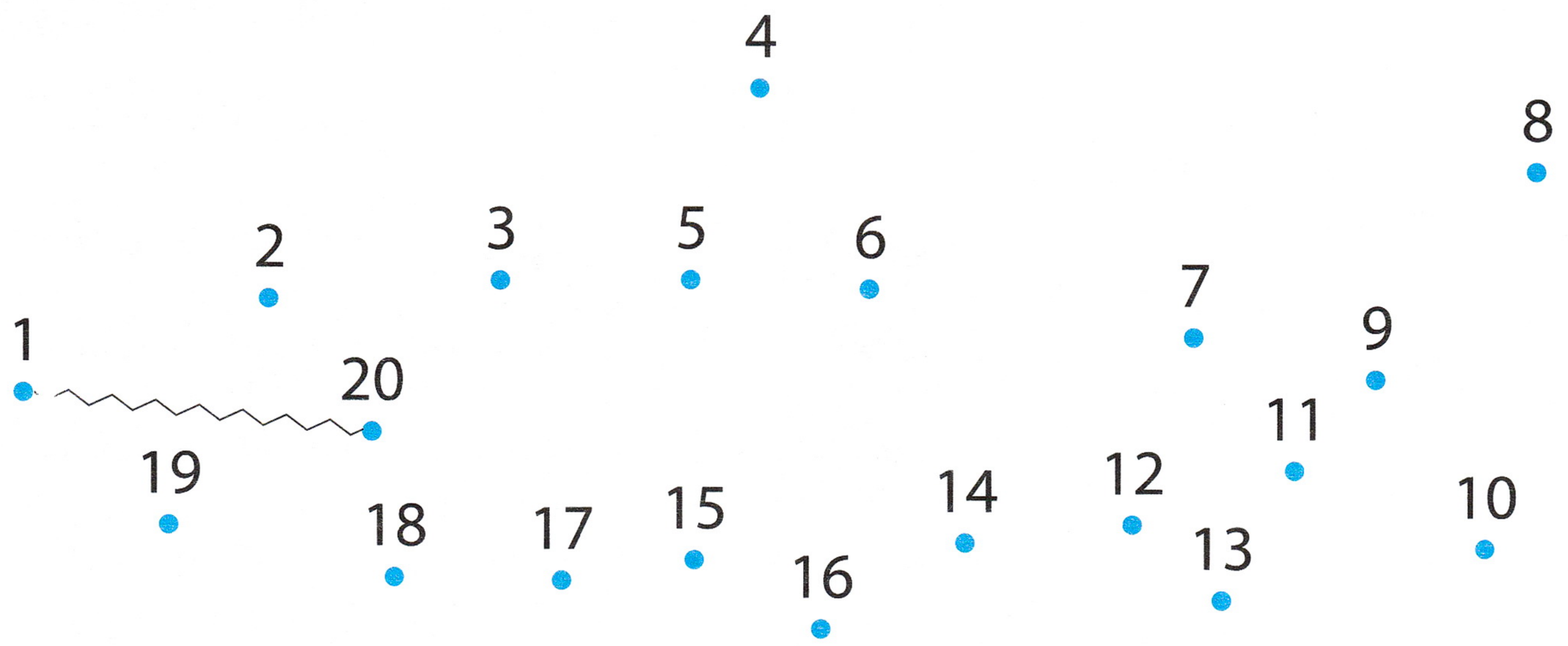

نصف عدد أصغر من 20

1/ لَوِّنِ الْأَعْدادَ الزَّوْجِيَّةَ:

1 2 3 4 5 6

7 8 9 10 11 12 13

14 15 16 17 18 19

2/ لَوِّنْ نِصْفَ الْأَشْياءِ في كُلِّ بِطاقَةٍ:

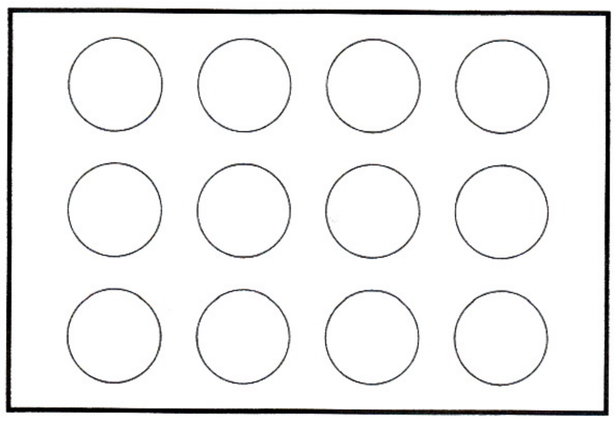

. هو نِصْفُ 12

12 هو ضِعْفُ .

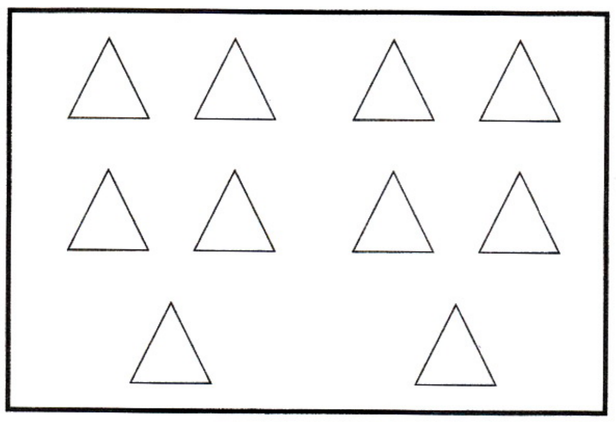

. هو نِصْفُ 10

10 هو ضِعْفُ .

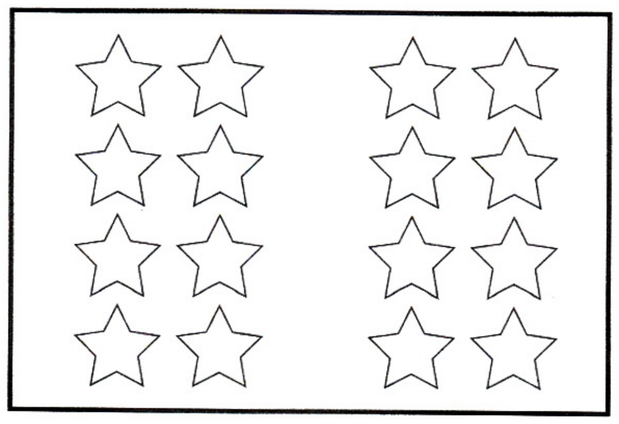

. هو نِصْفُ 16

16 هو ضِعْفُ .

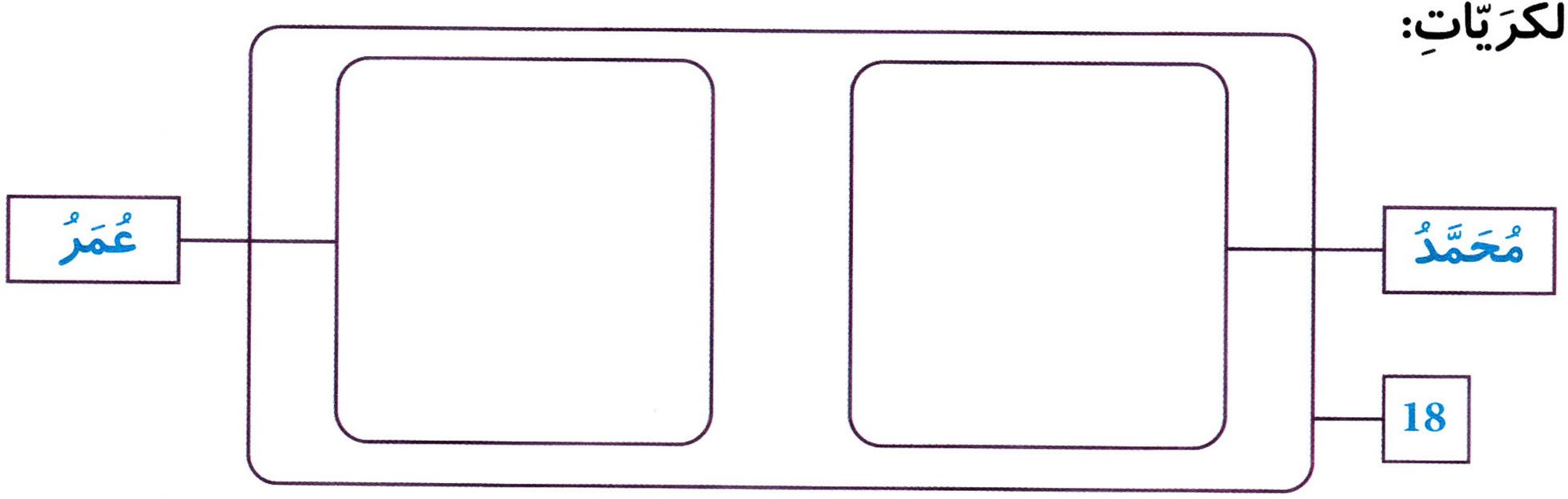

3/ في عُلْبَةٍ 18 كُرَيَّةً يَتَقاسَمُها مُحَمَّدُ وعُمَرُ بِالتَّساوي. مَا هُوَ نَصيبُ كُلِّ واحِدٍ مِنْهُما ؟

ارْسُمِ الْكُرَيّاتِ:

يَتَحَصَّلُ مُحَمَّدُ على ..... كُرَيّاتٍ.

يَتَحَصَّلُ عُمَرُ على ..... كُرَيّاتٍ.

4/ أَكْمِلْ: . هو نِصْفُ 18

18 هو ضِعْفُ .

الأعداد إلى 39

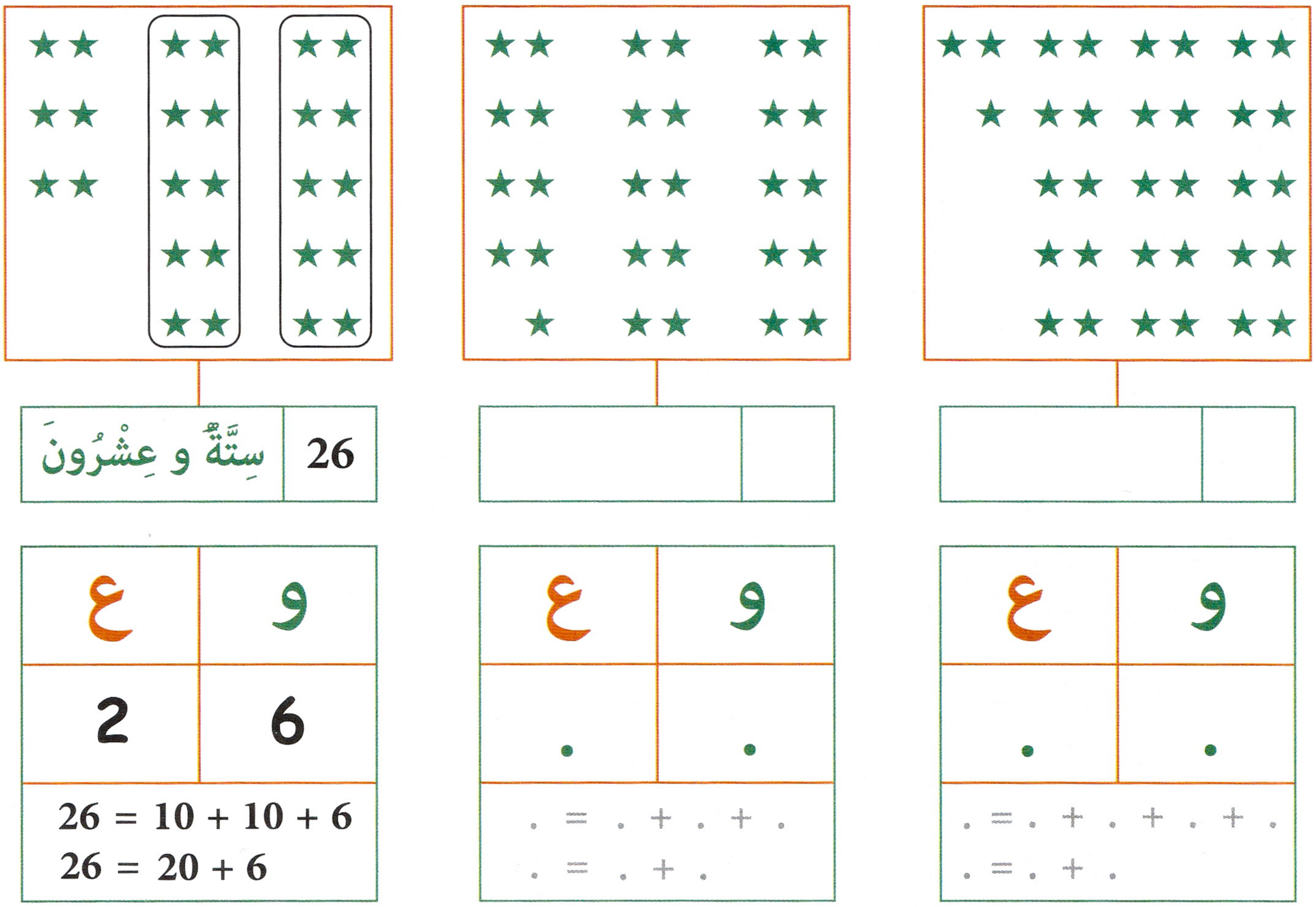

1/ أَحِطْ كُلَّ 10 نُجومٍ ثُمَّ أَكْمِلْ:

2/ اِرْبِطِ الْبِطاقاتِ الَّتي تُمَثِّلُ نَفْسَ الْعَدَدِ:

30 + 7	تِسْعَةَ عَشَرَ	10 + 10 + 4
19	أَرْبَعَةٌ وعِشْرونَ	10 + 9
30 + 2	سَبْعَةٌ وثَلاثونَ	10 + 10 + 8
20 + 4	ثَمانِيَةٌ وعِشْرونَ	10 + 10 + 10 + 7
20 + 8	اِثْنانِ وثَلاثونَ	10 + 10 + 10 + 2

مقارنة وترتيب الأعداد إلى 39

1/ أُكْتُبِ الْعَدَدَ الَّذي يسْبِقُ والَّذي يَلي مُباشَرَةً:

	20	

	29	

	30	

2/ لَوِّنِ الْبِطاقَةَ الصَّحيحَةَ:

30	أَكْثَرُ مِنْ أَقَلُّ مِنْ بِقَدْرِ	37

39	أَكْثَرُ مِنْ أَقَلُّ مِنْ بِقَدْرِ	29

34	أَكْثَرُ مِنْ أَقَلُّ مِنْ بِقَدْرِ	34

31	أَكْثَرُ مِنْ أَقَلُّ مِنْ بِقَدْرِ	22

3/ رَتِّبِ الْأَعْدادَ التَّالِيَةَ مِنَ الْأَصْغَرِ إلى الْأَكْبَرِ: 25 - 39 - 14 - 26 - 37 - 19

4/ أَكْملْ كِتابَةَ الْأَعْدادِ في الشَّريطِ الْعَدَدِيِّ:

39			35			32				28		26		

المرور إلى 10

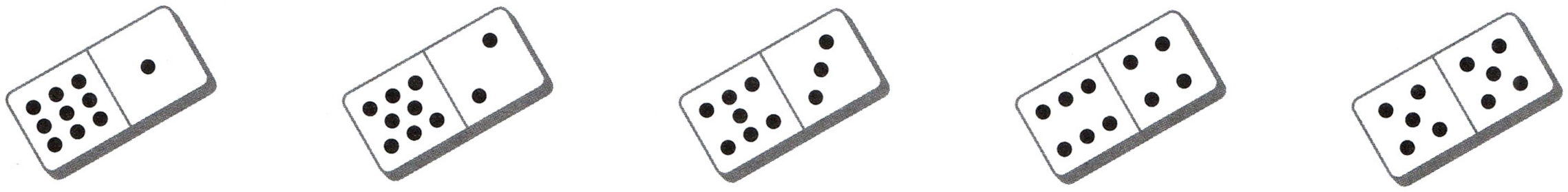

1/ لاحِظْ ثُمَّ أَكْمِلْ:

10 = . + .　　10 = . + .　　10 = . + .　　10 = . + .　　10 = . + .

2/ أُكْتُبِ الْأَعْدادَ الَّتي تَسْبِقُ وَالَّتي تَلي مُبَاشَرَةً:

	30	
	29	
	19	
	10	

3/ أَكْمِلْ كَمَا في الْمِثالِ:

16 + 7
16 + 4 + 3
20 + 3
23

16 + 7 = 16 + 4 + 3
= 20 + 3
= 23

28 + 5
. + . + .
. + .
.

28 + 5 = . + . + .
= . + .
= .

7 + 4
. + . + .
. + .
.

7 + 4 = . + + .
= . + .
= .

4/ اِمْلِإِ الْفَراغاتِ:

25 + . = 30
39 + . = 40
43 + . = 50
24 + . = 40

5/ أُحْسُبْ:

38 − 10 = .　　38 + 10 = .
38 − 20 = .　　38 + 20 = .
45 − 10 = .　　45 + 10 = .
45 − 10 = .　　45 + 20 = .

إضافة أو طرح أعداد صغيرة

1/ أُحْسُبْ بِاسْتِعْمالِ الشَّريطِ الْعَدَدِيِّ:

9	10	11	12	13	14	15	16	17	18	19	20	21	22	23	24

18 − 4 = .

19 − 6 = .

23 − 8 = .

9 + 5 = .

12 + 7 = .

16 − 3 = .

2/ أَكمِلِ النَّاقِصَ في الشَّريطِ الْعَدَدِيِّ:

25					30					35				39

3/ اِرْبِطْ كُلَّ عَمَلِيَّةٍ بِنَتيجَتِها:

17 − 10	7	10 − 5
8 − 4	4	13 − 6
12 − 7	5	24 − 20

4/ أُحْسُبْ مايَلي:

12 + 4 = .	22 + 4 = .	7 + 5 = .	23 + 5 = .
16 + 4 = .	26 + 4 = .	5 + 7 = .	28 + 4 = .

الأعداد إلى 69

1/ أَكْمِلْ كِتابَةَ الْأَعْدَادِ في الشَّرِيطَيْنِ الْعَدَدِيَّيْنِ:

39						45						51				55

69				65					60					55	

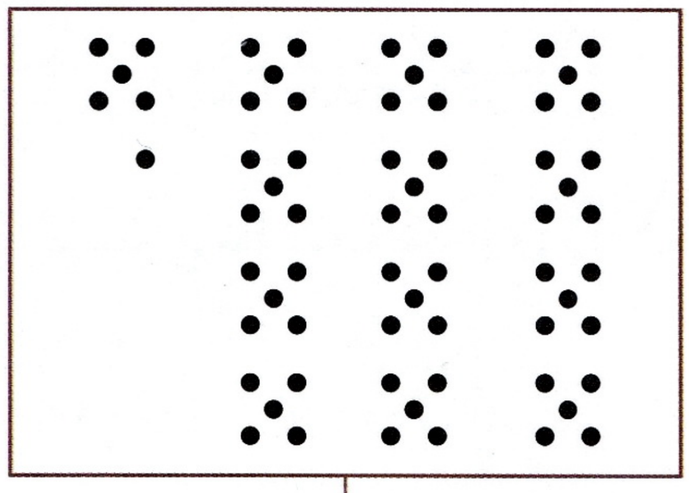

2/ أَحِطْ كُلَّ 10 قُرَيْصَاتٍ ثُمَّ أَكْمِلْ:

و	ع
.	.

. = . + .

. = . + . + . + . + . + .

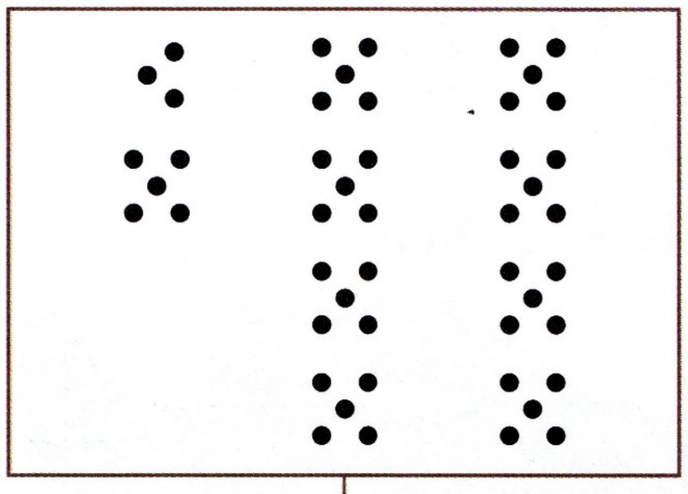

و	ع
.	.

. = . + .

. = . + . + . + . + .

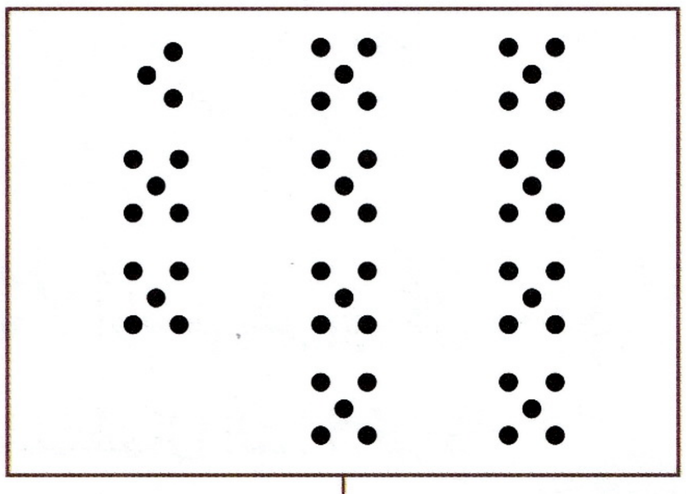

53	ثَلاثَةٌ و خَمْسُونَ

و	ع
.	.

53 = 50 + 3

53 = 10+10+10+10+10+3

3/ اِرْبِطِ الْبِطاقاتِ الَّتي تُمَثِّلُ نَفْسَ الْعَدَدِ:

4 عَشَراتٍ و 6 وَحَداتٍ	55	ثَمانِيَةٌ و سِتّونَ
6 عَشَراتٍ و 8 وَحَداتٍ	46	خَمْسَةٌ و خَمْسونَ
5 عَشَراتٍ و 5 وَحَداتٍ	68	سِتَّةٌ و أَرْبَعونَ

4/ أكْمِلِ السَّلاسِلَ الْعدَدِيَّـةَ:

5	10	15								

8	18					

مقارنة و ترتيب الأعداد إلى 69

1/ أَكْمِلْ كِتابَةَ الْأَعْدادِ لِتَكونَ مُتَتالِيَةً:

	39		

			50

	58		

2/ أَكْمِلْ بِإِحْدى الْعِباراتِ: أَصْغَرُ مِنْ - أَكْبَرُ مِنْ - يُساوي :

30 34

69 28

13 13

45 54

40 + 7 ..... 60 + 5

58 ..... 10 + 10 + 10 + 8

20 + 20 + 6 63

20 + 10 + 2 ..... 10 + 10 + 10 + 2

3/ رَتِّبِ الْأَعْدادَ مِنَ الْأَكْبَرِ إلى الْأَصْغَرِ:

31 - 13 - 49 - 61 - 24 - 43

4/ رَتِّبِ الْأَعْدادَ مِنَ الْأَصْغَرِ إلى الْأَكْبَرِ:

26 - 28 - 34 - 58 - 43 - 18 - 62 - 16

متمم عدد إلى العشرة الموالية

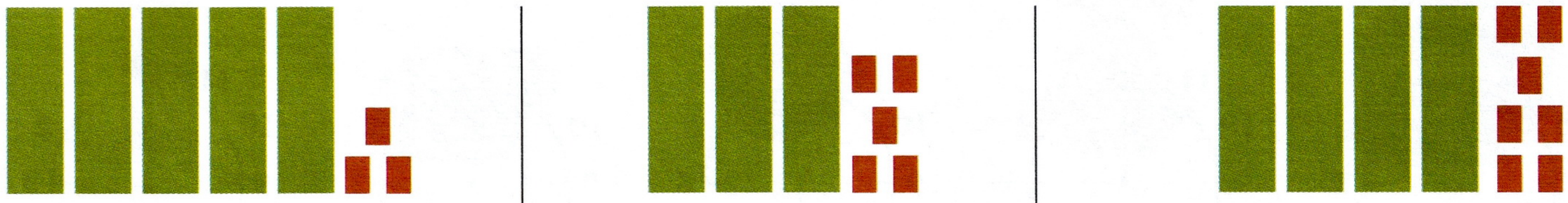

1/ أَكْمِلِ الْمَجْموعَ وَالرَّسْمَ لِتَحْصُلَ على تَمْثيلِ الْعَشَرَةِ الْمُوالِيةِ:

47 + . = 50	35 + . = 40	53 + . = 60

2/ اُكْتُبْ يَمينَ كُلِّ عَدَدٍ الْعَشَرةَ الْمُوالِيَةَ لَهُ:

19 ⟶ .	30 ⟶ .	28 ⟶ .	45 ⟶ .
37 ⟶ .	4 ⟶ .	20 ⟶ .	54 ⟶ .

3/ لَوِّنِ الْمَجامِيعَ الَّتي نَتيجَتُهَا عَدَدٌ كَامِلٌ مِنَ الْعَشَراتِ:

43 + 5	24 + 6	53 + 7	67 + 2	16 + 4
61 + 9	38 + 6	18 + 2	45 + 5	52 + 8

4/ أَكْمِلْ مَلْءَ الْفَراغاتِ:

64 + . = 70	58 + . = 60	23 + . = 30
50 + . = 60	21 + . = 30	19 + . = 20
35 + . = 40	32 + . = 40	47 + . = 50

أشكال مستوية، بسيطة أو مركبة

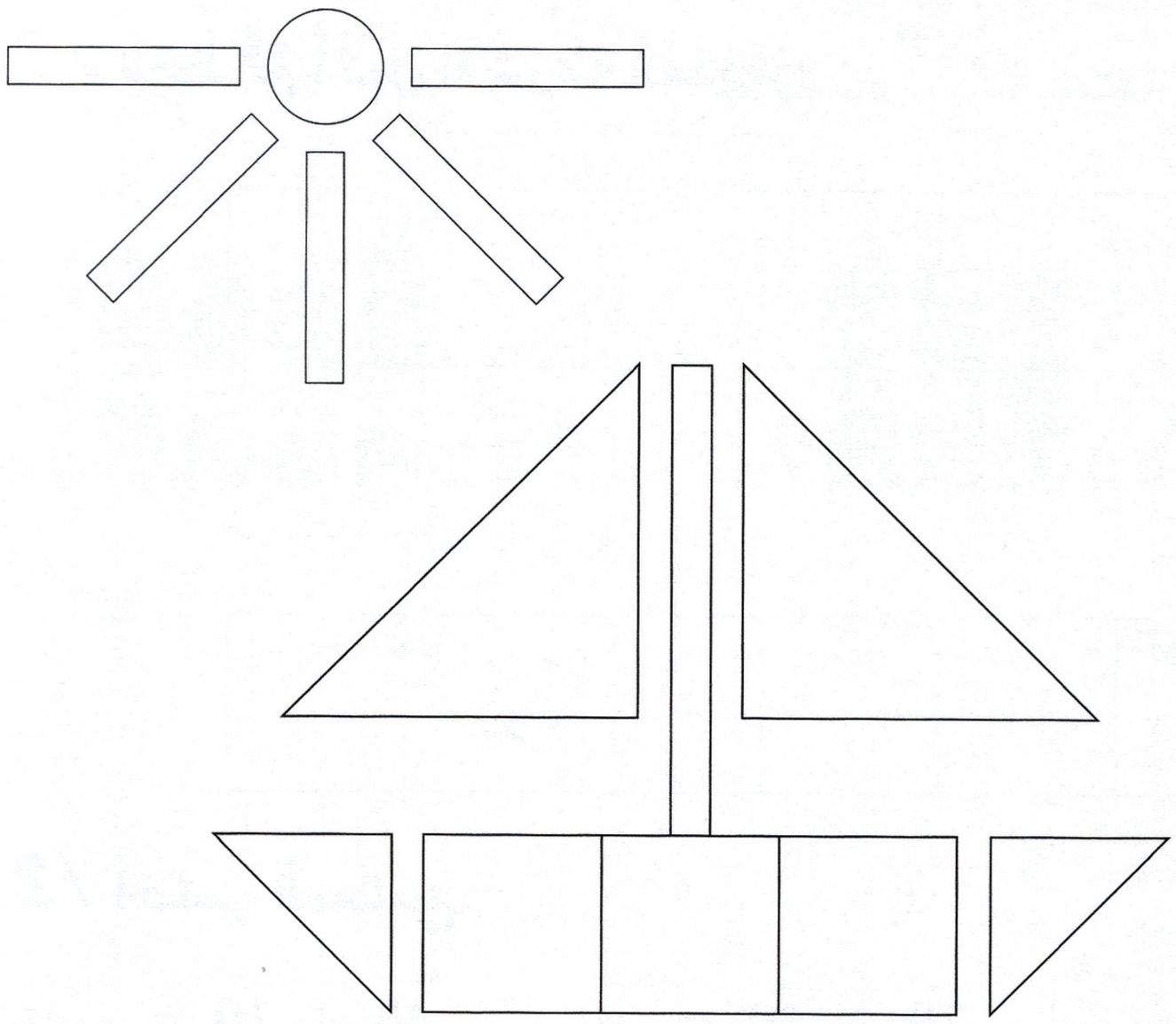

1/ لَوِّنِ الْمُثَلَّثاتِ بالْأَصْفَرِ

- والْمُرَبَّعاتِ بالْأَخْضَرِ
- والْمُسْتَطيلاتِ بالْأَحْمَرِ
- والدَّوائِرَ بالْأَزْرَقِ

ثُمَّ أَكْمِلْ:

- **عَدَدُ الْمُثَلَّثاتِ هو:**
- **عَدَدُ الْمُرَبَّعاتِ هو:**
- **عَدَدُ الْمُسْتَطيلاتِ هو:**
- **عَدَدُ الدَّوائِرِ هو:**

2/ مَنْ أَنا؟

لَيْسَ لي أَضْلاعٌ ولا رُؤوسٌ، أنا.....

لي 4 أَضْلاعٍ غَيْرُ مُتَساوِيَةٍ، أنا.....

لي 3 رُؤوسٍ، أنا.....

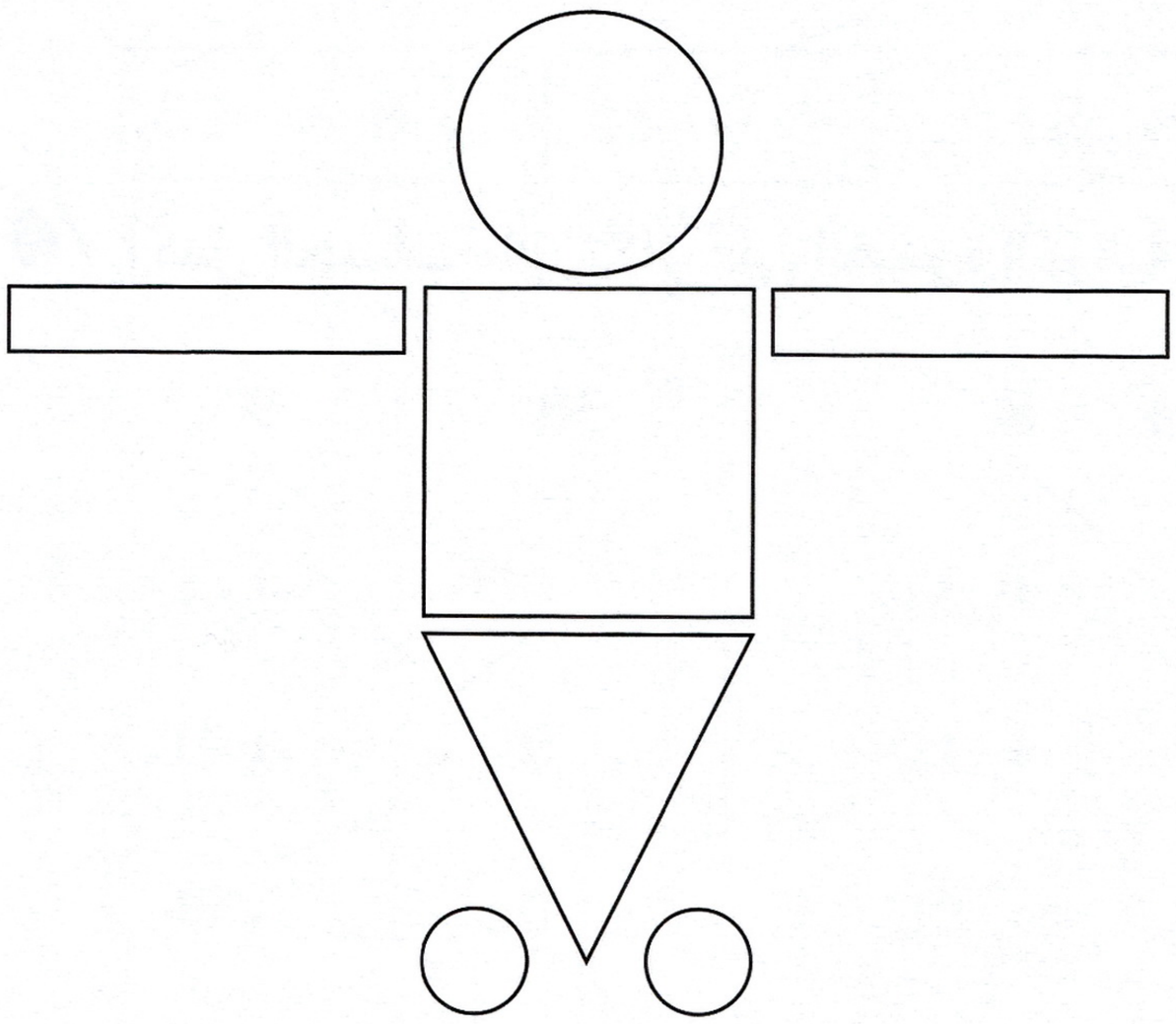

3/ ضَعْ ☒ أَمامَ الْعِبارَةِ الْخاطِئَةِ.

- في أَعْلَى الشَّكْلِ دائِرَةٌ ☐
- تَحْتَ الدَّائِرَةِ مُثَلَّثٌ ☐
- أَسْفَلُ الشَّكْلِ دائِرَتانِ اِثْنَتانِ ☐
- يَمينُ الْمُرَبَّعِ مُسْتَطيلٌ ☐
- يَسارُ الْمُرَبَّعِ مُثَلَّثٌ ☐

الأعداد إلى 99

1/ لاحِظْ ثُمَّ أَكْمِلِ الْأَشْرِطَةَ الْعَدَدِيَّةَ:

99	.	.	.	.	74	69
95	.	.	.	75	70	
				78	73	

2/ أُكْتُبِ الْعَدَدَ السَّابِقَ والتَّالي مُباشَرَةً:

	73			69	
	80				78
	90				85

3/ أَكْمِلِ النَّاقِصَ:

69	.....
88	.....
.	سَبْعَةٌ و تِسْعونَ
73	.....
94	.....
98	.....
.	خَمْسَةٌ و ثَمانونَ
.	سِتَّةٌ و تِسْعونَ
99	.....

4/ أَكْمِلْ:

84

- 50 + . + 4
- . + 34
- 40 + . + .
- 80 + .

5/ عِنْدَ أَحْمَدَ 25 دينارًا، أعْطاهُ أبوهُ 52 دينارًا.

كَمْ صارَ عِنْدَ أحْمَدَ؟

الأعداد من 0 إلى 99 مقارنة أو ترتيب

1/ لَوِّنِ الْبِطاقَةَ الصَّحيحَةَ:

64	أَصْغَرُ مِنْ	68
	أَكْبَرُ مِنْ	
	يُساوي	

87	أَصْغَرُ مِنْ	77
	أَكْبَرُ مِنْ	
	يُساوي	

93	أَصْغَرُ مِنْ	95
	أَكْبَرُ مِنْ	
	يُساوي	

31	أَصْغَرُ مِنْ	22
	أَكْبَرُ مِنْ	
	يُساوي	

2/ رَتِّبِ الْأَعْدادَ التّالِيَةَ تَصاعُدِيًّا: 79 - 37 - 87 - 15 - 97 - 58 - 23 - 73 - 69 - 45

3/ رَتِّبِ الْأَعْدادَ التّالِيَةَ تَرْتيبًا تَنازُلِيًّا: 67 - 99 - 22 - 55 - 34 - 9 - 78 - 49 - 33 - 83

4/ عِنْدَ أَحْمَدَ 57 قُرَيْصَةً.

وعِنْدَ بِلالَ 87 قُرَيْصَةً.

مَنْ يَمْلِكُ قُرَيْصاتٍ أَكْثَرَ؟ لِماذا؟

الجمع دون احتفاظ

1 / ضَعِ الْعَمَلِيّاتِ عَمُودِيًّا ثُمَّ احْسُبْهَا:

62 + 6 = .

17 + 81 = .

53 + 35 = .

44 + 25 = .

38 + 21 = .

50 + 14 = .

79 + 20 = .

47 + 42 = .

16 + 82 = .

45 + 20 = .

31 + 58 = .

63 + 25 = .

حصر عدد

1/ أَكْمِلْ مَلْءَ الْجَدْوَلِ:

الْعَشَرَةُ الَّتي تَـلي	الْعَـدَدُ	الْعَشَرةُ الَّتي تَـسْبِقُ
	73	
	47	
	50	
	21	
	35	

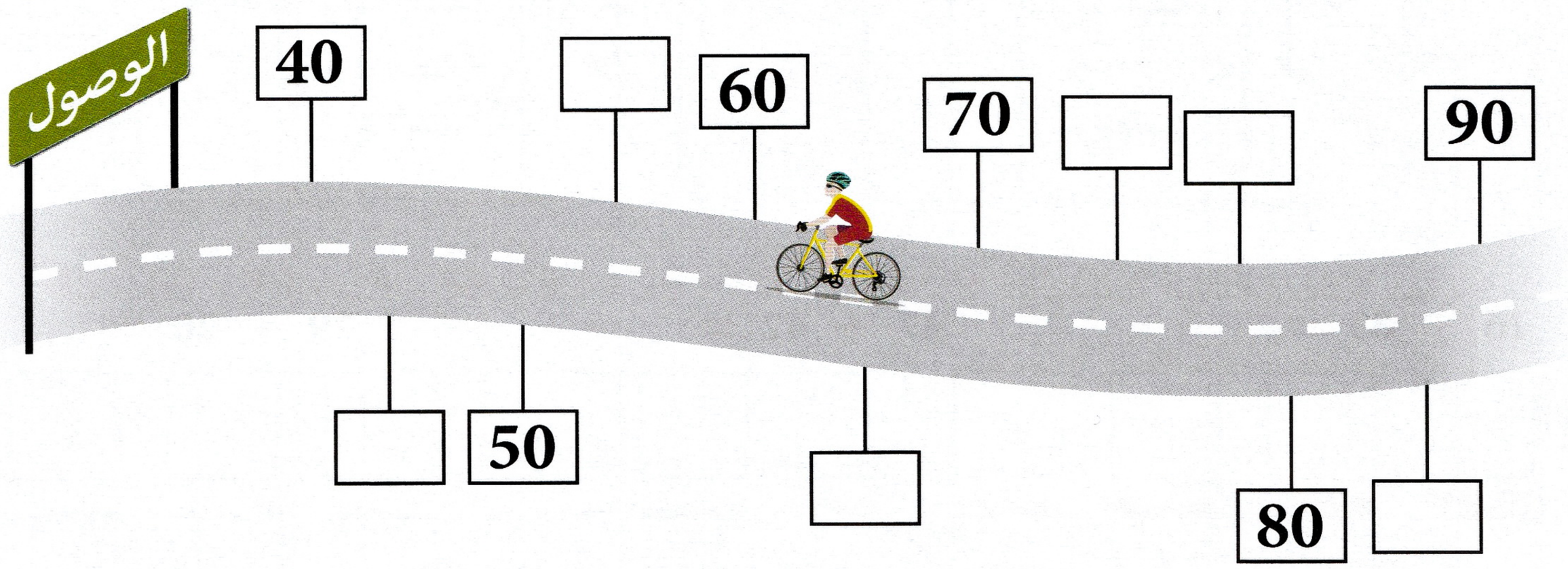

2/ أُكْتُبْ هَذِهِ الْأَعْدادَ في مَكانِها الْمُناسِبِ: 75 - 84 - 66 - 43 - 72 - 51

3/ أَدْرِجْ عَدَدًا بَيْنَ كُلِّ عَدَدَيْنِ:

34	.....	38
90	.....	99
13	.....	25

15	.....	23
67	.....	79
41	.....	57

42	.....	85
27	.....	53
88	.....	97

أيام الأسبوع

1/ أَكْمِلْ بِما يُناسِبُ:

- عَدَدُ أَيَّامِ الْأُسْبُوعِ هو: ..... أَيَّامٍ
- أَوَّلُ أَيَّامِ الْأُسْبُوعِ هو: يَوْمُ .....
- يَوْمَا الْعُطْلَةِ الْأُسْبُوعِيَّةِ هُما ..... و .....

2/ أَكْمِلْ مَلْءَ الْجَدْوَلِ:

الْأَمْسُ	الْيَومُ	الْغَدُ
.....	الِاثْنَيْنُ	.....
.....	.....	الْأَحَدُ
الْخَميسُ	.....	.....

وضعيات جمع و طرح

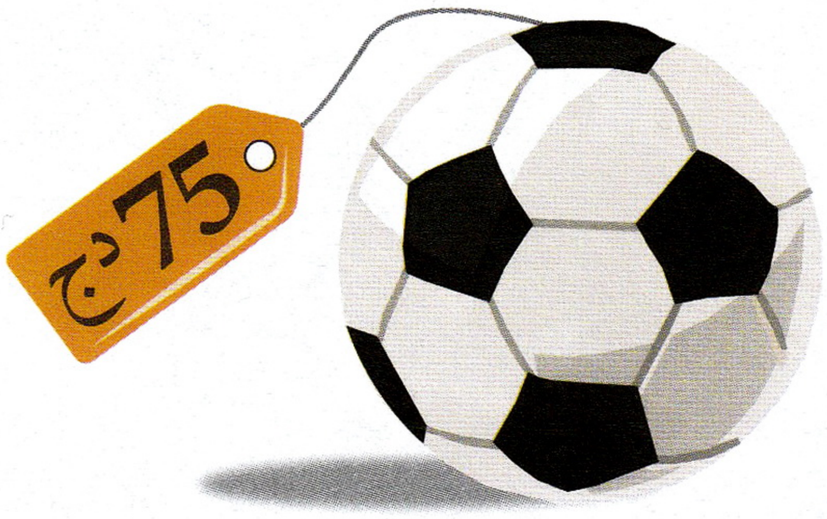

1/ لِشِراءِ هَذِهِ الْكُرَةِ يَجِبُ أَنْ أَدْفَعَ:

- قِطْعَةً مِنْ 50 دينارًا ☐
- قِطْعَةً مِنْ 20 دينارًا ☐
- قِطْعَةً مِنْ 10 دَنانيرَ ☐
- قِطْعَةً مِنْ 5 دَنانيرَ ☐

2/ في الْحافِلَةِ 47 راكِبًا.
نَزَلَ في الْمَحَطَّةِ 23 راكِبًا ولَمْ يَصْعَدْ أَحَدٌ.
كَمْ صارَ عَدَدُ الرُّكَّابِ؟

3/ اِشْتَرَتْ لَيْلى قَلَمًا بـ 23 دينارًا وَمِمْحاةً بـ 15 دينارًا.
ما هو ثَمَنُ الْمُشْتَرَياتِ؟

المجسمات، المكعب، البلاطة

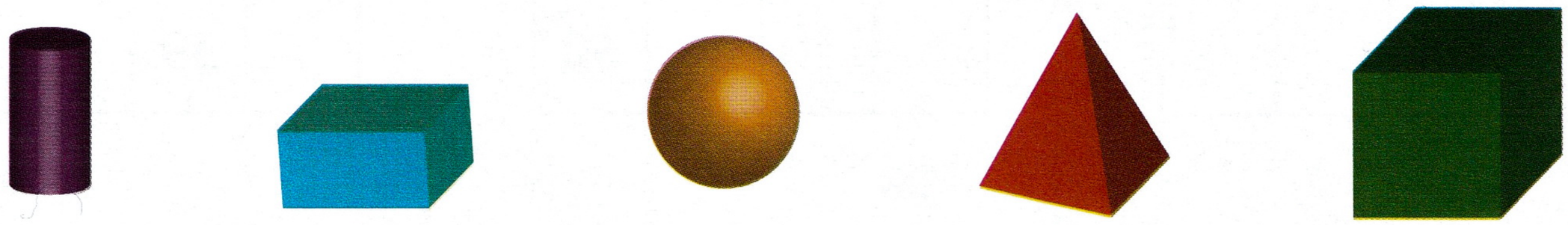

1/ اِرْبِطْ كُلَّ مُجَسَّمٍ بِاسْمِهِ:

كُرَةٌ　　بَلاطَةٌ قائِمَةٌ　　مُكَعَّبٌ　　أُسْطُوانَةٌ　　هَرَمٌ

2/ ضَعْ عَلامَةَ ✓ أَمامَ الْعِبارَةِ الصَّحيحَةِ:

الْكُرَةُ تَتَدَحْرَجُ ☐

الْمُكَعَّبُ يَتَدَحْرَجُ ☐

الْبَلاطَةُ الْقائِمَةُ لَها وُجوهٌ مُسْتَوِيَةٌ ☐

كُلُّ وُجوهِ الْأُسْطُوانَةِ مُسْتَوِيَةٌ ☐

3/

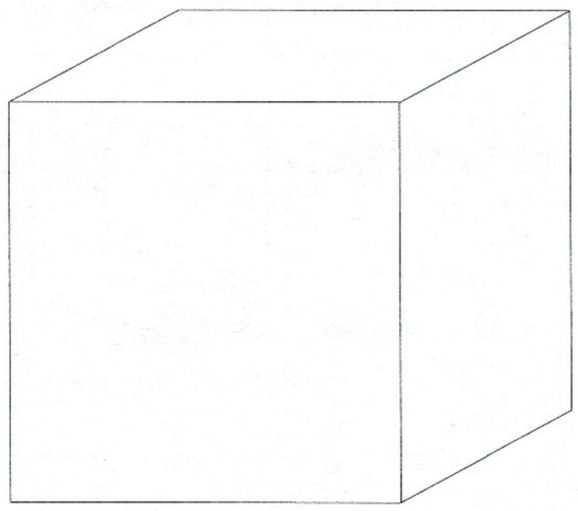

مَرِّرْ على الْأَحْرُفِ بِالْأَحْمَرِ

لَوِّنِ الْأَوْجُهَ بِالْأَصْفَرِ

ضَعْ نِقاطًا خَضْراءَ على الرُّؤوسِ

اِبْحَثْ عَنْ بَلاطَةٍ قائِمَةٍ في مُحيطِكَ ثُمَّ أَكْمِلْ:

لِلْبَلاطَةِ الْقائِمَةِ ..... وُجوهٍ و .....رُؤوسٍ و ..... حَرْفًا

4/ مَنْ أَنا ؟

عِنْدي 6 وُجوهٍ مُتَشابِهَةٍ، مَنْ أَنا ؟ .....

لا أَمْلِكُ وُجوهًا و أَتَدَحْرَجُ، مَنْ أَنا ؟ .....

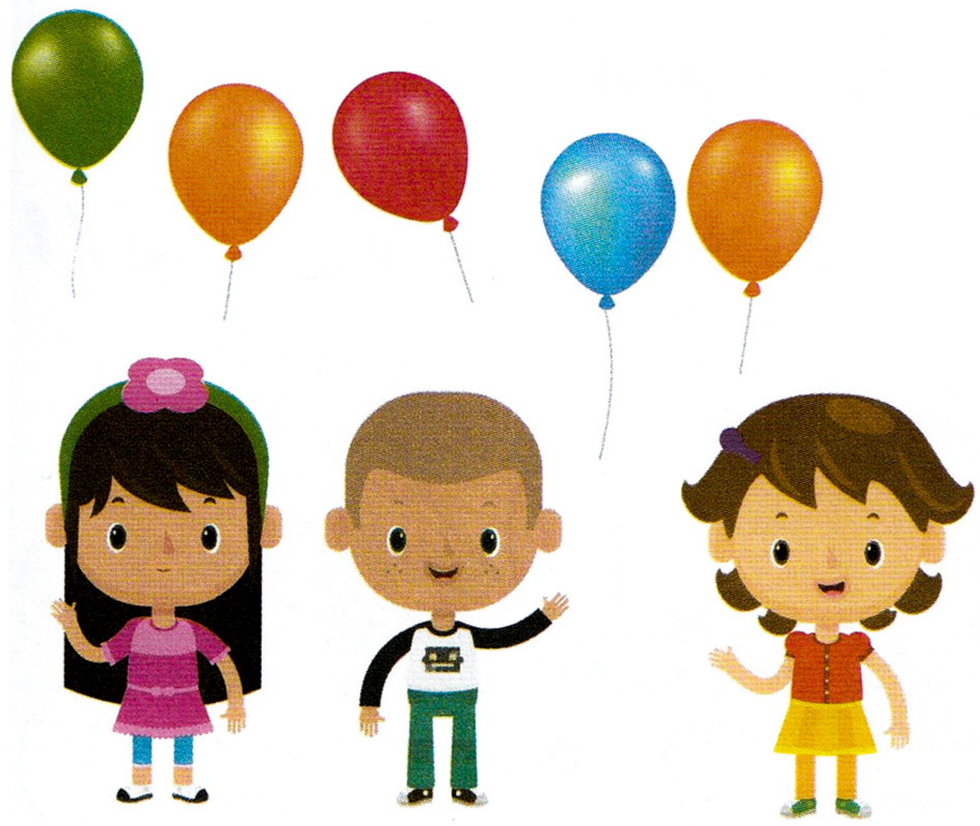

1/ اِرْبِطْ بالُونًا لِكُلِّ طِفْلٍ:

ضَعْ عَلامَةَ ✓ أَمامَ الْعِبارَةِ الصَّحيحَةِ:

- ◯ عَدَدُ الْبالُونات بِقَدْرِ عَدَدِ الأَطْفالِ.
- ◯ عَدَدُ الْبالُونات أَكْثَرُ مِنْ عَدَدِ الأَطْفالِ.
- ◯ عَدَدُ الْبالُونات أَقَلُّ مِنْ عَدَدِ الأَطْفالِ.

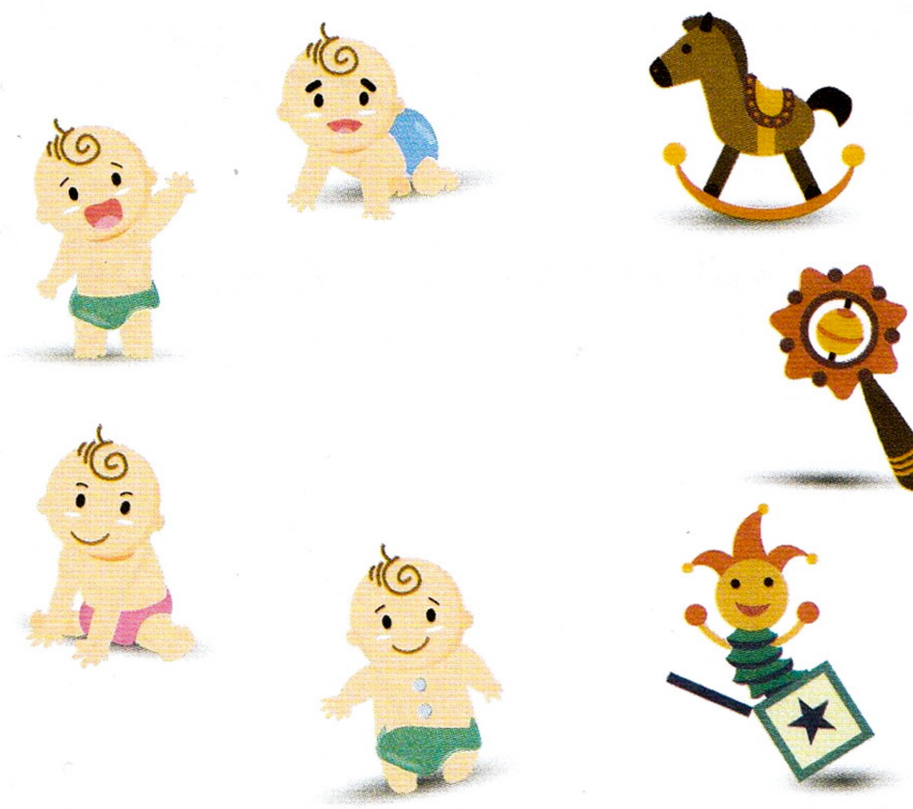

2/ اِرْبِطْ لُعبَةً لِكُلِّ صَبِيٍّ:

ضَعْ عَلامَةَ ✓ أَمامَ العِبارَةِ الصَّحيحَةِ:

- ◯ عَدَدُ اللُّعَبِ بِقَدْرِ عَدَدِ الصِّبْيانِ.
- ◯ عَدَدُ اللُّعَبِ أَكْثَرُ مِنْ عَدَدِ الصِّبْيانِ.
- ◯ عَدَدُ اللُّعَبِ أَقَلُّ مِنْ عَدَدِ الصِّبْيانِ.

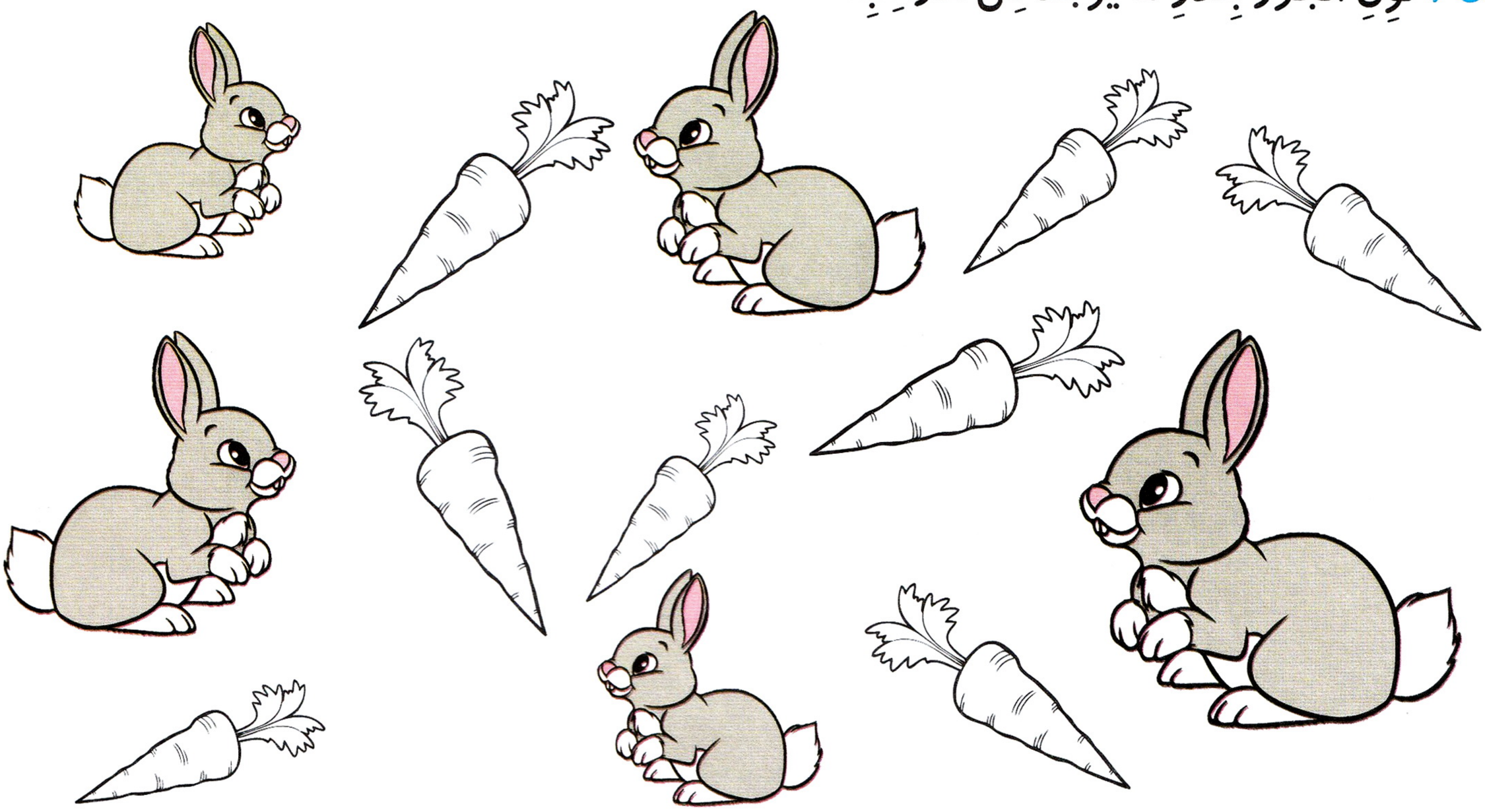

3/ لَوِّنِ الْجَزَرَ بِقَدْرِ ما يوجَدُ مِنَ الْأَرانِبِ:

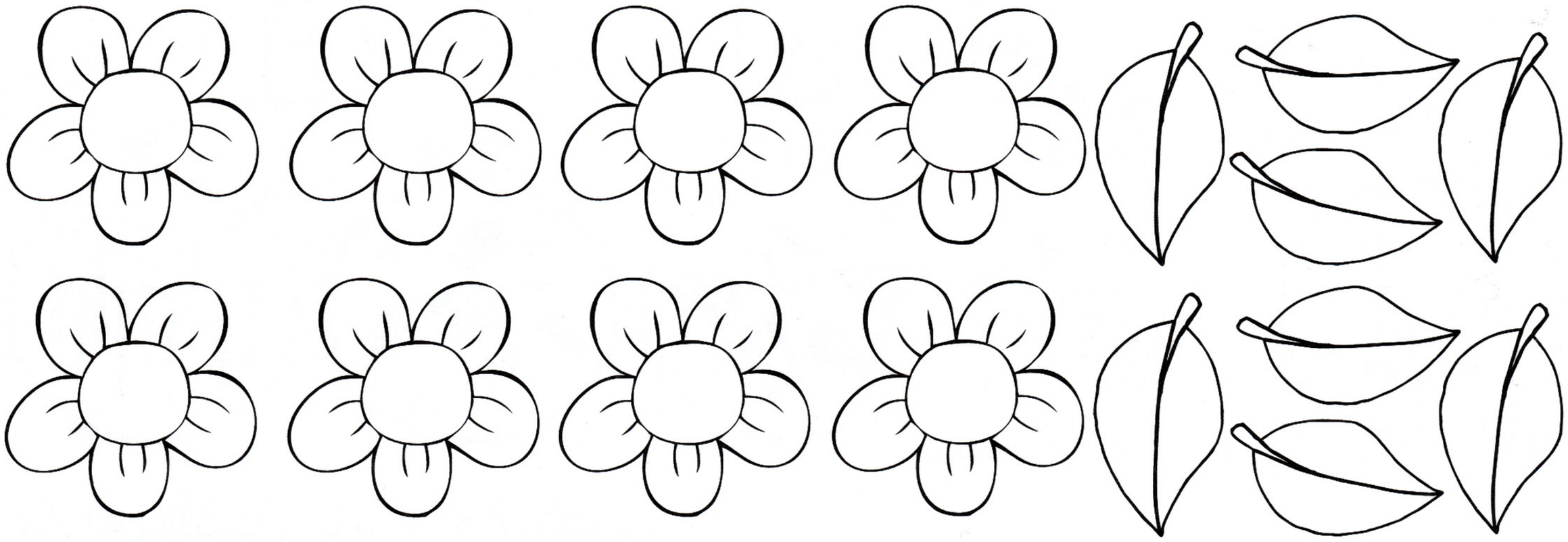

4/ لَوِّن 4 أوْرَاقٍ ثُمَّ لَوِّن أَزْهَارًا أَكْثَرَ مِمَّا لوَّنْتَ من الْأَوْراقِ:

5/ لَوِّنْ 5 أزْهارٍ ثُمّ لَوِّن فَرَاشَاتٍ أَقلَّ مِمَّا لوَّنْتَ من الْأَزْهارِ:

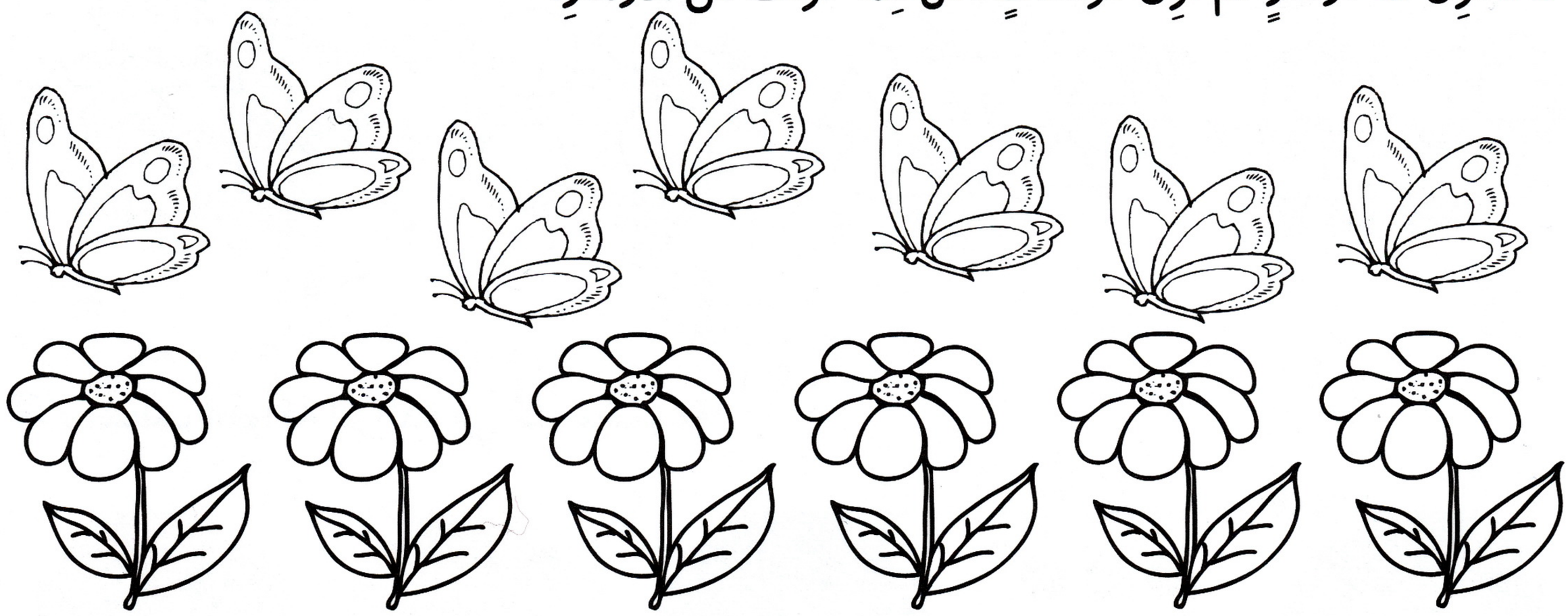

6/ أَكْمِل رسْمَ حَبّاتِ الْمَوْزِ بِقَدْرِ عَدَدِ الْقرَدَةِ:

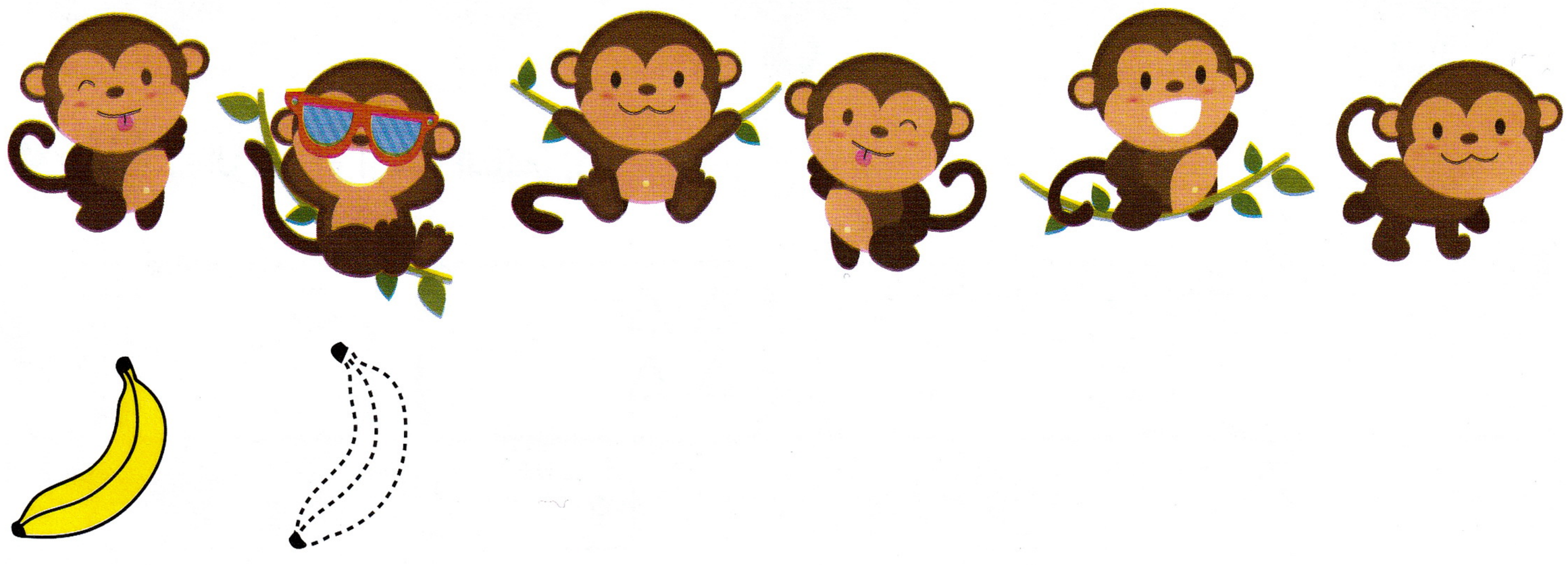

تعيين مواقع في الفضاء

يمين - يسار

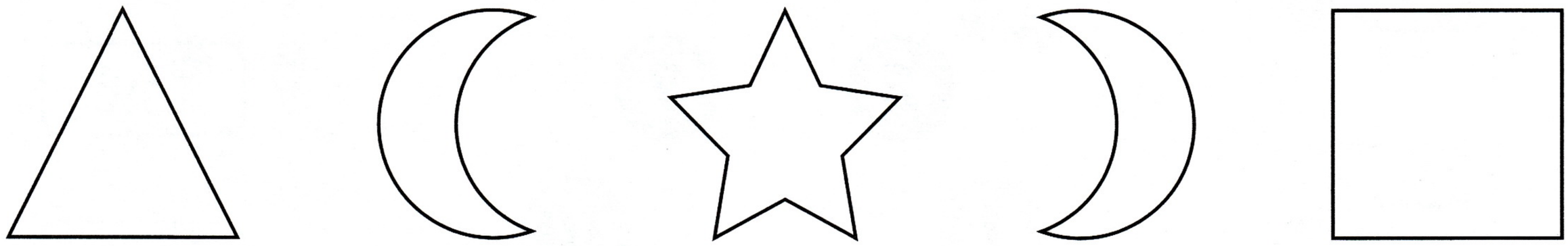

1/ لَوِّنْ بِالْأَخْضَرِ الْهِلالَ الَّذي يَقَعُ يَمِينَ النَّجْمَةِ، لَوِّنْ بِالْأَحْمَرِ الْهِلالَ الَّذي يَقَعُ يَسَارَ النّجْمَةِ:

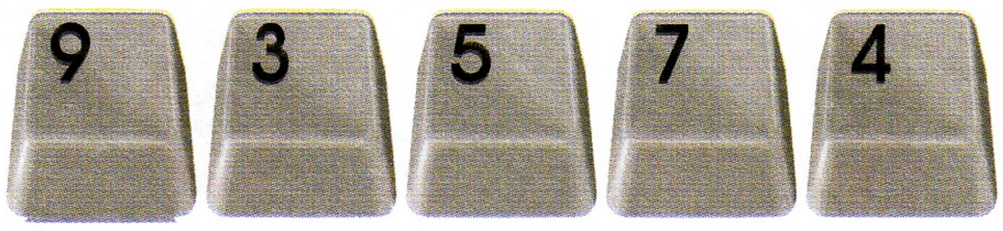

2/ اَكْمِلْ حَسْبَ الشَّكْلِ:

4 يَمين .....

3 يَسار .....

..... يَمين 3

..... يَسار 3

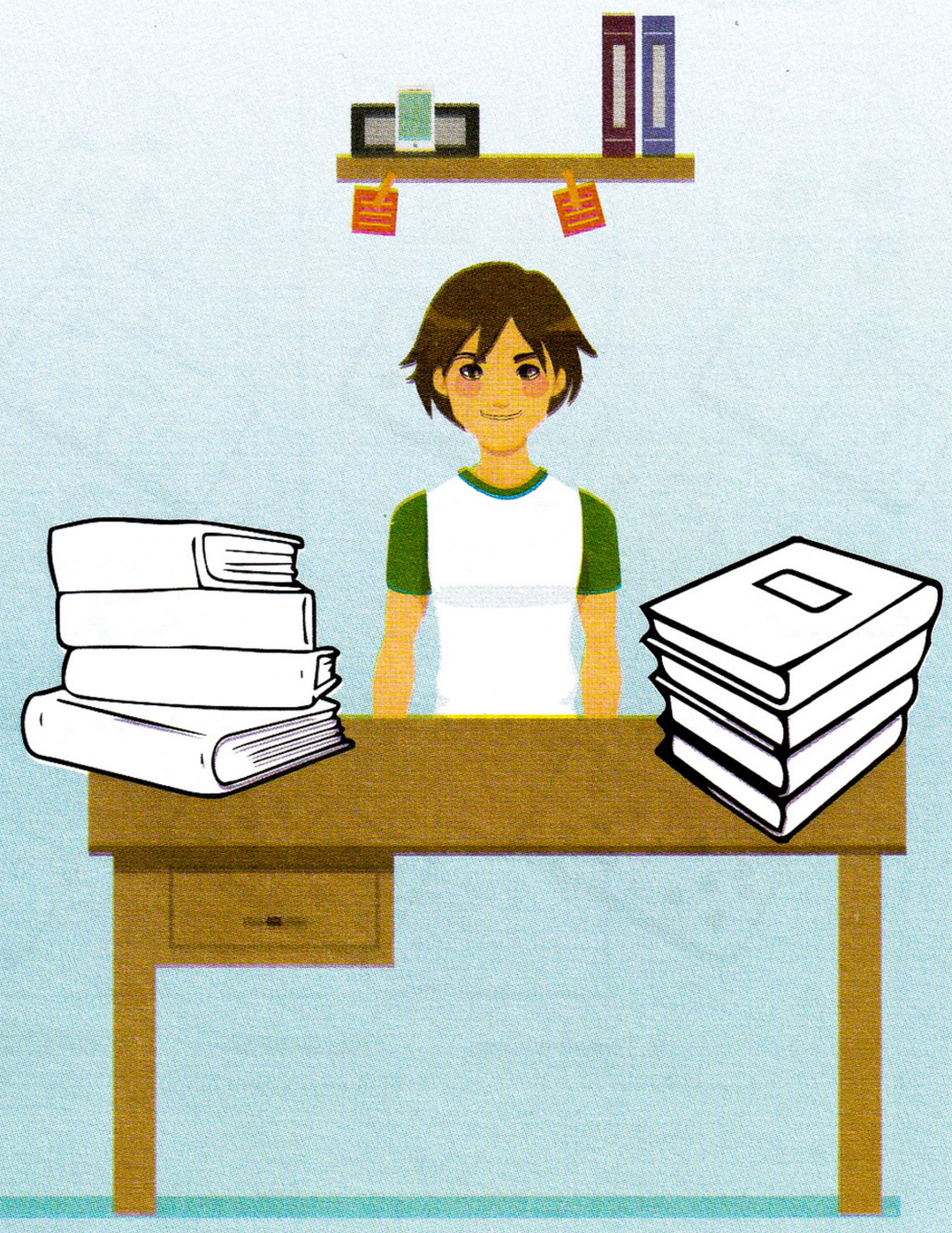

3/ لَوِّنِ الْكُتُبَ الَّتي تَقَعُ يَمينَ الْوَلَدِ بِالْأَزْرَقِ لَوِّنِ الْكُتُبَ الَّتي تَقَعُ يَسَارَ الْوَلَدِ بِالْأَصْفَرِ:

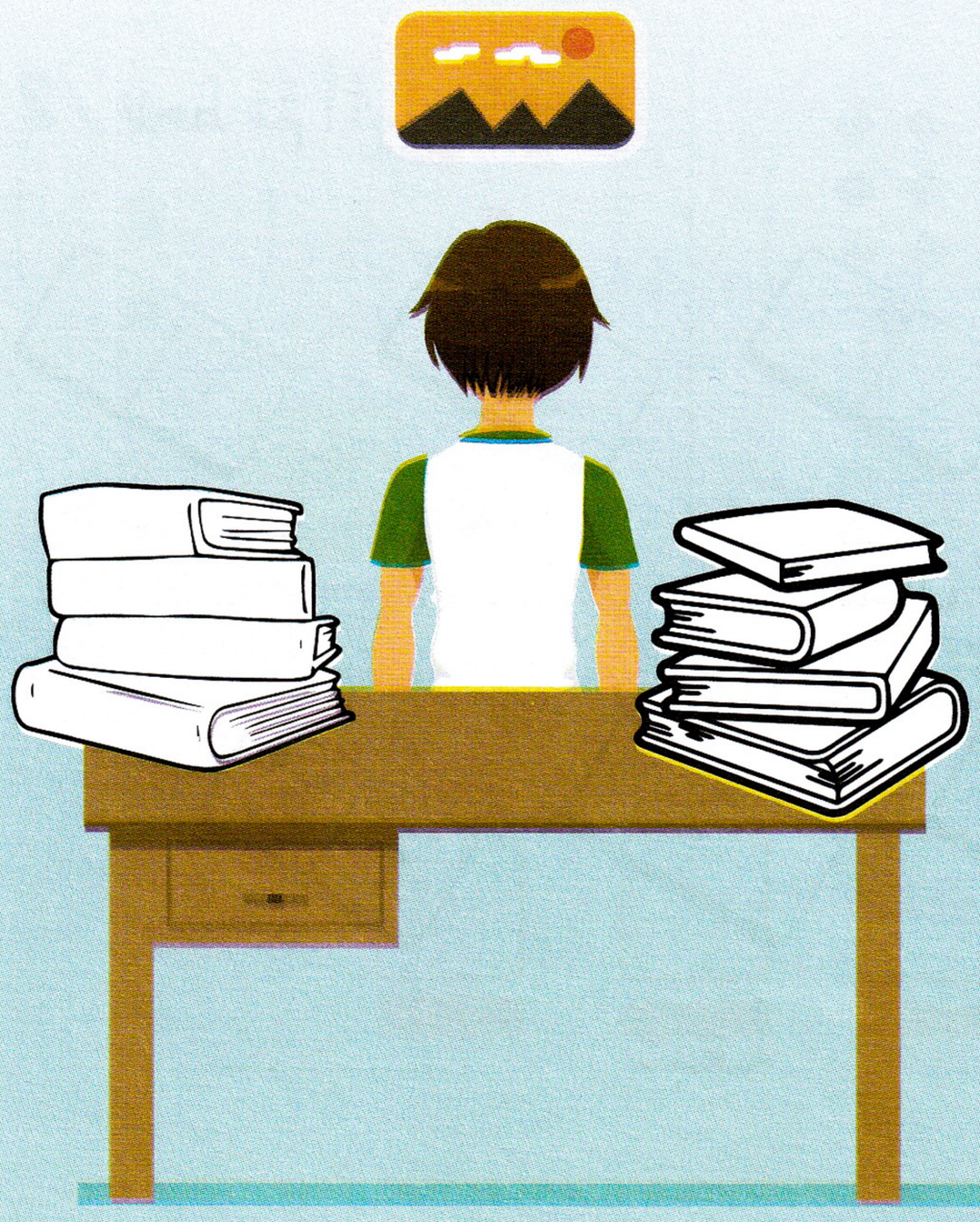

4/ لَوِّنِ الْكُتُبَ الَّتي تَقَعُ يَمينَ الْوَلَدِ بِالْأَخْضَرِ لَوِّنِ الْكُتُبَ الَّتي تَقَع يَسَارَ الْوَلَدِ بِالْأَحْمَرِ:

مقارنة أطوال

أقصر من - أطول من

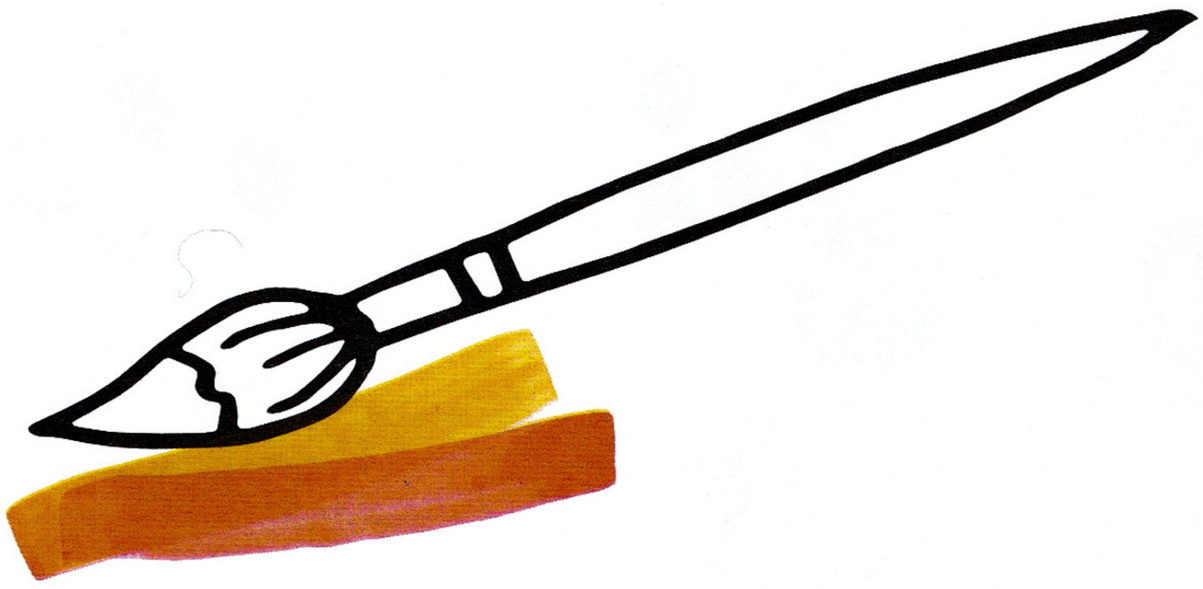

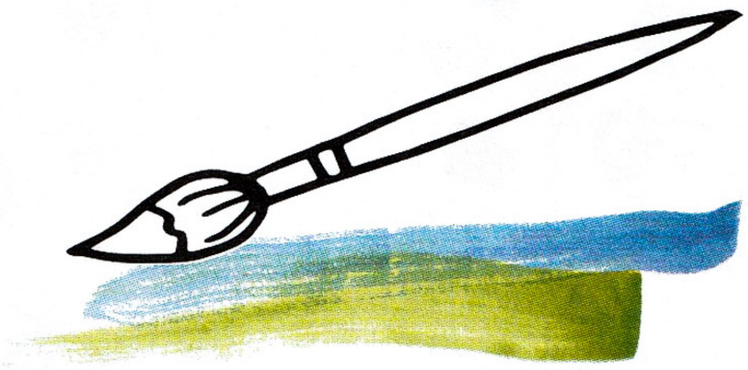

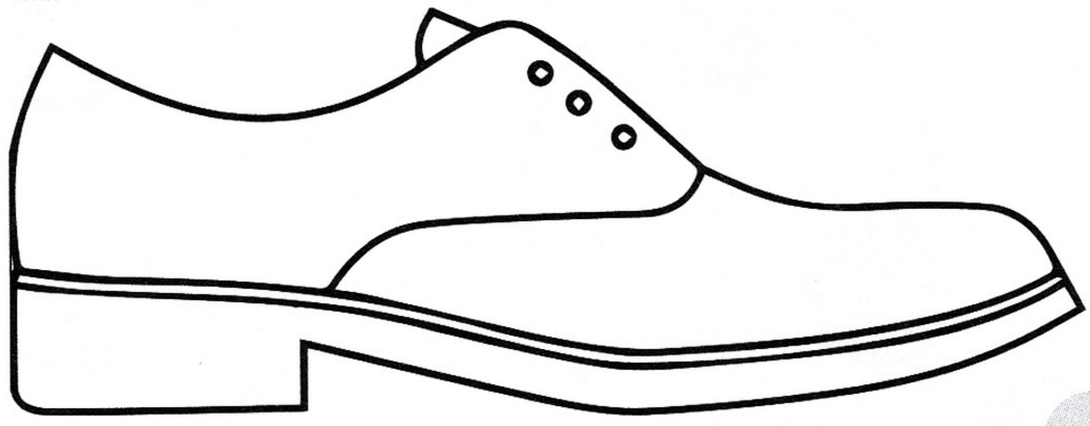

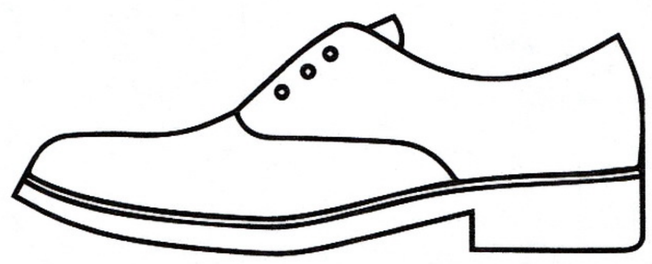

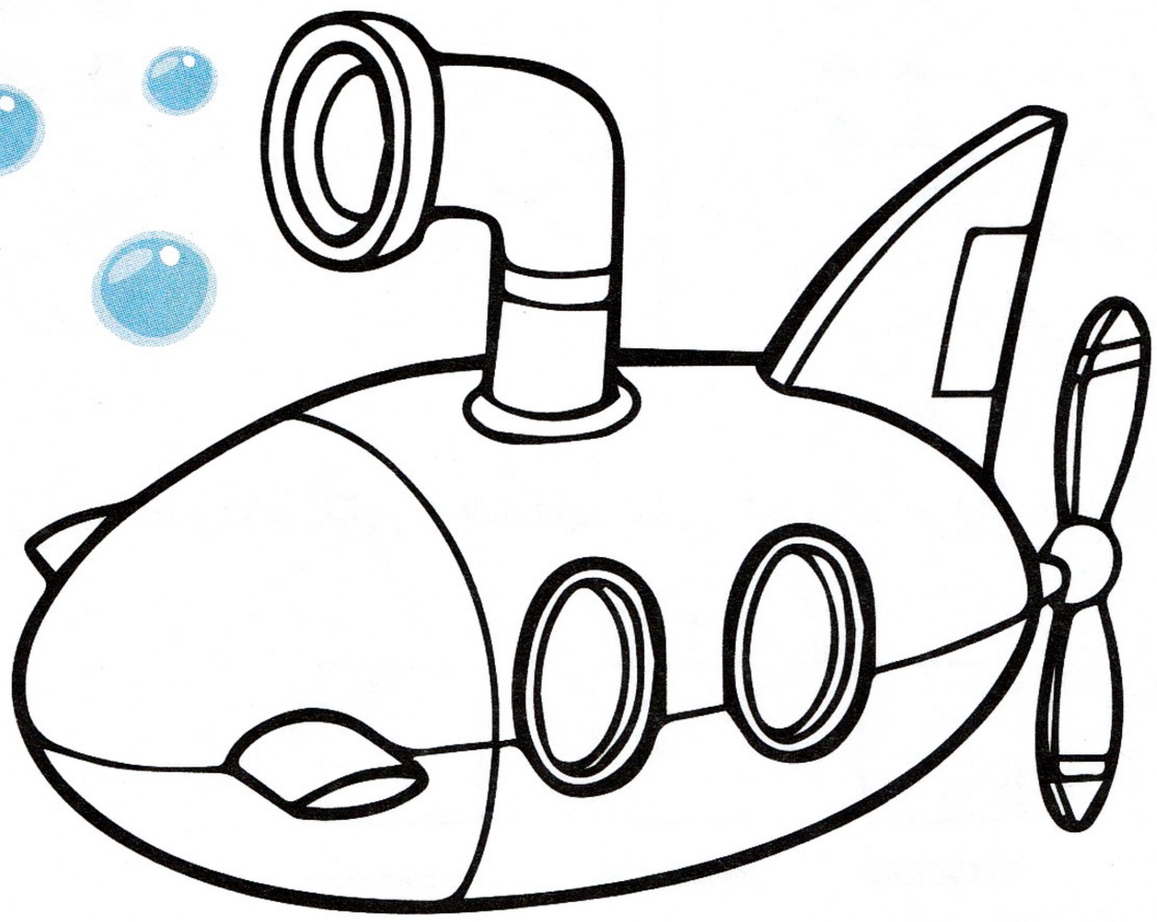

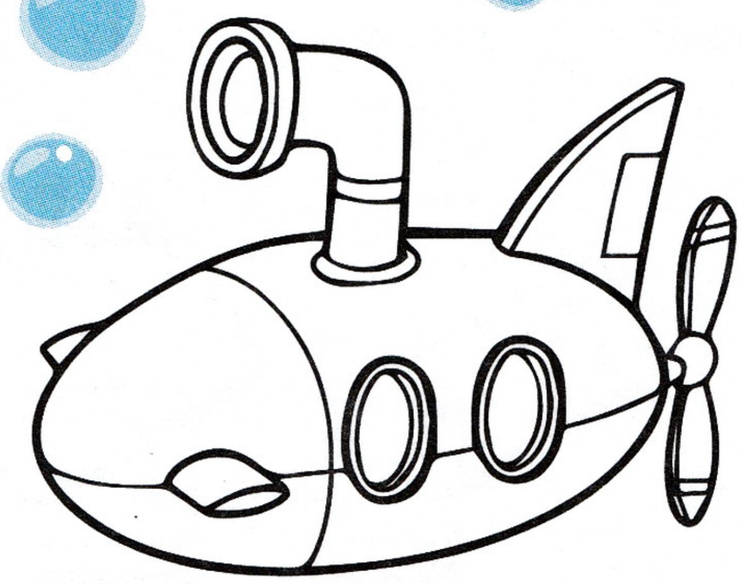

1/ لَوِّنْ أَطْوَلَ جِسْمٍ:

2/ رَتِّبِ الْأَقْلامَ الْمُلَوَّنَةَ مِنَ الْأَقْصَرِ إلى الْأَطْوَلِ بِاسْتِعْمالِ الْأَرْقامِ

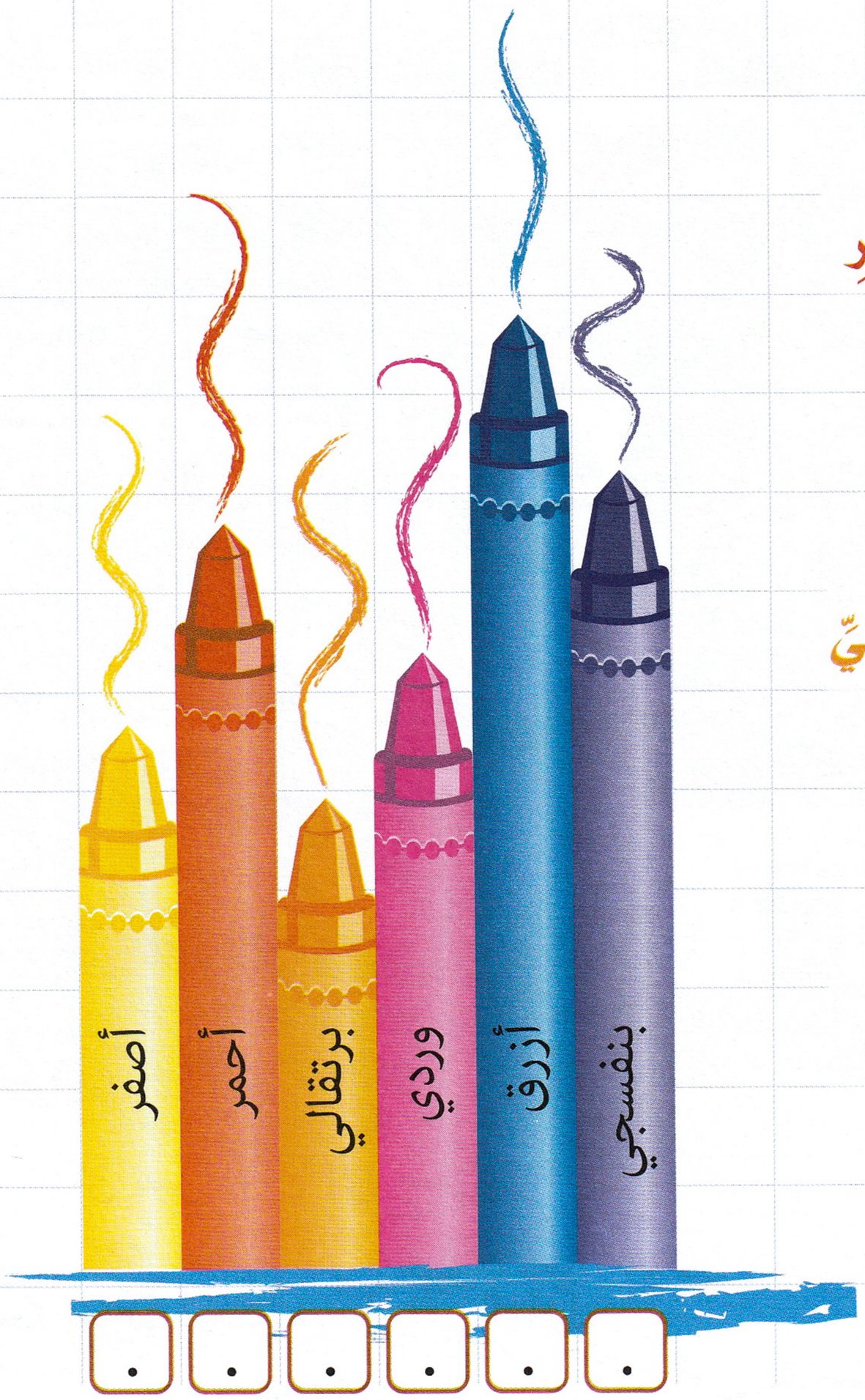

- لَوِّنِ الْبِطاقاتِ الصَّحيحَةَ

الْقَلَمُ الْوَرْدِيُّ	أَطْوَلُ مِنَ / أَقْصَرُ مِنَ	الْقَلَمِ الْأَحْمَرِ
الْقَلَمُ الْأَصْفَرُ	أَطْوَلُ مِنَ / أَقْصَرُ مِنَ	الْقَلَمِ الْبُرْتُقالِيِّ
الْقَلَمُ الْبَنَفْسَجِيُّ	أَطْوَلُ مِنَ / أَقْصَرُ مِنَ	الْقَلَمِ الْأَزْرَقِ

3/ لَوِّنِ الْقَلَمَيْنِ اللَّذَيْنِ لَهُما نَفْسُ الطُّولِ:

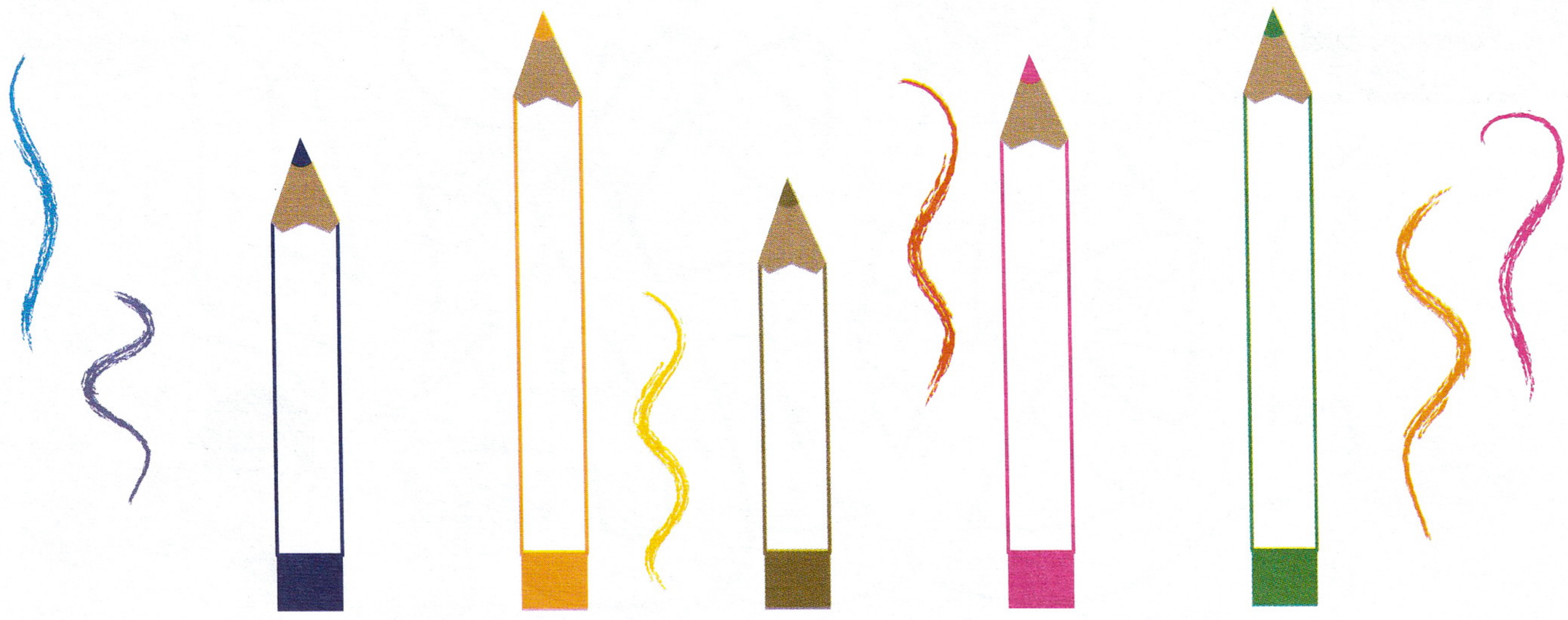

4/ لاحِظْ مَسْلَكَ كُلٍّ مِنْ رائِدَ و أَمينَ لِلْوصولِ إلى الْمَدْرَسَةِ:

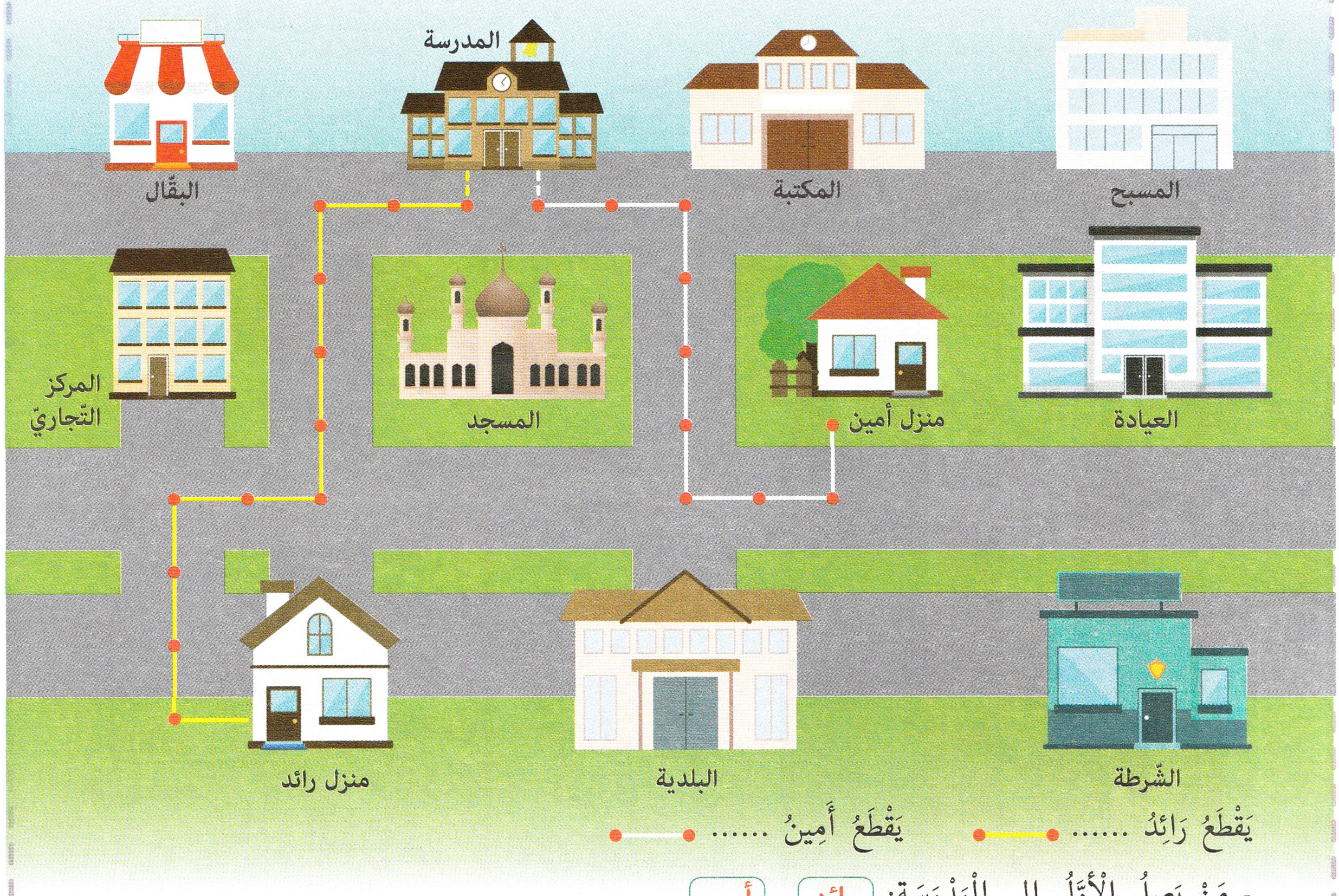

- مَنْ يَصِلُ الْأَوَّلُ إلى الْمَدْرَسَةِ: رائد أمين

5/ ساعِدْ مَهْدي لِيصِلَ إلى الْمَنْزِلِ:

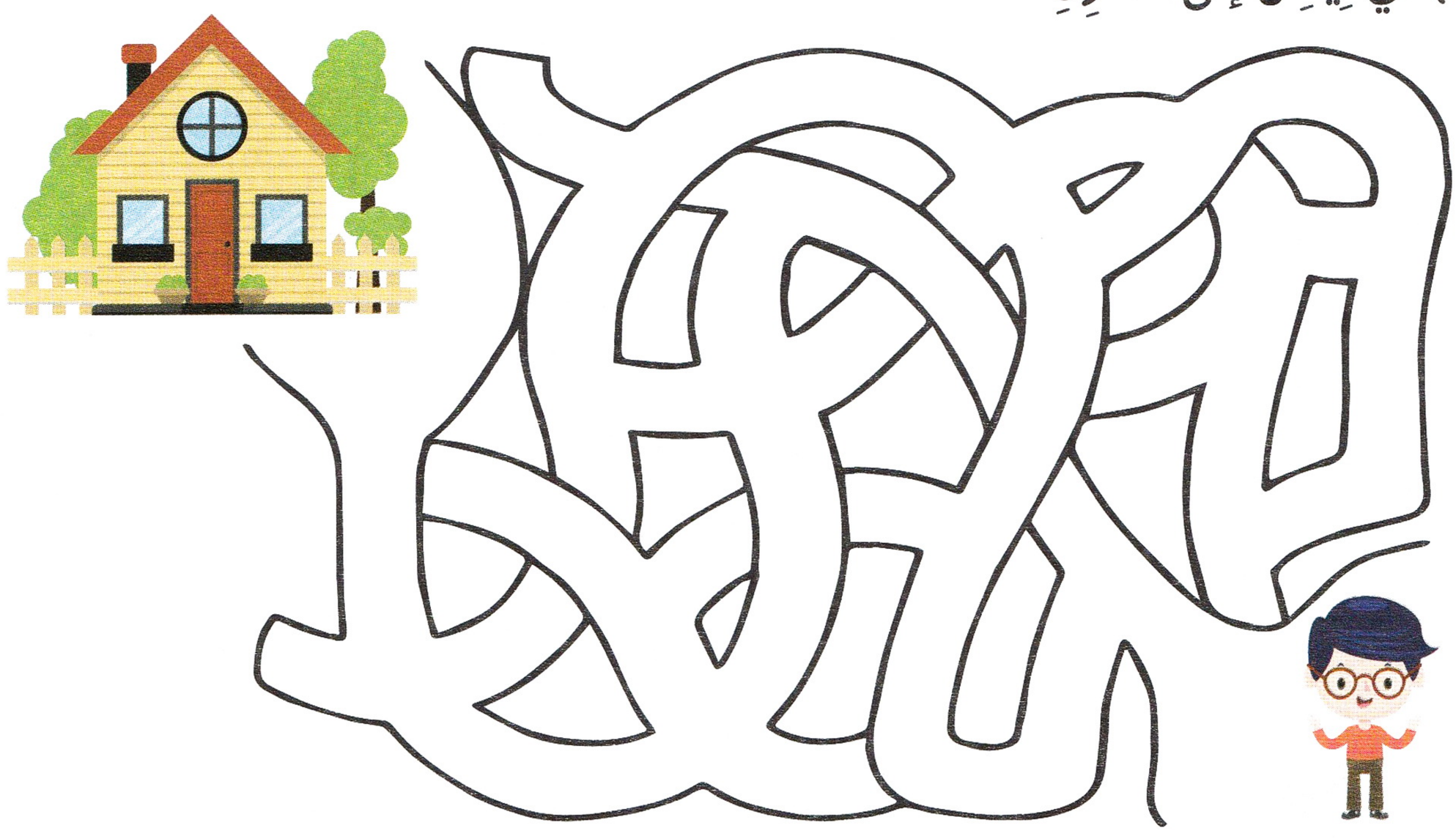

فوق - تحت - على - أعلى - أسفل

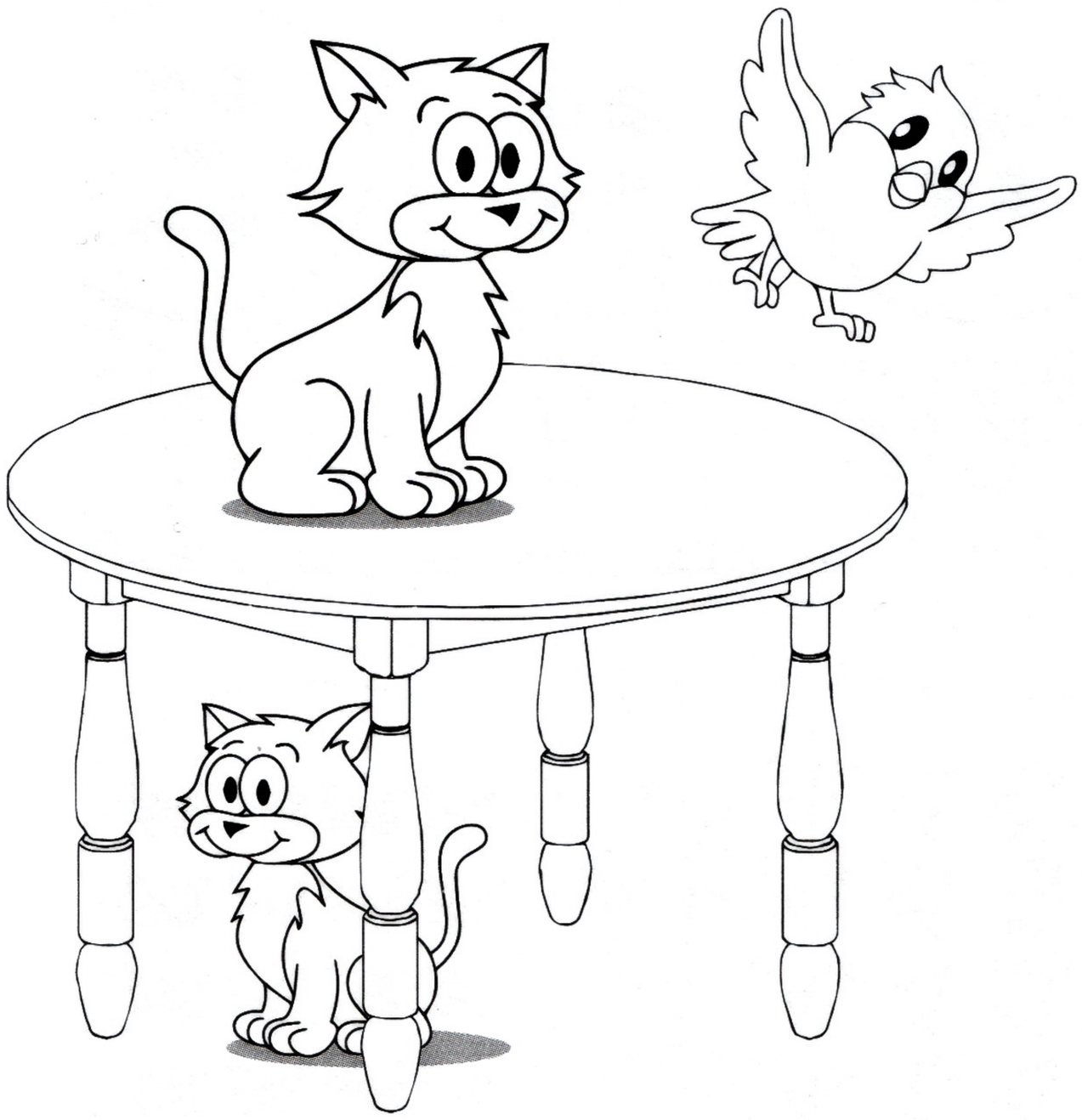

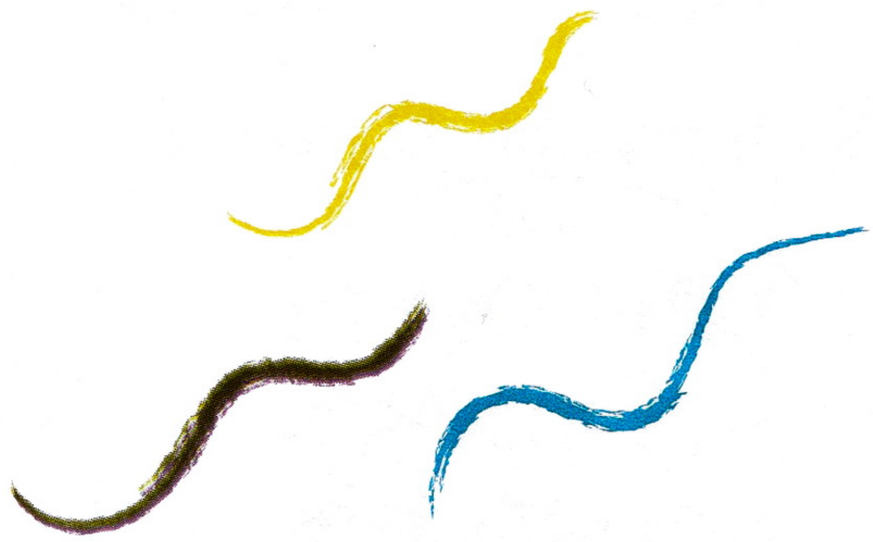

1/ لَوِّن ما:

- على الطّاوِلَةِ بِالْبُنِّيِّ.
- فَوْقَ الطّاوِلَةِ بِالْأَزْرقِ.
- تَحْتَ الطَّاوِلَةِ بِالْأصْفَرِ.

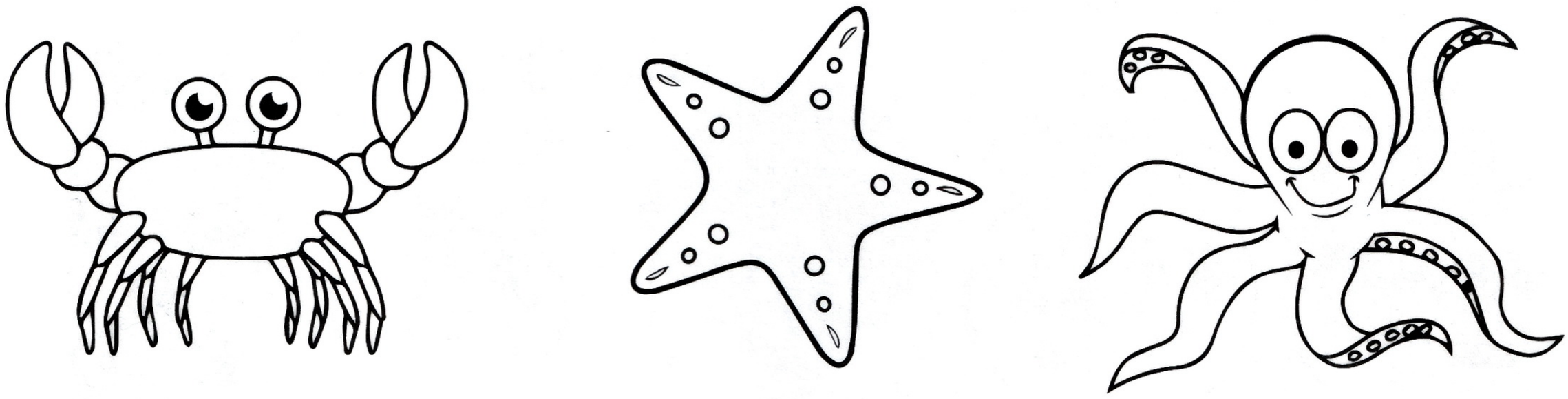

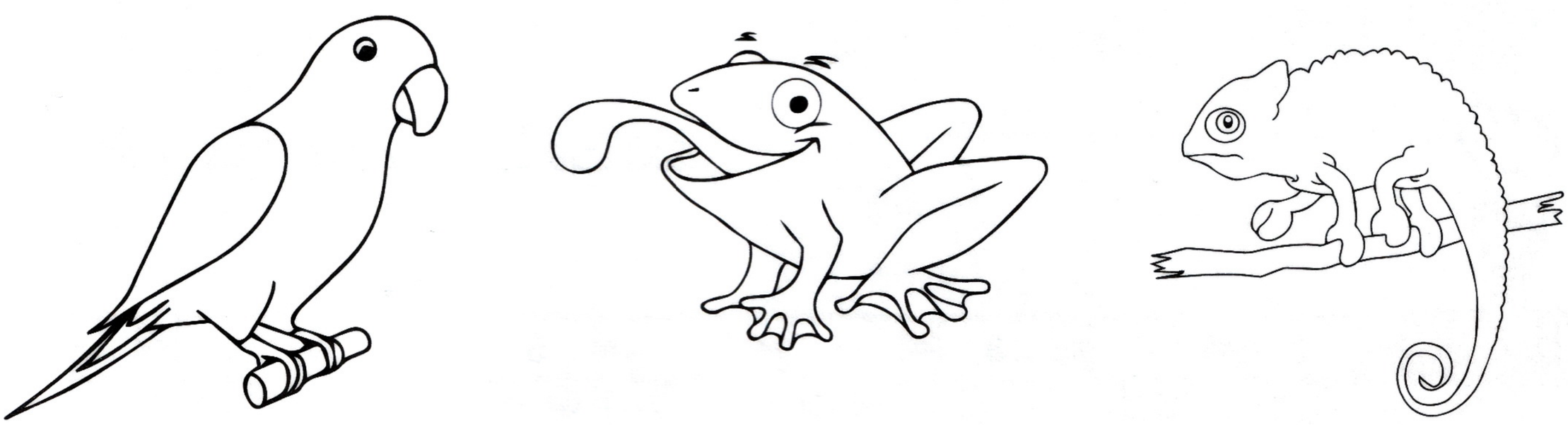

2/ لَوِّنِ الْحَيَواناتِ أَعْلى الْخَطِّ بِالْأَحْمَرِ وَأَسْفَلَ الْخَطِّ بِالْأَخْضَرِ.

تعيين مواقع في الفضاء

أمام - وراء - بجانب - مقابل - بين

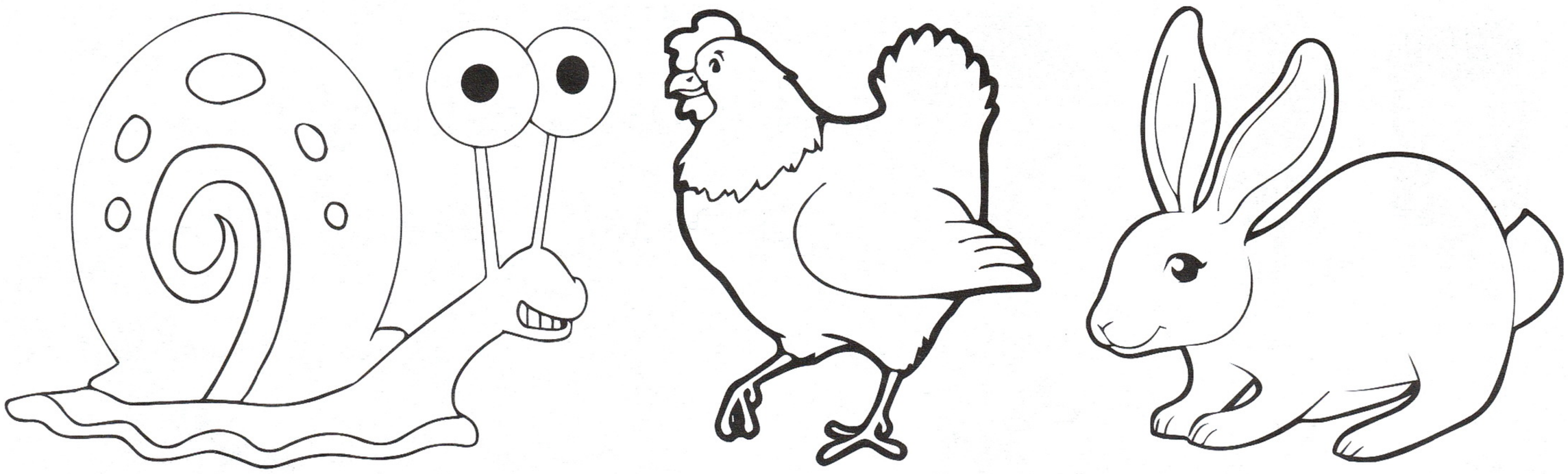

1/ لَوِّنْ ما يُوجَد **وَراءَ** الدَّجاجَةِ بِالْبُنِّيِّ، و ما يُوجَد **أَمامَها** بِالْأَصْفَرِ:

2/ لَوِّنْ ما يُوجَد بَيْنَ النَّجْمَةِ و الْهِلالِ:

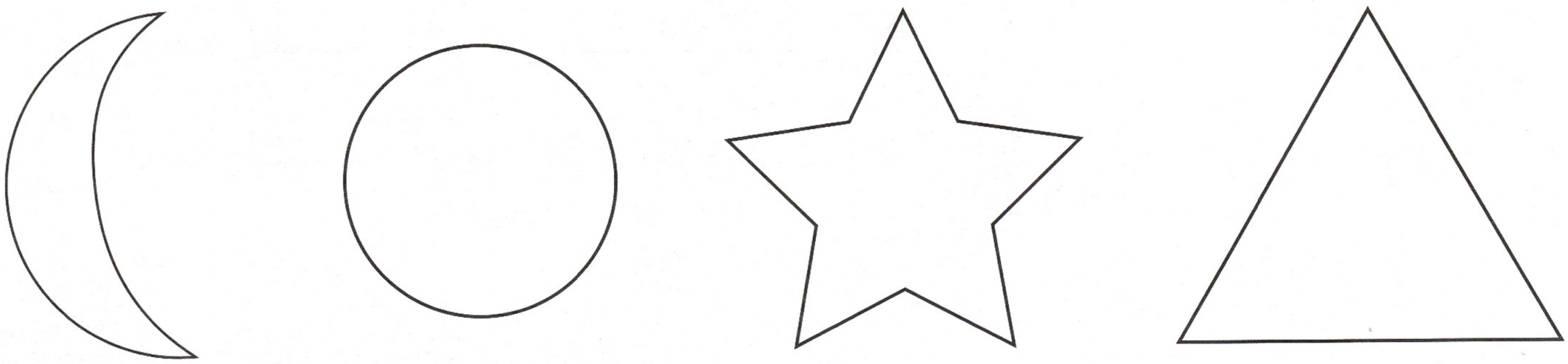

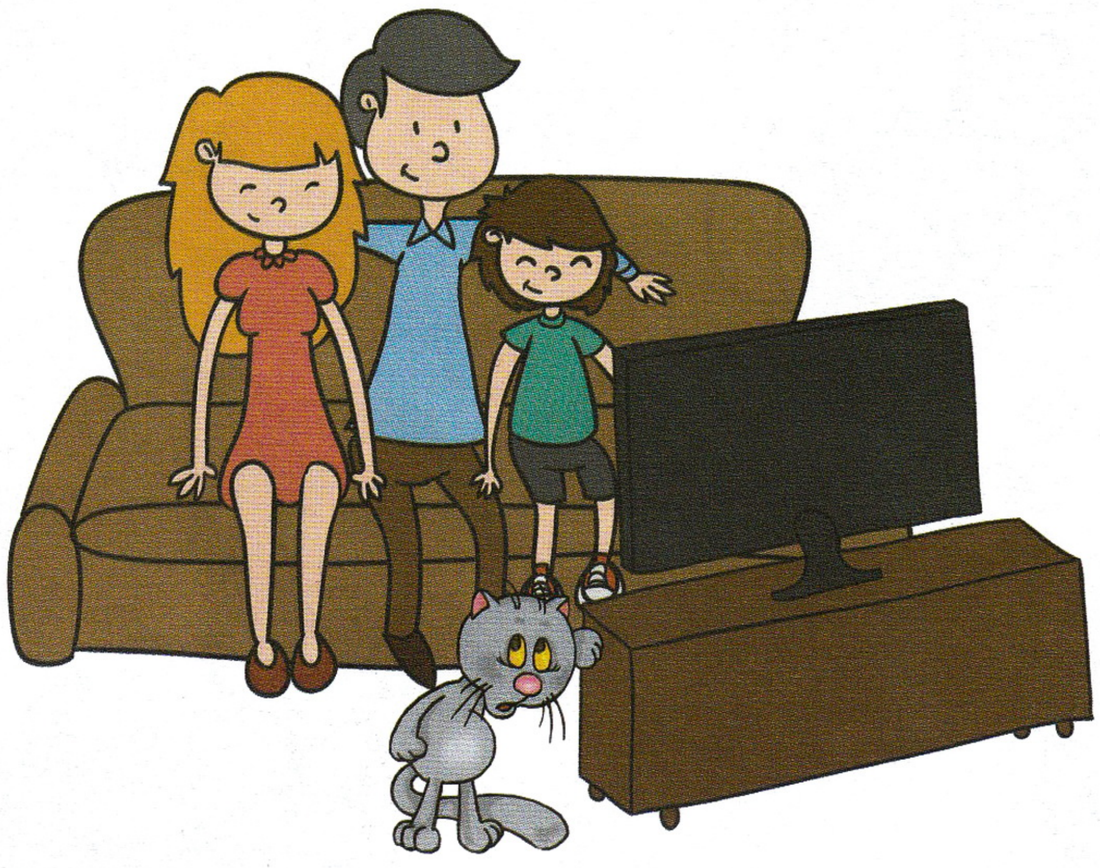

3/ ضَعْ علامَة ✓ أَمامَ الْعِبارَةِ الصَّحِيحَة:

- التِّلْفازُ مُقابِل الْعائِلَة
- الْوَلَدُ بِجانِبِ الْأُمِّ
- الْوَلَدُ بِجانِبِ الْأَبِ
- الْوَلَدُ بَيْنَ الْأَبِ والْأُمِّ