المستوى: تحضيري

الاسم واللقب: _____ مدرسة: _____

_____

السنة الدراسية: _____

تقويم في مادة الرياضيات

التمرين الأول:

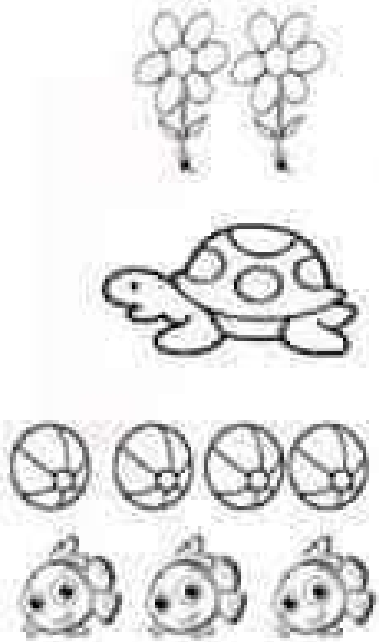

إربط العدد بما يناسبه

1 .

2 .

3 .

4 .

التمرين الثاني:

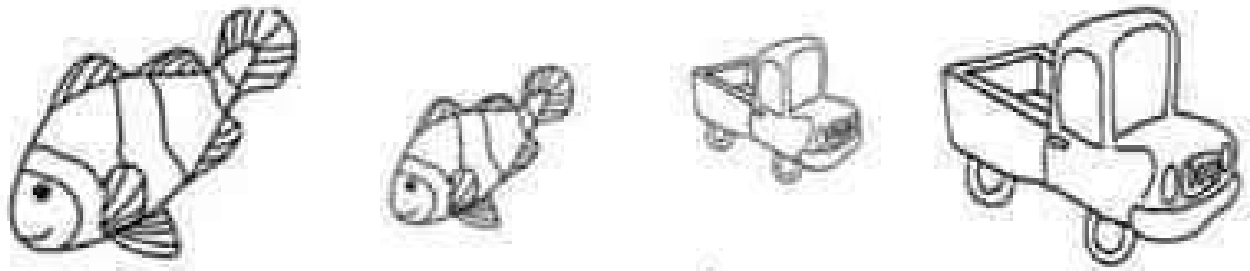

لون الكبير بالأحمر و الصغير بالأزرق

التمرين الثالث:

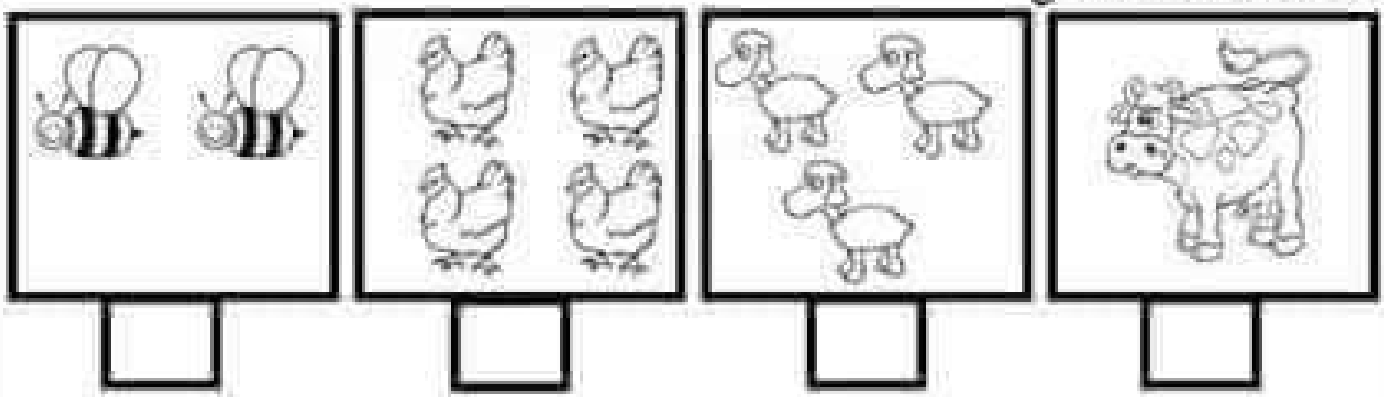

أكمل

الاسم

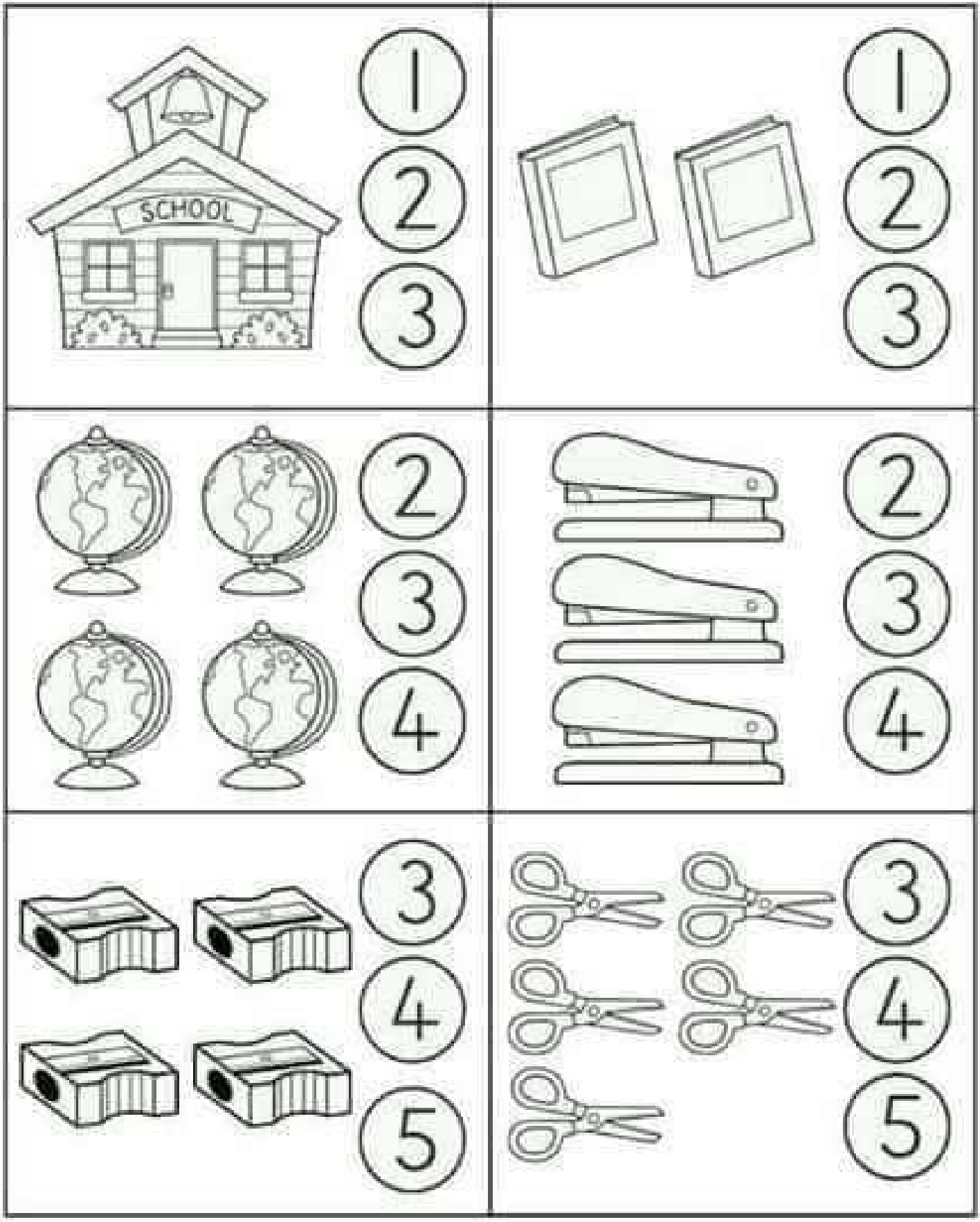

أحسب ثم ألون القرص المناسب

[illegible]	تقييم مكتسبات الأطفال في الكفاءة الرياضي المنطقي	[illegible]
[illegible]	التقويم التشخيصي	[illegible]

تمرين 1

-1-

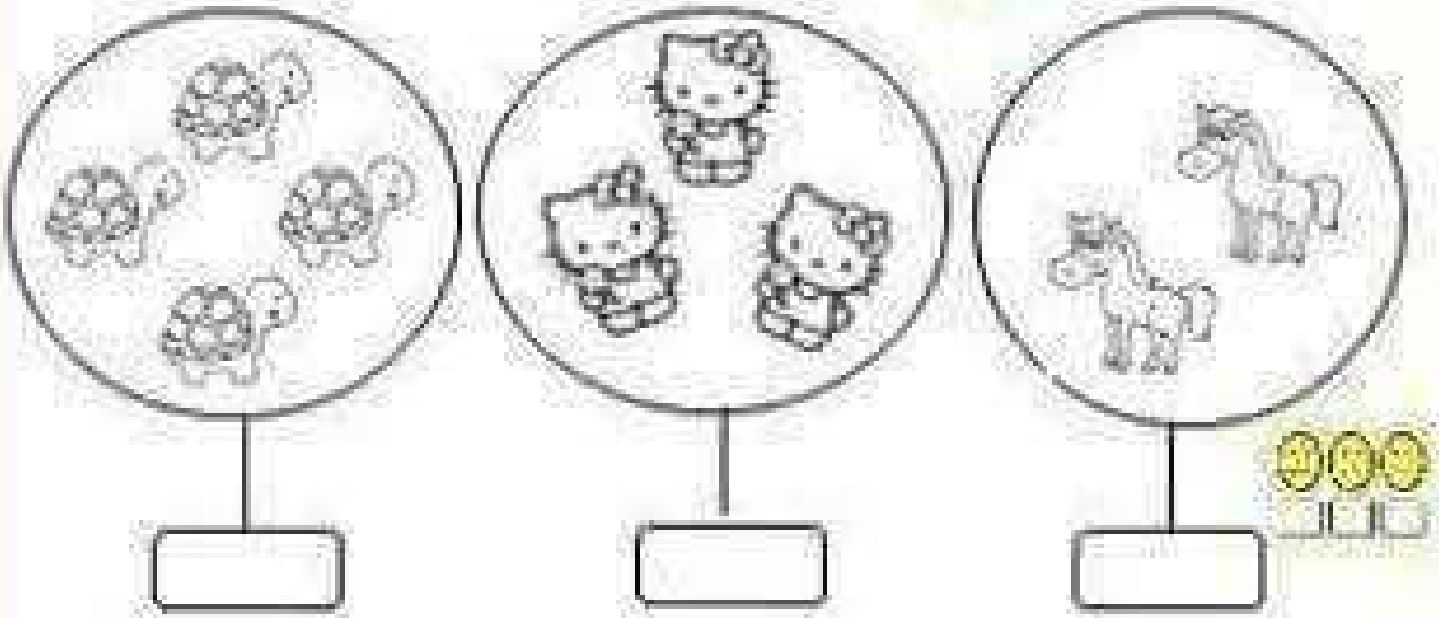

أرسم نقاطا على قدر عناصر كل مجموعة:

-2- أربط المجموعات التي لها نفس عدد العناصر ببعضها :

تمرين 1

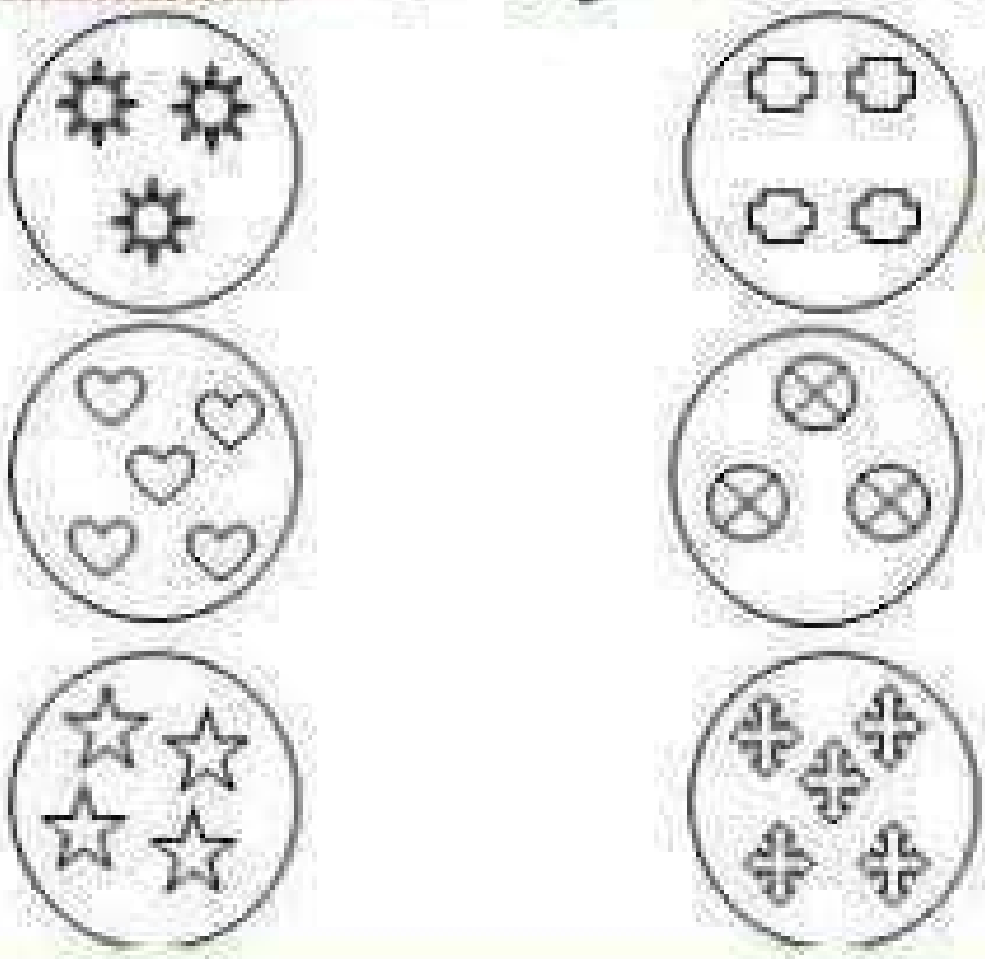

اسم التلميذ(ة) : ..... مدرسة: ..... - .....

المستـــوى : قسم التحضيري (...) ...20 / ...20

التاريـخ : .... / .... / 20

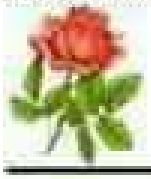

اربط ثم لون:

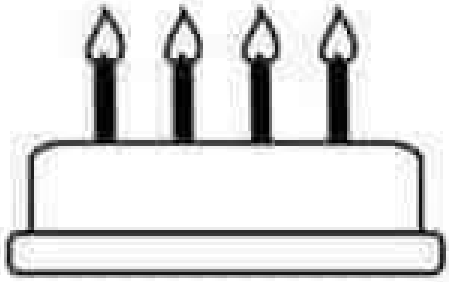

2

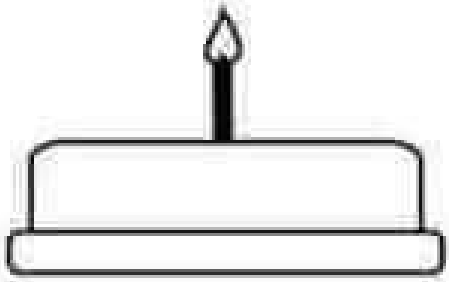

4

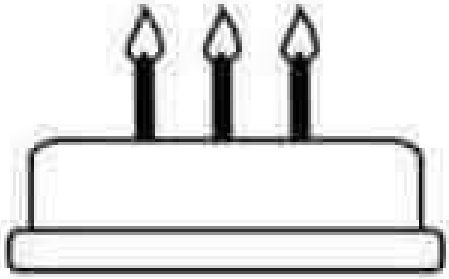

5

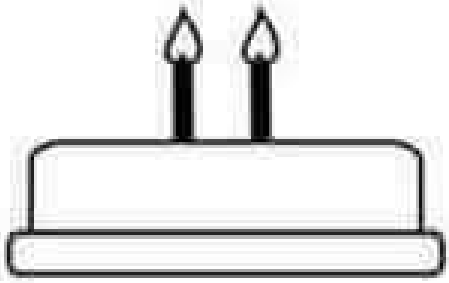

1

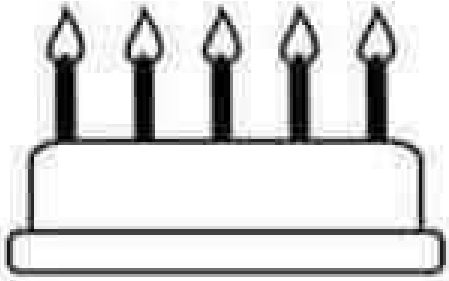

3

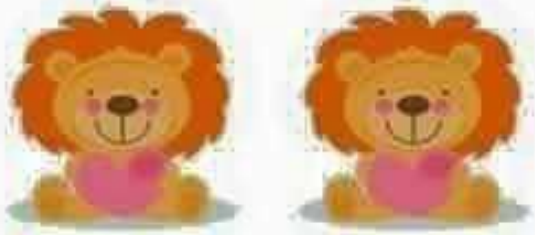

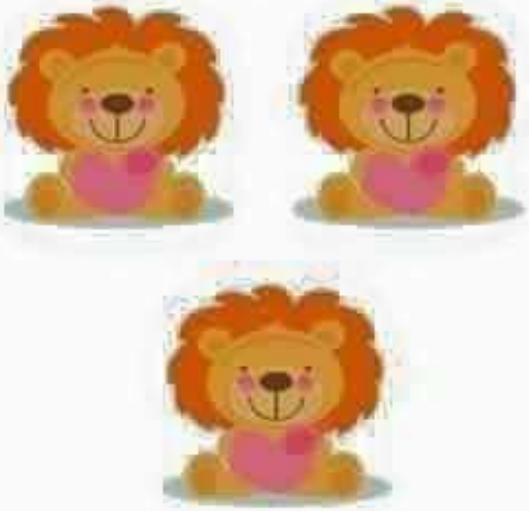

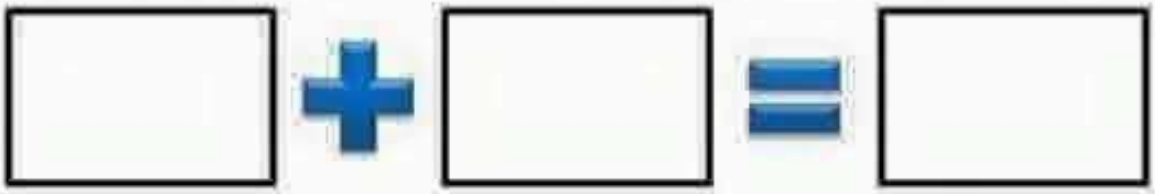

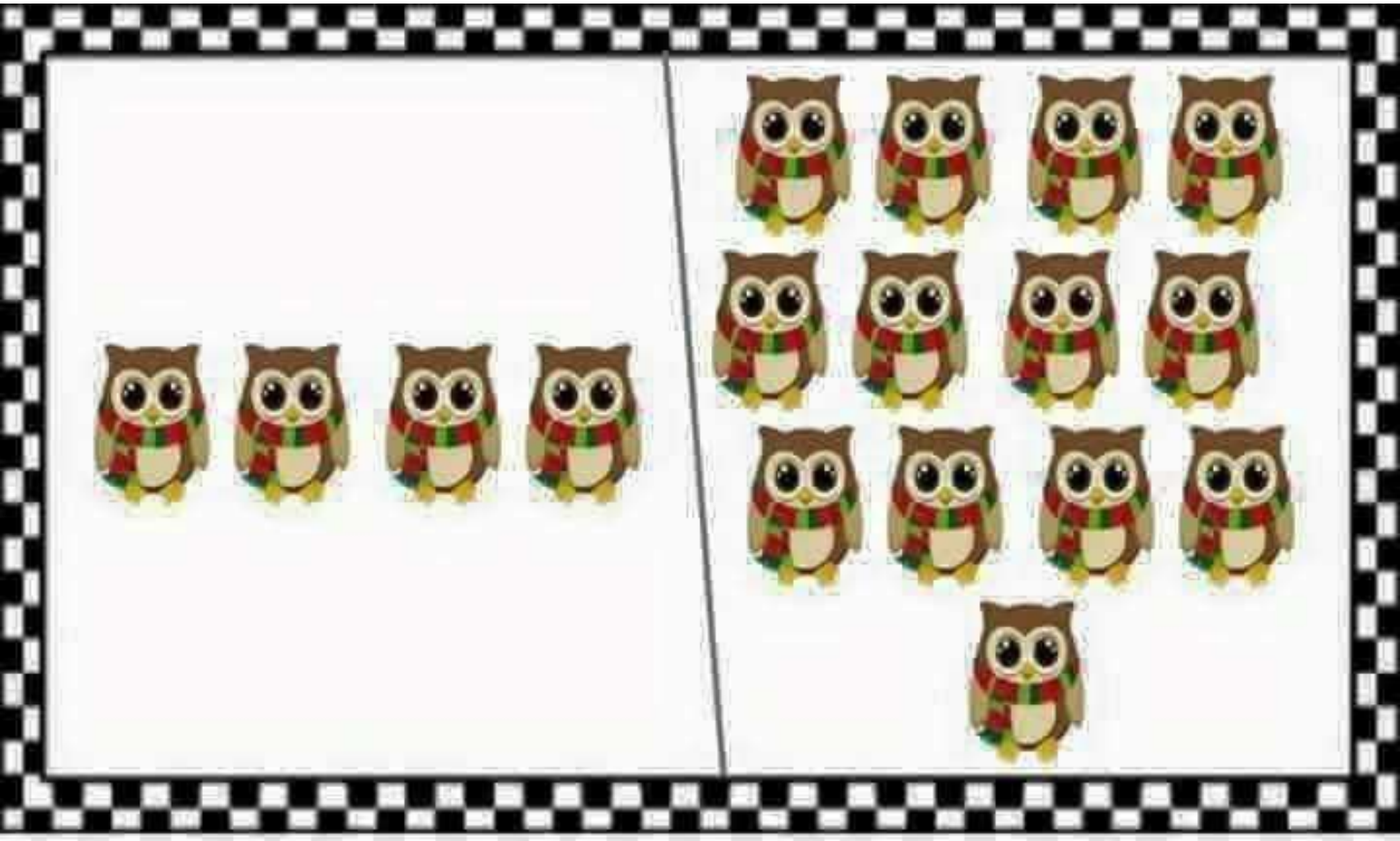

____ + ____ = ____

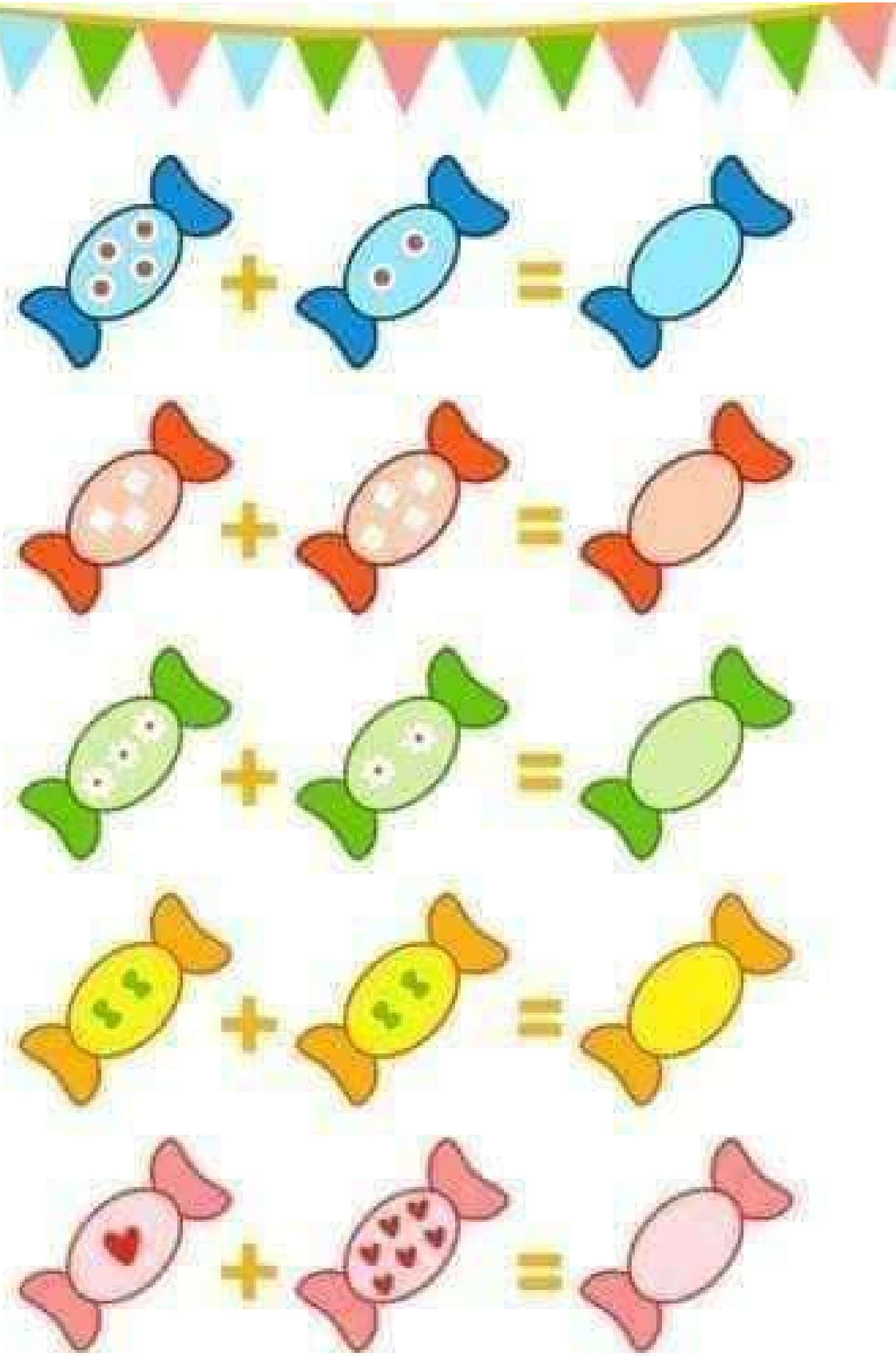

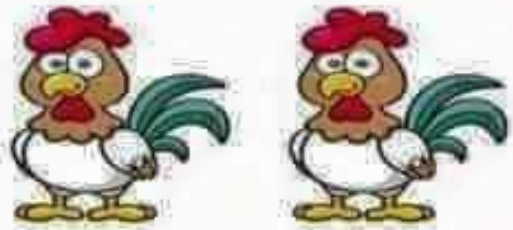

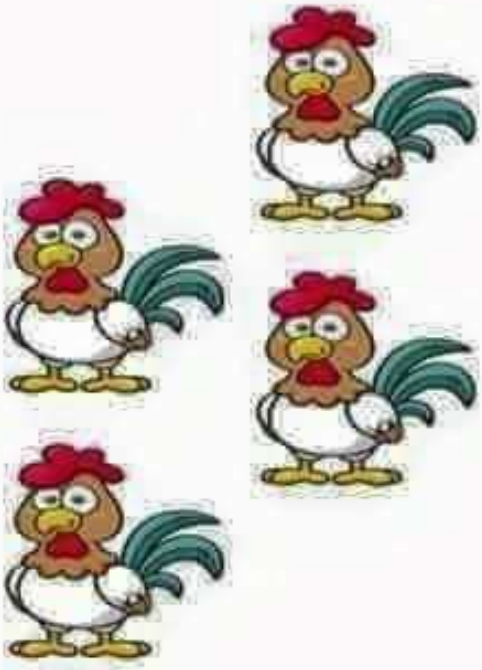

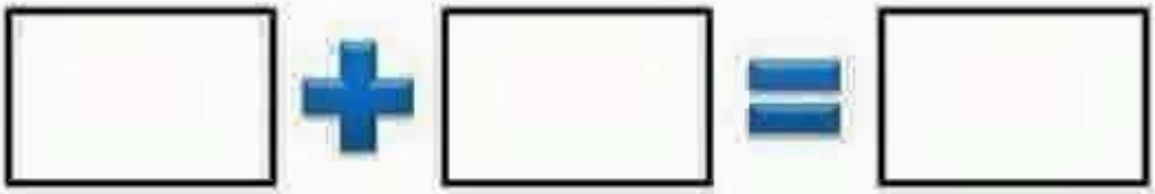

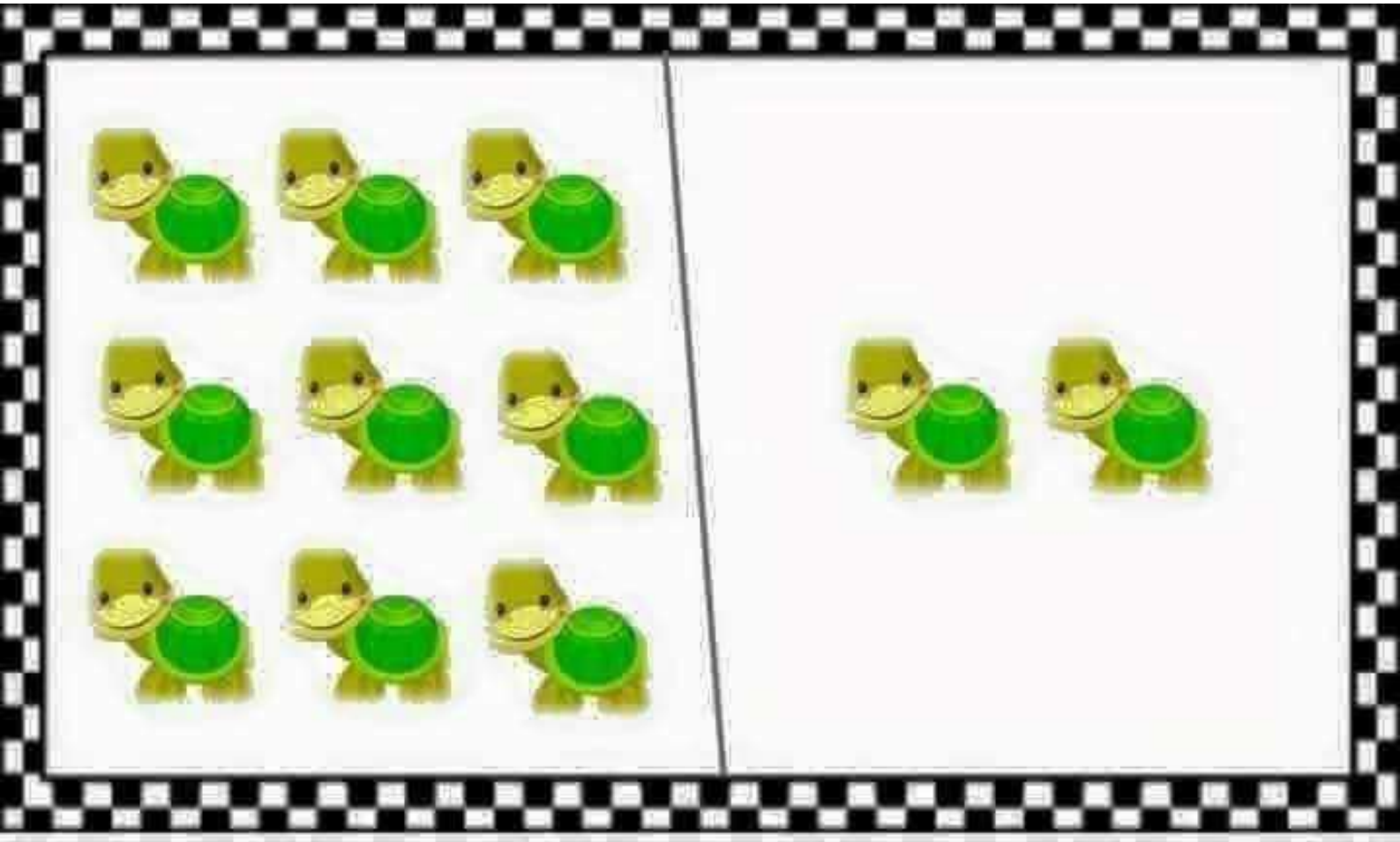

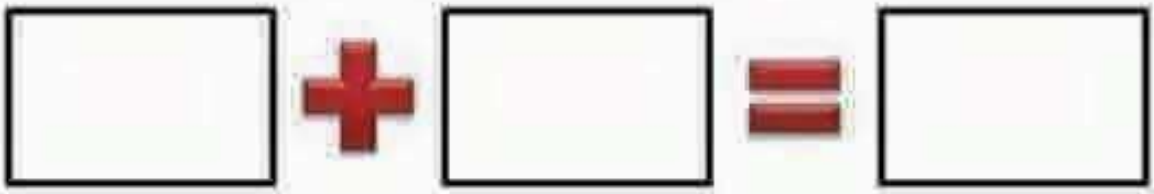

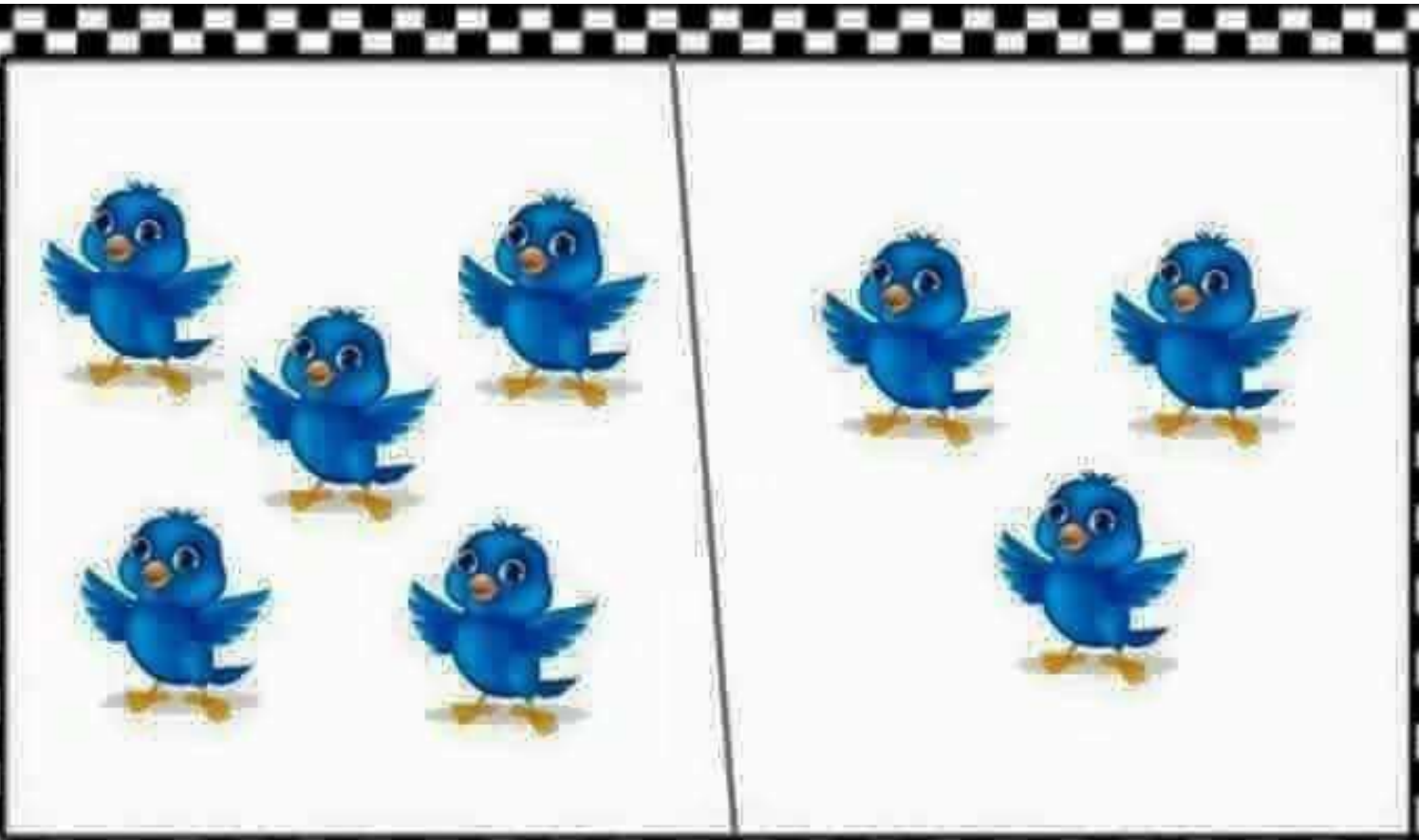

☐ + ☐ = ☐

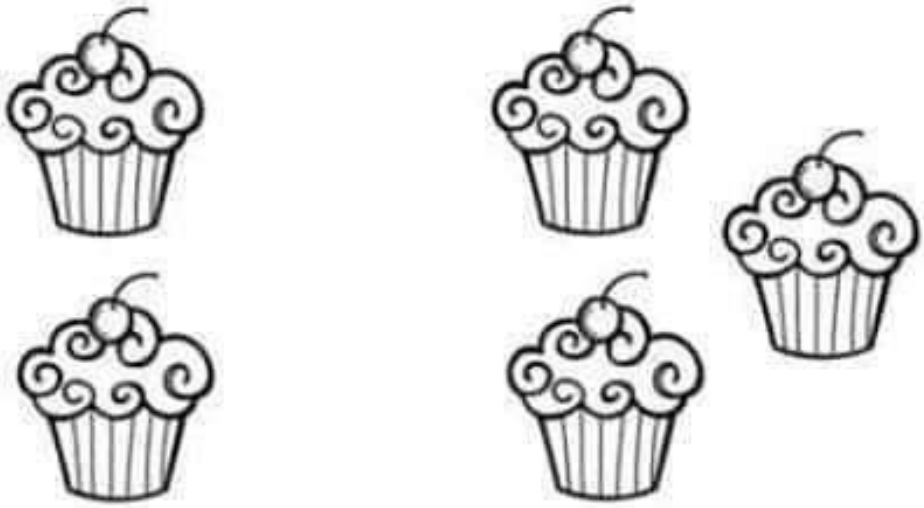

□ + □ = □

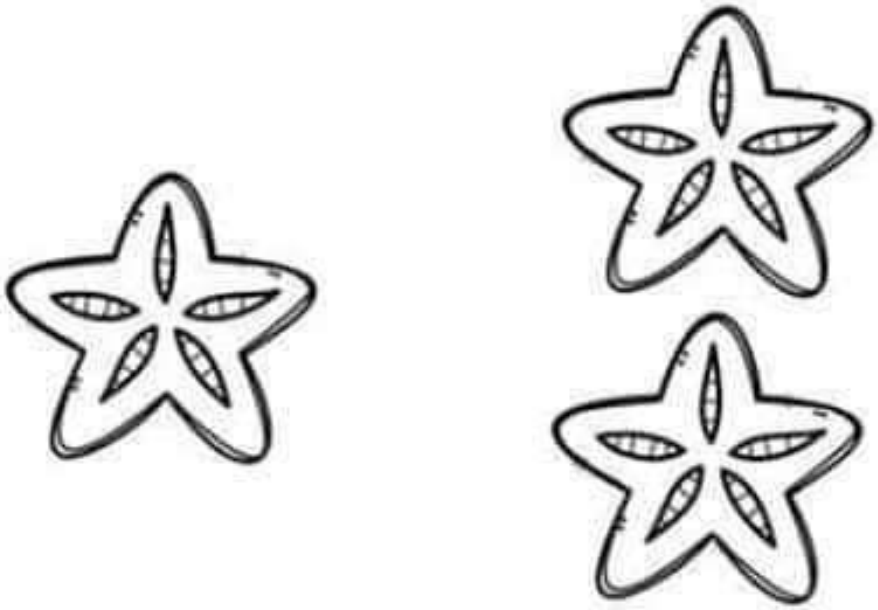

□ + □ = □

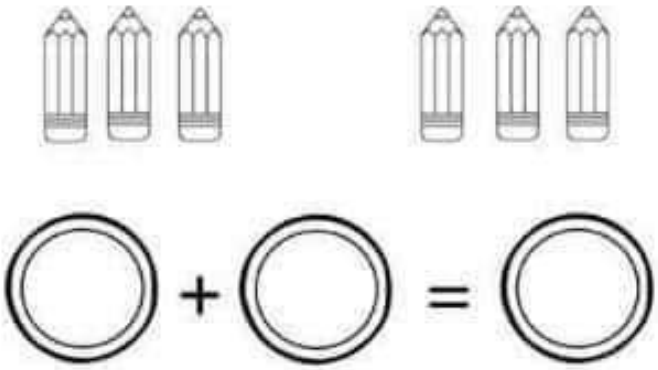

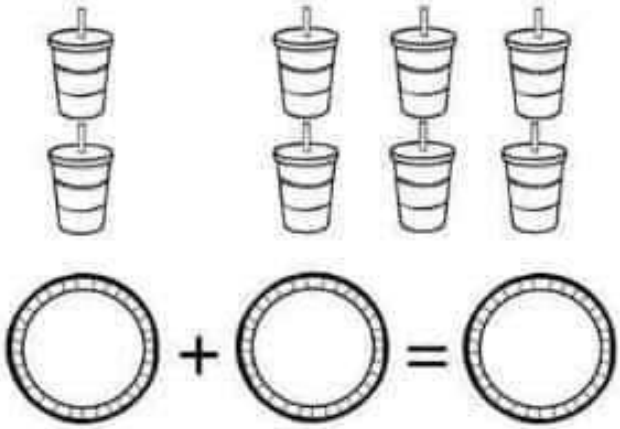

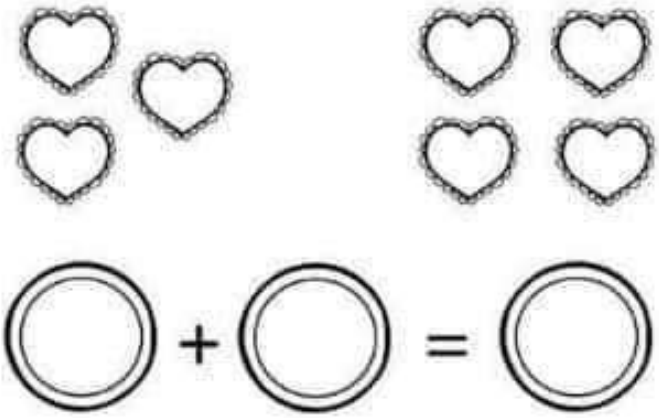

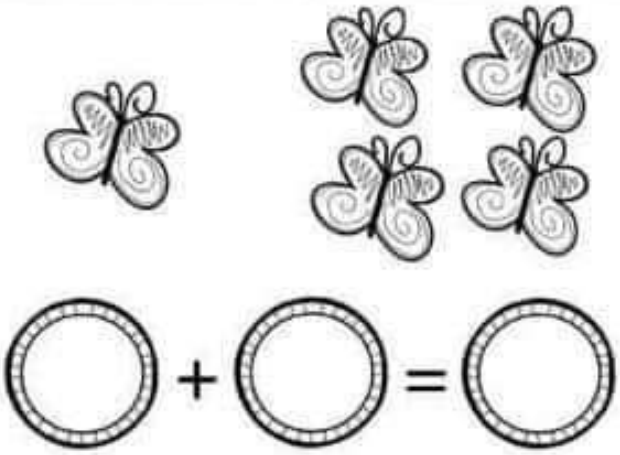

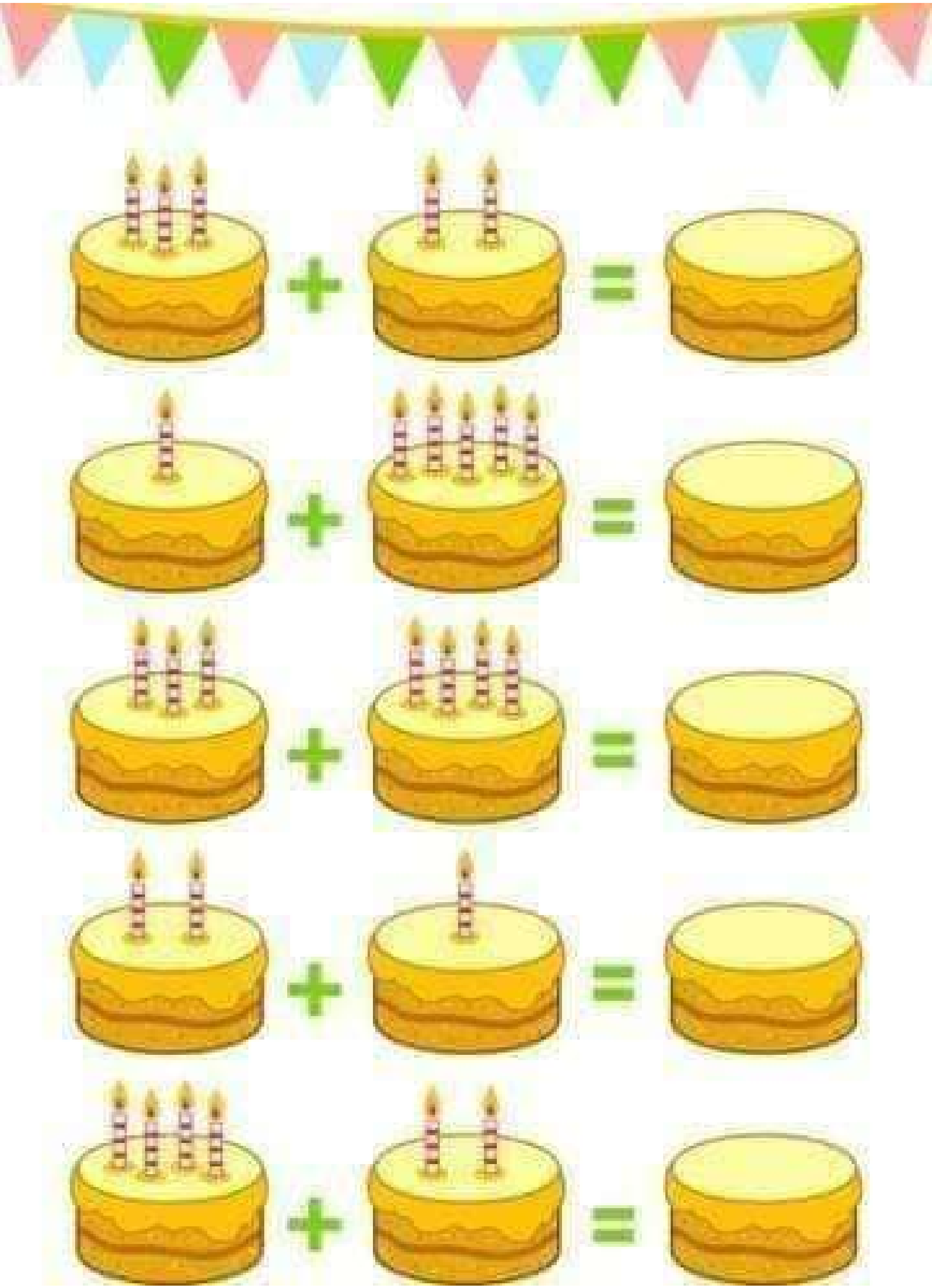

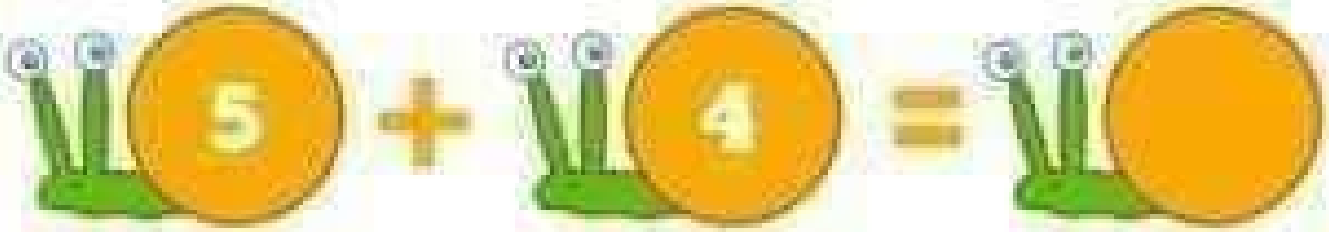
5
4

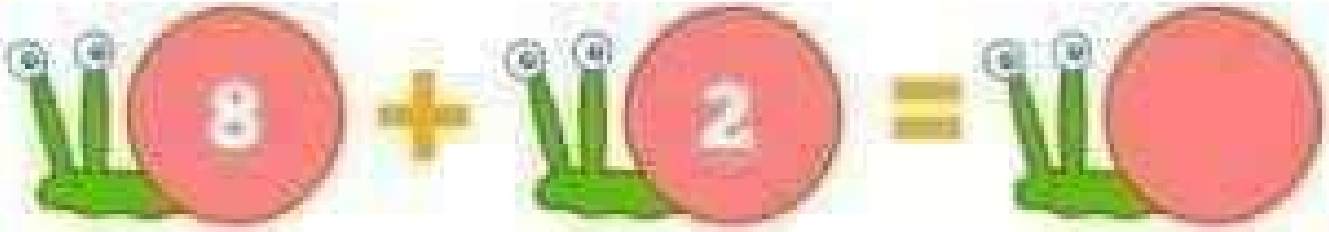
8
2

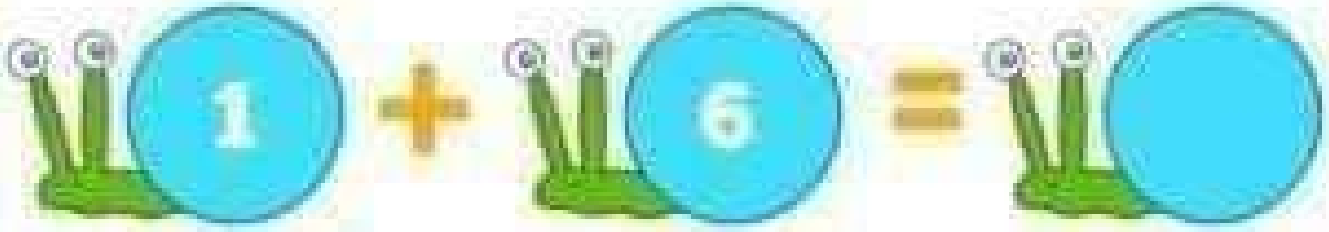
1
6

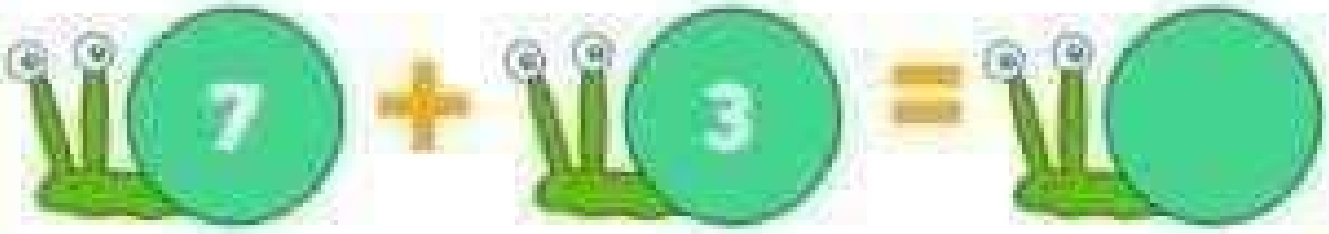
7
3

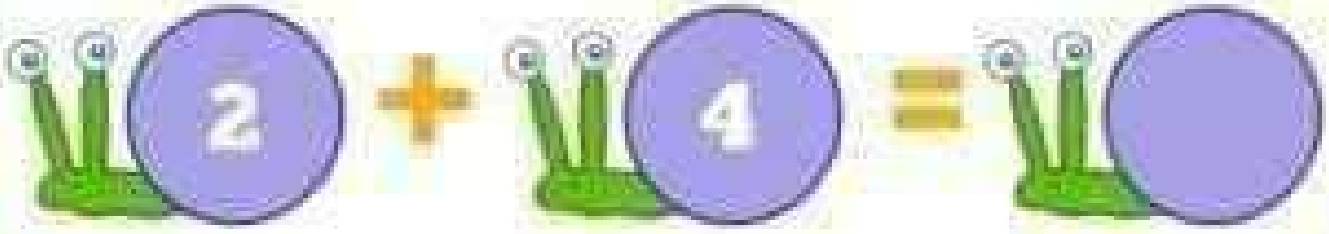
2
4

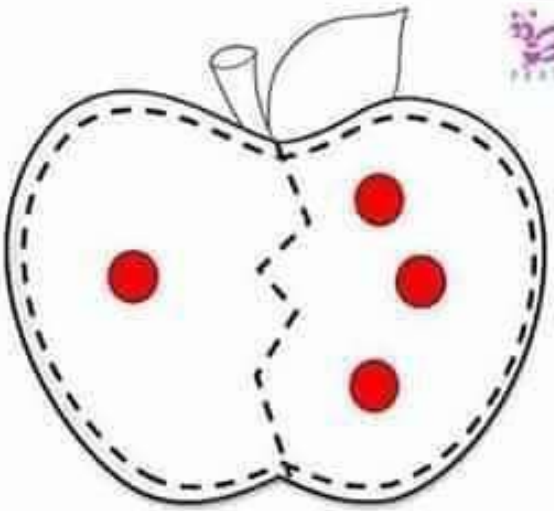

1 + 3 = ☐

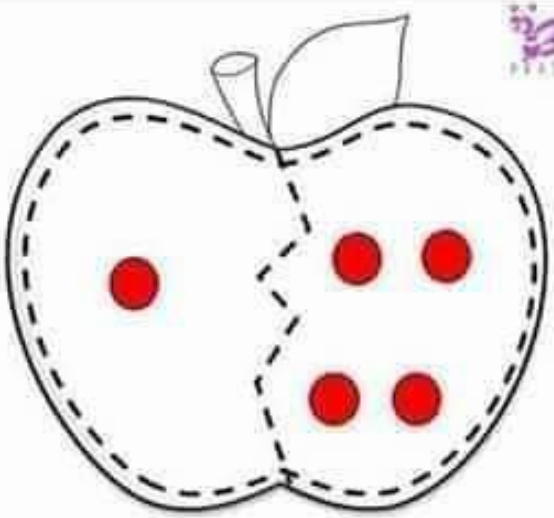

1 + 4 = ☐